جمهورية مصر العربية
وزارة التربية والتعليم
قطاع الكتب

# حقي ألعب وأتعلم وأبتكر

## تطبيقات تربوية

## المستوى الثاني

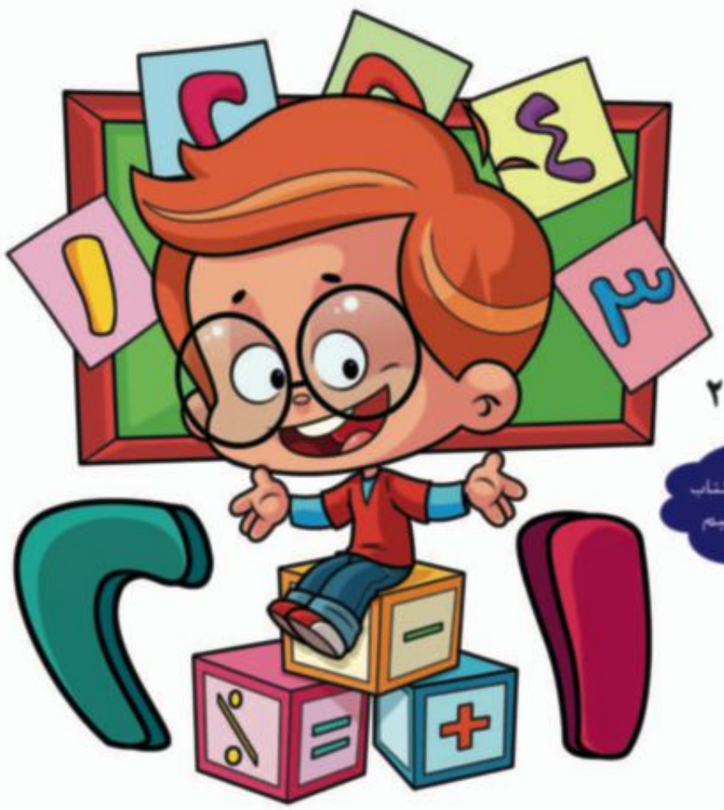

٢٠١٥ - ٢٠١٦

غير مصرح بتداول هذا الكتاب
خارج وزارة التربية والتعليم

الأشراف برنتنج هاوس

# حقي ألعب
# وأتعلم وأبتكر

## تطبيقات تربوية

### المستوى الثاني

غير مصرح بتداول
هذا الكتاب خارج وزارة التربية والتعليم

٢٠١٥-٢٠١٦

# إعداد

## فريق العمل بالإدارة العامة لرياض الأطفال

أ. عزيزة يوسف منسي

أ. نعمة أحمد محمد

أ. نبيلة طلعت أمين

أ. نانسي قديس عيسى

## فريق العمل بمركز تطوير المناهج

د. أماني العوضي

د. عبد المنعم إبراهيم

د. روجينا محمد علي

د. محمد محيي الدين

د. داليا محمد همام

أ. إيمان سيد رمضان

## فريق التصميم والإخراج

**إشراف فني**

م. مصطفى الصياد

د. محمد محمود عطا

أ. منى أحمد

**رسوم**

أ. محمد نبيل عبد العزيز

## تحت إشراف

| | |
|---|---|
| د. راندة أحمد شاهين | رئيس الادارة المركزية لرياض الاطفال والتعليم الاساسي. |
| د. ثناء احمد جمعة | مدير مركز تطوير المناهج والمواد التعليمية. |
| أ. محمد حلمي | مدير عام الادارة العامة لرياض الاطفال. |

## المقدمة :

تُعَدُّ مرحلة رياض الأطفال من أهم المراحل التعليمية وأخصبها، وتمثل مكانة تربوية مهمة في السُّلَّم التعليمي؛ فهي الأساس القوي الذي تُبْنَى عليه جميع المراحل التعليمية، وهي الجسر الذي يعبر عليه الطفل من عالمه المحدود في بيته إلى جو المدرسة الابتدائية بما فيها من موضوعات دراسية وبرامج وعلاقات اجتماعية.

ومرحلة رياض الأطفال مرحلة تربوية وتعليمية/تعلُّمية مستقلة لها كيانها، ولا تقل أهمية عن بقية المراحل التعليمية الأخرى، ولها أهداف تربوية شاملة، وتلبِّي حاجات الأطفال المختلفة وتنمِّيهم تنمية شاملة ومتكاملة عقلية واجتماعية ولغوية وجسمية وخلقية بطرق تربوية مشوِّقة.

لذا فقد أولتْ وزارة التربية والتعليم مرحلة رياض الأطفال عناية كبيرة من حيث التطوير المستمر؛ لمواكبة التطورات العالمية وثورة المعلومات، وما طرأ على المجتمع المصري من أحداث وتغيرات، ومن ثم وضعت معايير ومؤشرات لضمان تحقيق الجودة الشاملة في مرحلة رياض الأطفال.

فإنه يسعدنا أن نقدم لأبنائنا وبناتنا أطفال مرحلة رياض الأطفال التطبيقات التربوية - الجزء الثاني، والتي تهدف إلى إكساب الطفل المفاهيم الرياضية والعلمية، وغرس القيم والمفاهيم الإيجابية وتوظيفها في مهارات حياتية.

وقد اشتمل الكتاب على مجالين:

أولهما: الرياضيات، وقد ركز على فهم الخواص الأساسية للمفاهيم العددية وتوظيفها، واستخدام الطرق الأساسية عند إجراء العمليات الحسابية، وفهم الخواص الأساسية لمفاهيم القياس، وكذلك المفاهيم الهندسية وتوظيفها، كما اهتم بالخواص الأساسية لمفاهيم العلاقات الجبرية ومعالجة البيانات وتوظيفها.

ثانيهما: العلوم، وقد ركز على تنمية معرفة الطفل بالفيزياء الكونية، وتطبيق قوانين القوة في مواقف عملية، واهتم بتنمية معرفة الطفل بالكائنات الحية وتعامله معها، وبالبيئة وعلوم الأرض، كما اهتم بتنمية معرفة الطفل بتطبيقات التصميم التكنولوجي.

ويعكس المحتوى طبيعة المرحلة العمرية المستهدفة ومتطلبات النمو والميول لهذه السن، فهو يعتمد على مدخل النشاط كمدخل مهم من مداخل تعليم الطفل وتنمية مهاراته.

ونودُّ التنبيه إلى أن هذه التطبيقات التربوية لا تُعَدُّ منهجًا، ولكنها نماذج لتطبيقات استرشادية تترجم مؤشرات محتوى المنهج؛ لتساعد المعلمة في تنمية مهارات الأطفال وتقييم أدائهم، وعلى المعلمة الابتكار أو العمل على غرارها.

والله ولي التوفيق

المؤلفون

# المفاهيم الرياضية

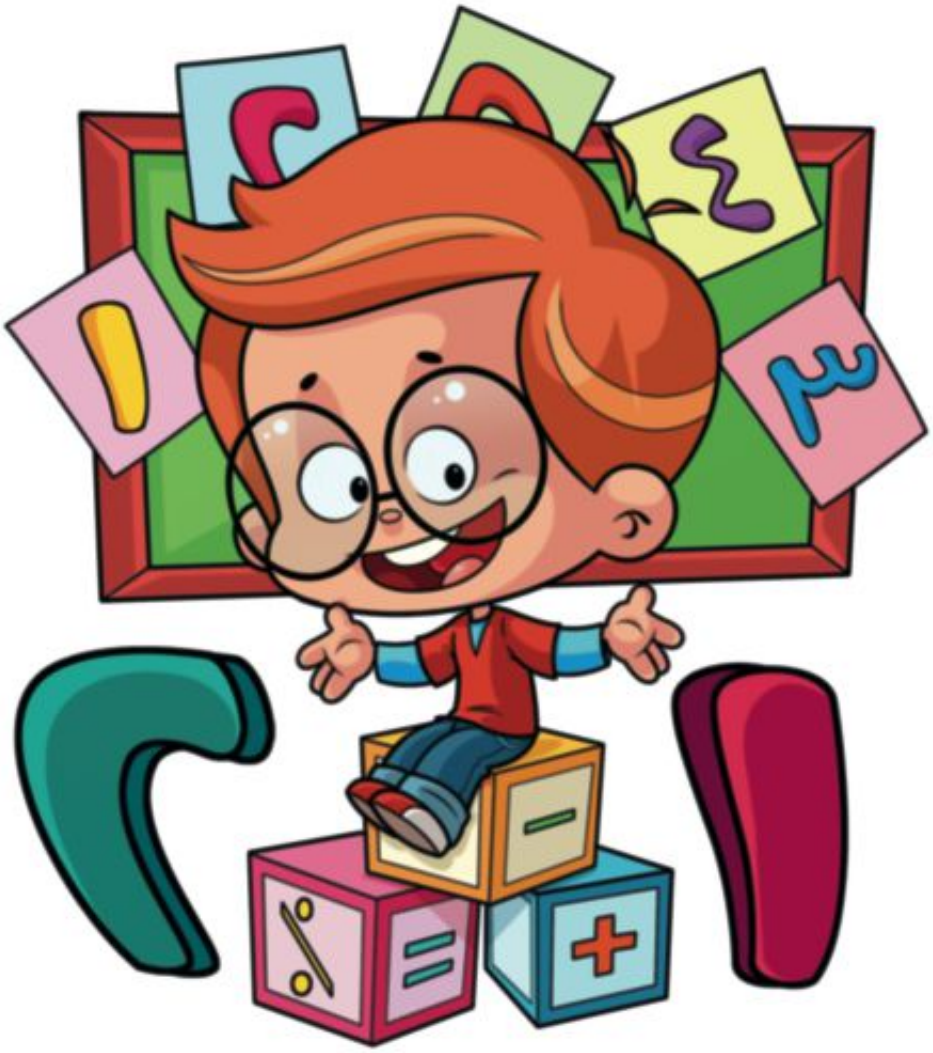

التاريخ: ...../...../.....

## عدّ ولوِّن الرقم ١٠

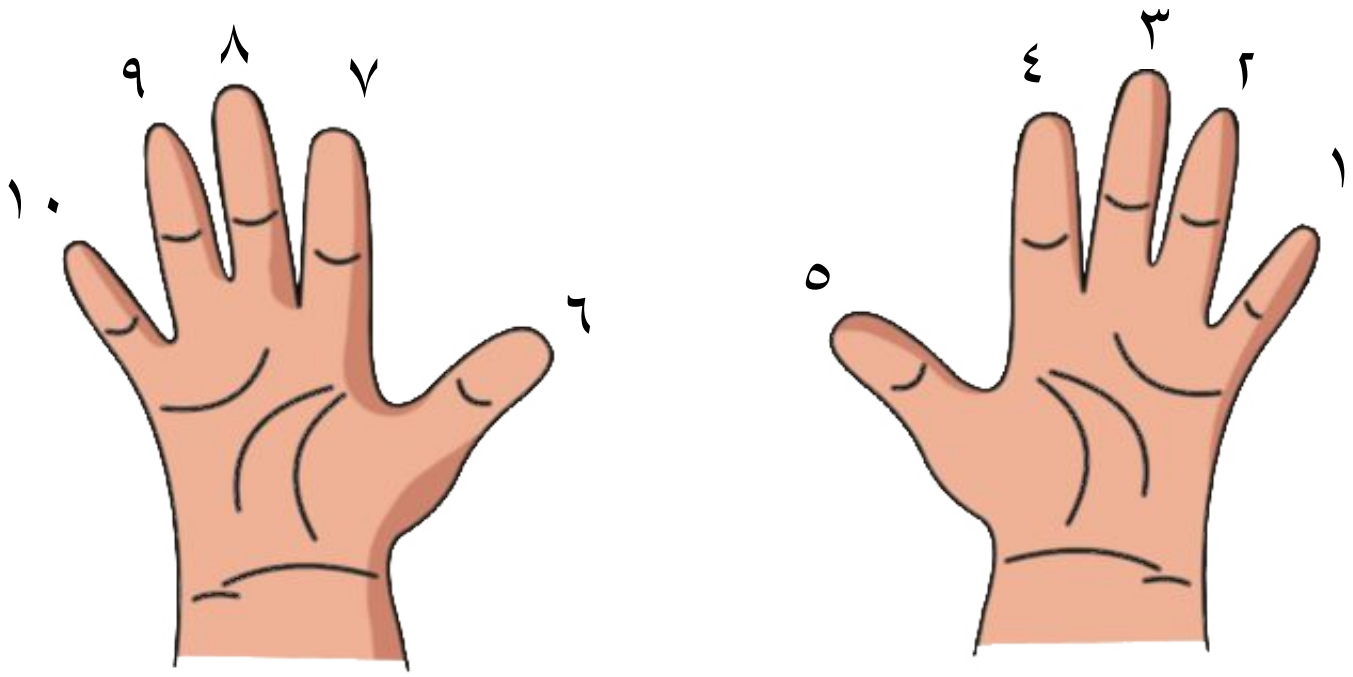


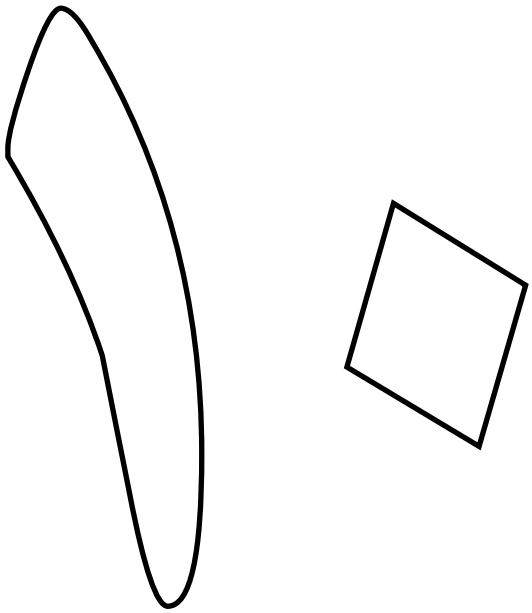



م.م.م/ يعدّ وحدات حتى العدد (١٠) ويتابع حتى العدد (٢٠).

التاريخ: ...../...../.....

## ارسم بما يناسب العدد المطلوب

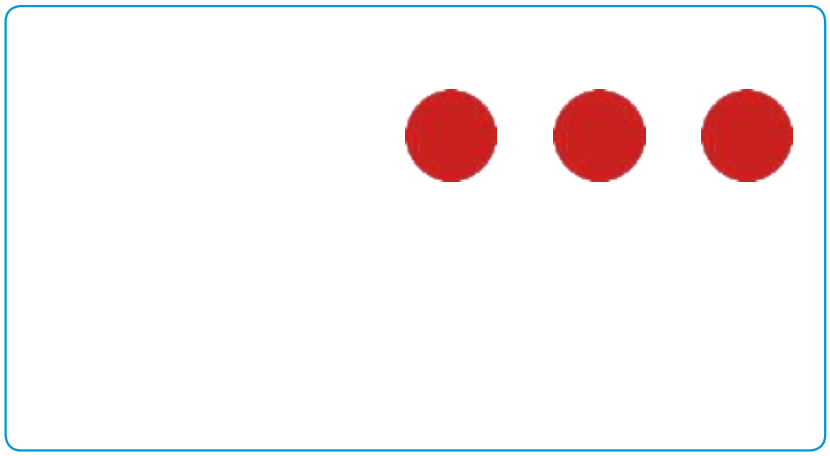

١١

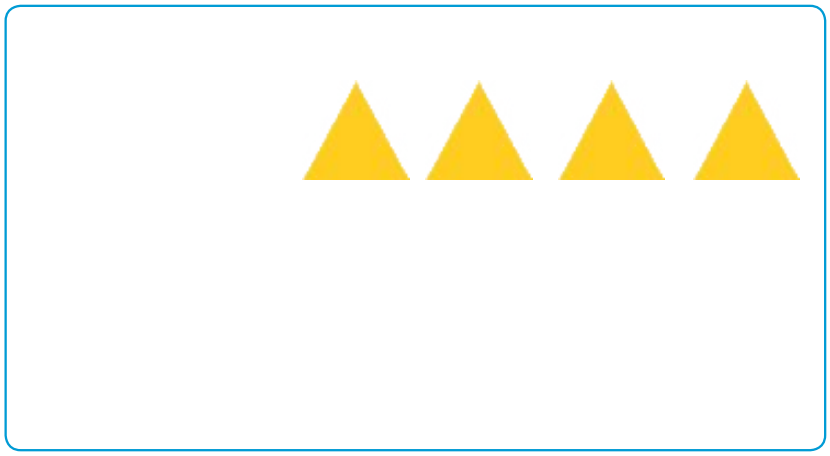

١٢

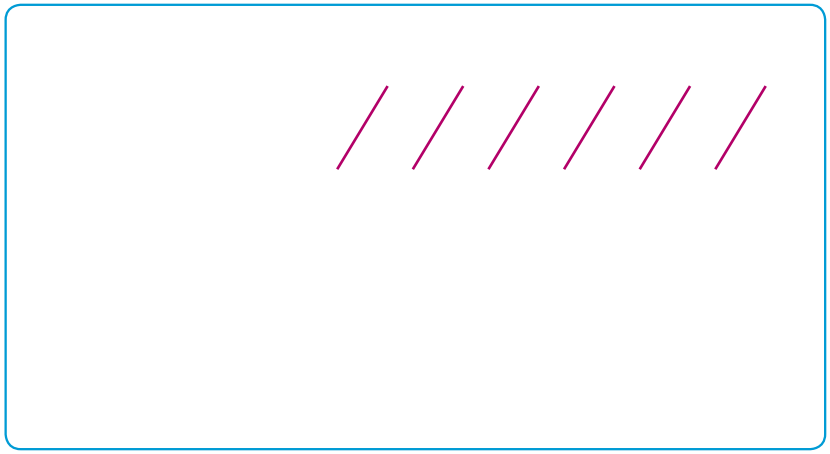

١٣



م.م.م/ يعدّ وحدات حتى العدد (١٠) ويتابع حتى العدد (٢٠).

التاريخ: ...../...../.....

## عدّ وصِلْ

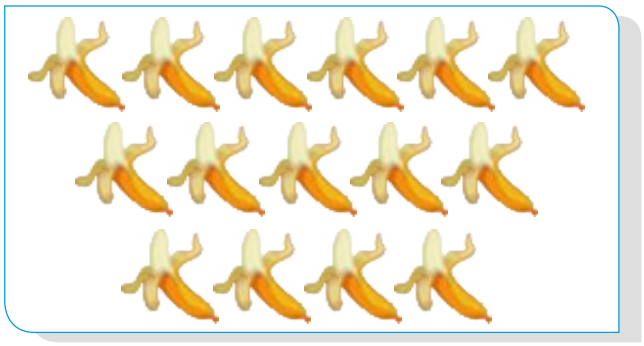

١٦

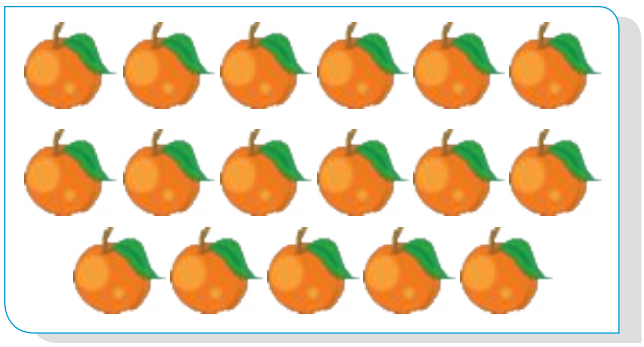

١٤

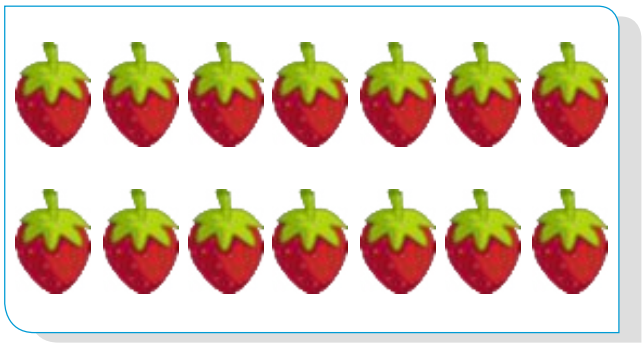

١٧

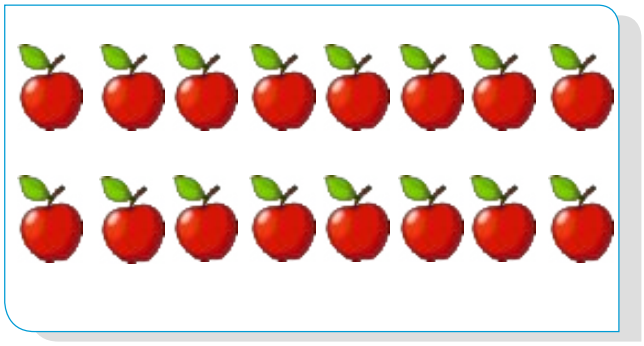

١٥



م.م.م/ يعدّ وحدات حتى العدد (١٠) ويتابع حتى العدد (٢٠).

التاريخ: ...../...../.....

## لوِّن مربعات من كل عمود حسب الرقم الذي تحته

| ١٦ | ١٩ | ١٧ | ٢٠ | ١٤ | ١٨ |
|---|---|---|---|---|---|



م.م.م/ يعدّ وحدات حتى العدد (١٠) ويتابع حتى العدد (٢٠).

التاريخ: ...../...../.....

## ضع دائرة حول كل من الخامس والسابع

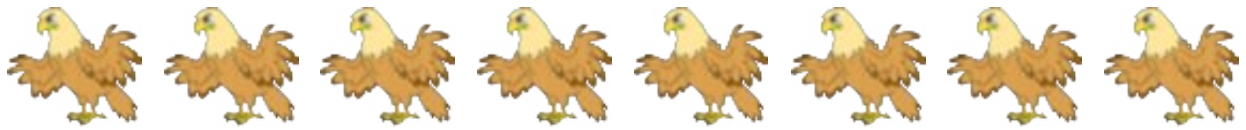

## لوِّن الثاني باللون الأحمر، والسادس باللون الأزرق

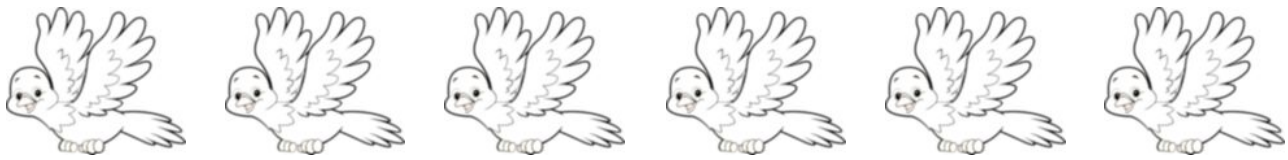



م.م.م/ يتعرف على موضع العناصر في متتابعة عددية، مثل (الأول - الثاني - ...).

التاريخ: ...../...../.....

## لوِّن العربة الأولى باللون الأصفر ، والعربة الأخيرة باللون الأزرق

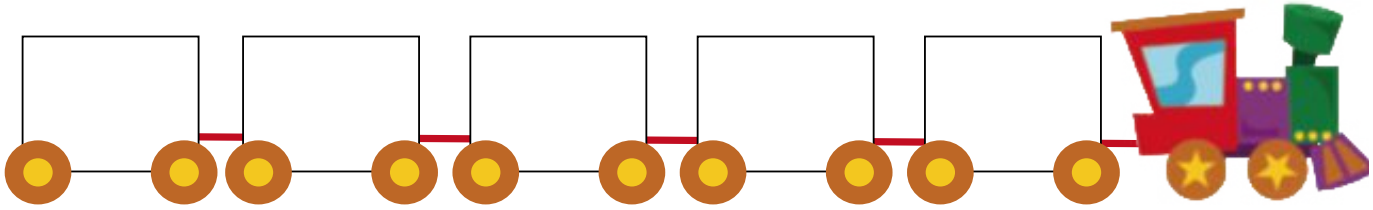

## لوِّن الطفل الثاني باللون الأحمر، والرابع باللون الأصفر

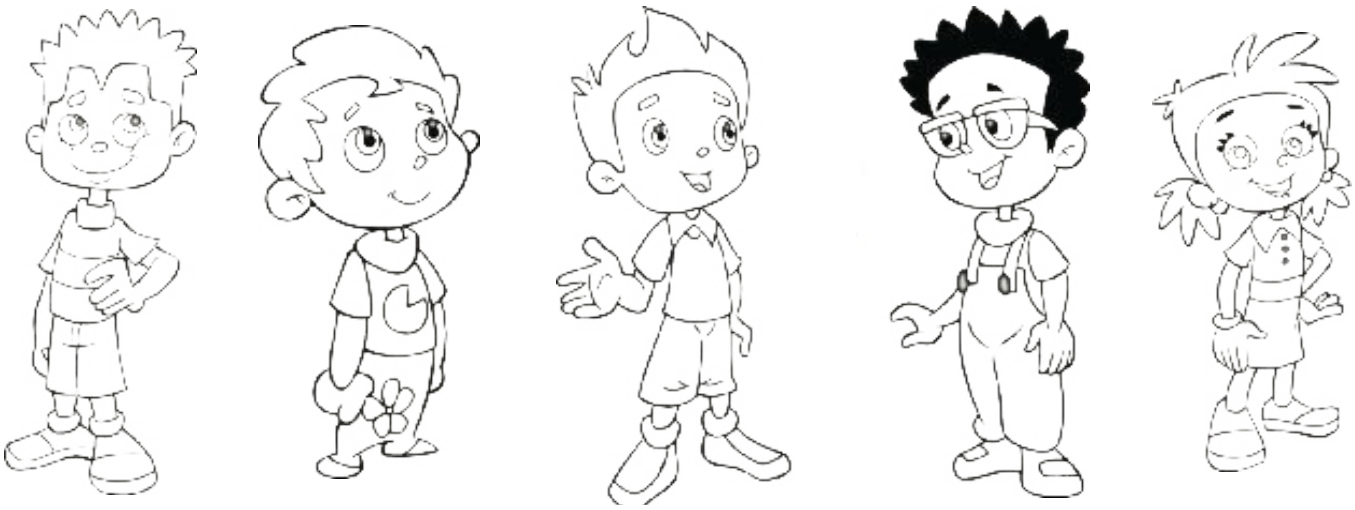



م.م.م/ يتعرف على موضع العناصر في متتابعة عددية، مثل (الأول - الثاني - ...).

التاريخ: ...../...../.....

# لوِّن المجموعة الأكبر عددًا

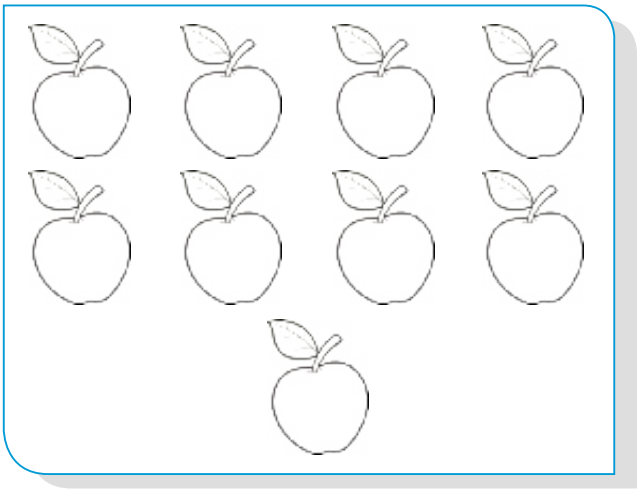

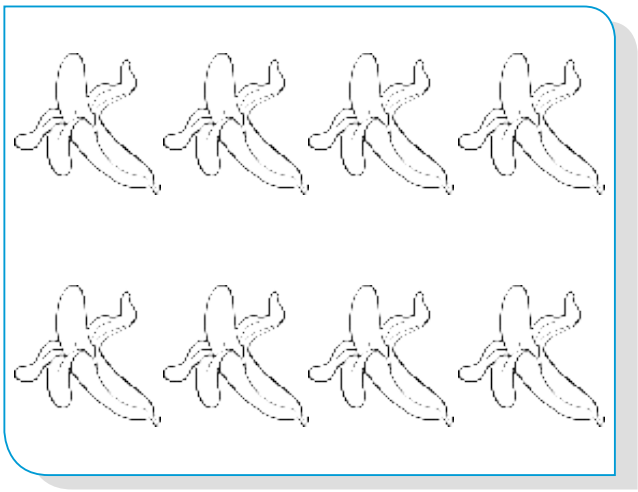

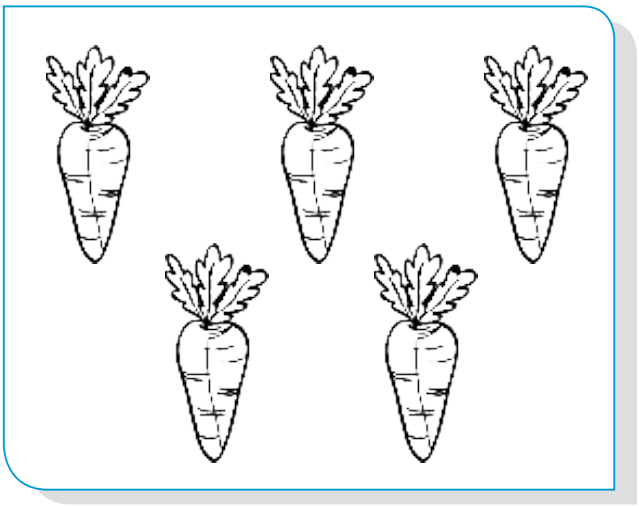



م.م.م/ يقارن المجموعات ويرتبها حتى العدد ١٠ على الأقل مستخدمًا اللغة الرياضية المناسبة، مثل (لايوجد، أكثر، أقل...).

التاريخ: ...../...../.....

# لوِّن المجموعة الأصغر عددًا

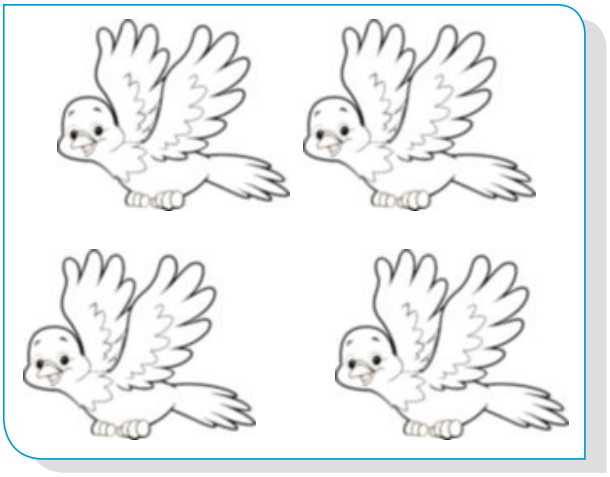

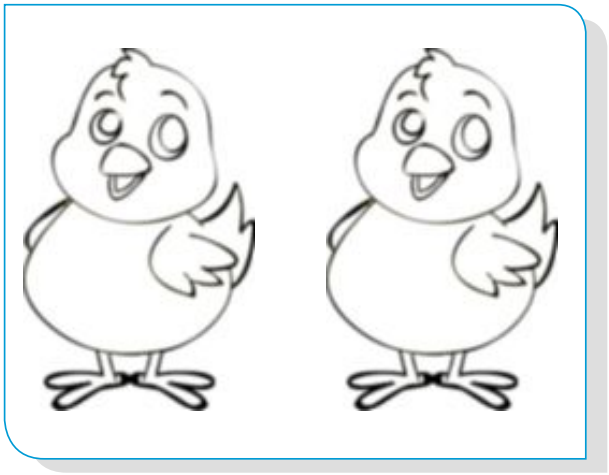

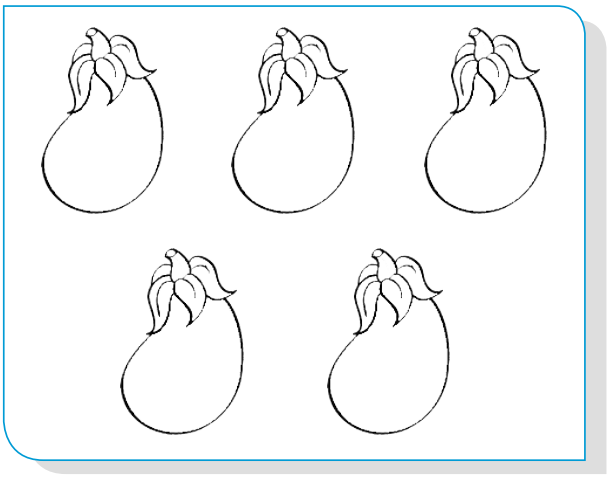



م.م.م/ يقارن المجموعات ويرتبها حتى العدد ١٠ على الأقل مستخدمًا اللغة الرياضية المناسبة، مثل (لايوجد، أكثر، أقل...).

التاريخ: ...../...../.....

# صِل المجموعات المتساوية العدد

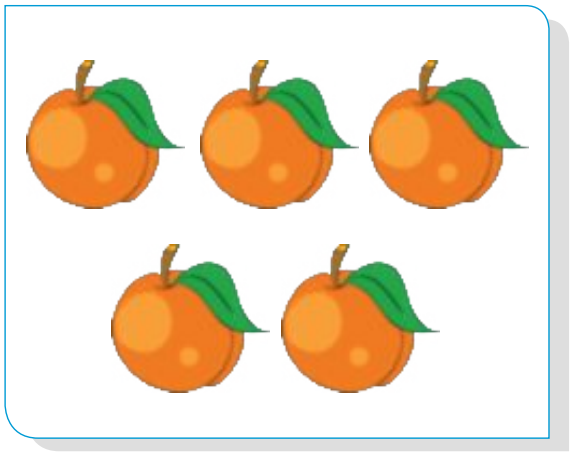

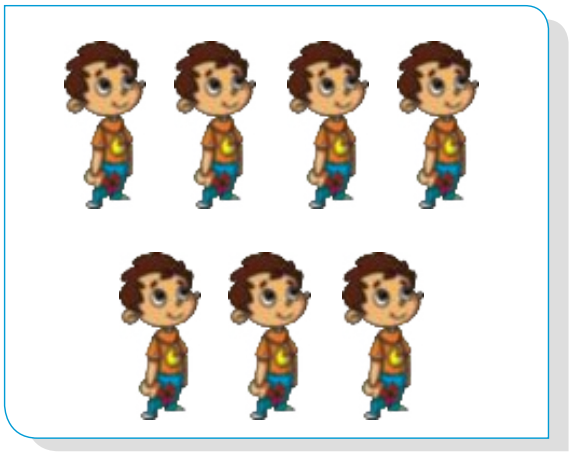

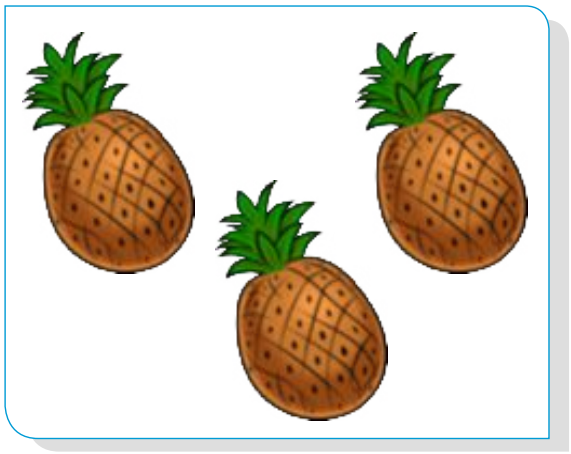

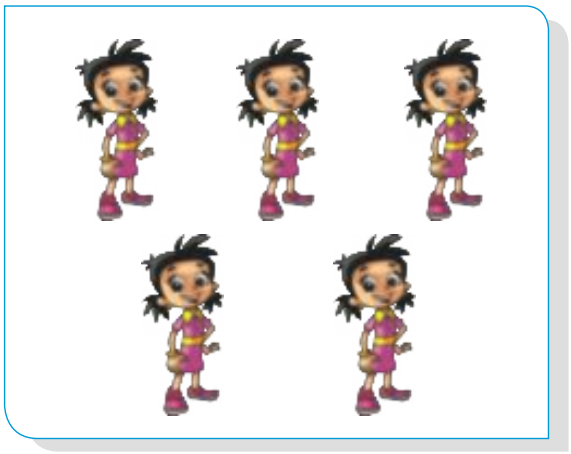

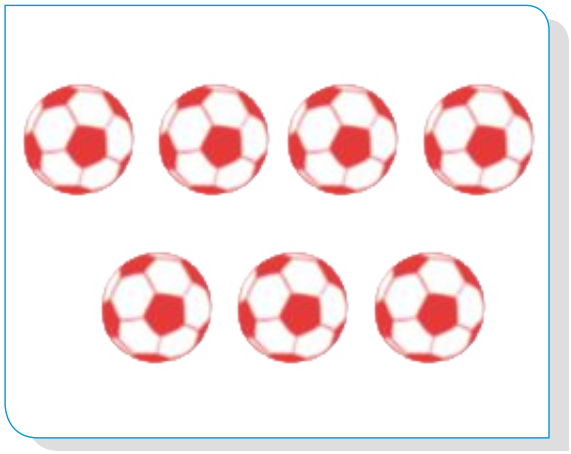

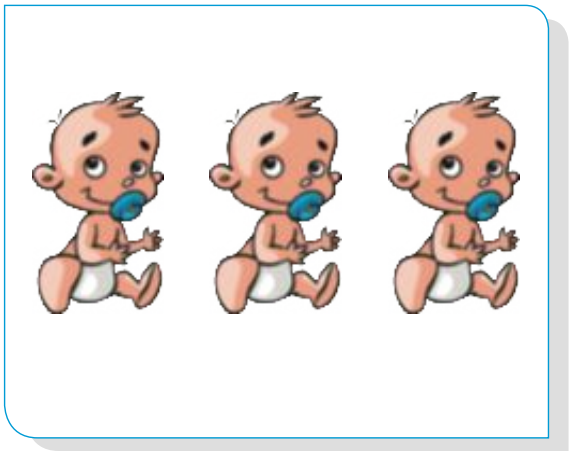



م.م.م/ يقارن المجموعات ويرتبها حتى العدد ١٠ على الأقل مستخدمًا اللغة الرياضية المناسبة، مثل (لايوجد، أكثر، أقل...).

التاريخ: ...../...../.....

## لاحظ ثم لوِّن المربع المناسب

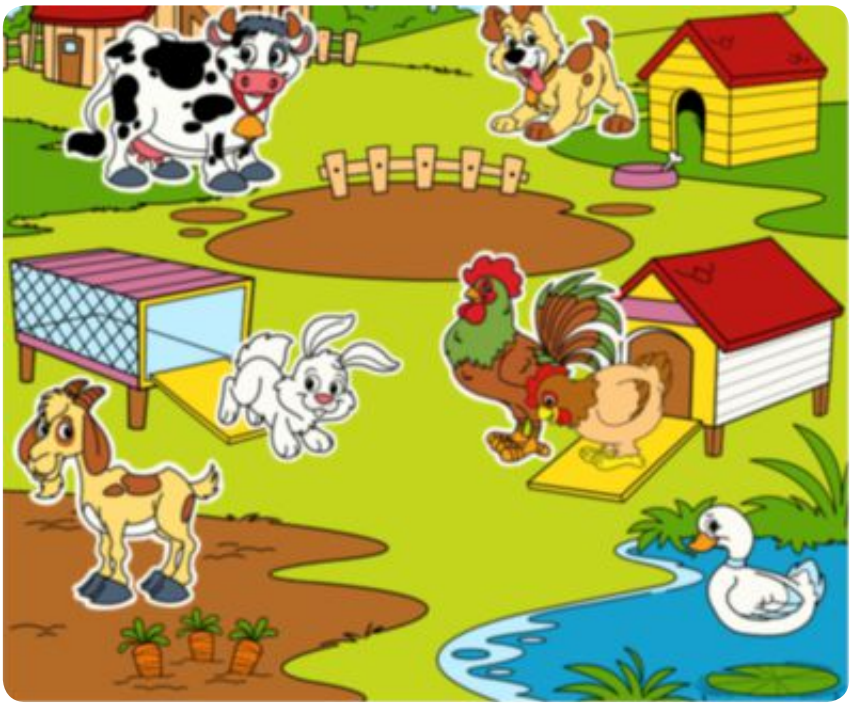

| | يوجد | لايوجد |
|---|---|---|
| 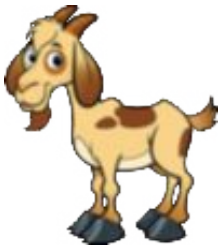 | | |
| 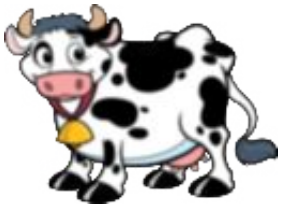 | | |
| 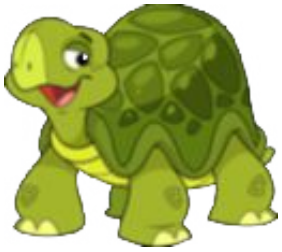 | | |



م.م.م/ يقارن المجموعات ويرتبها حتى العدد ١٠ على الأقل مستخدمًا اللغة الرياضية المناسبة، مثل (لايوجد، أكثر، أقل...).

التاريخ: ...../...../.....

## اكتب الرقم المناسب لتساعد الضفدع للوصول إلى اليابسة

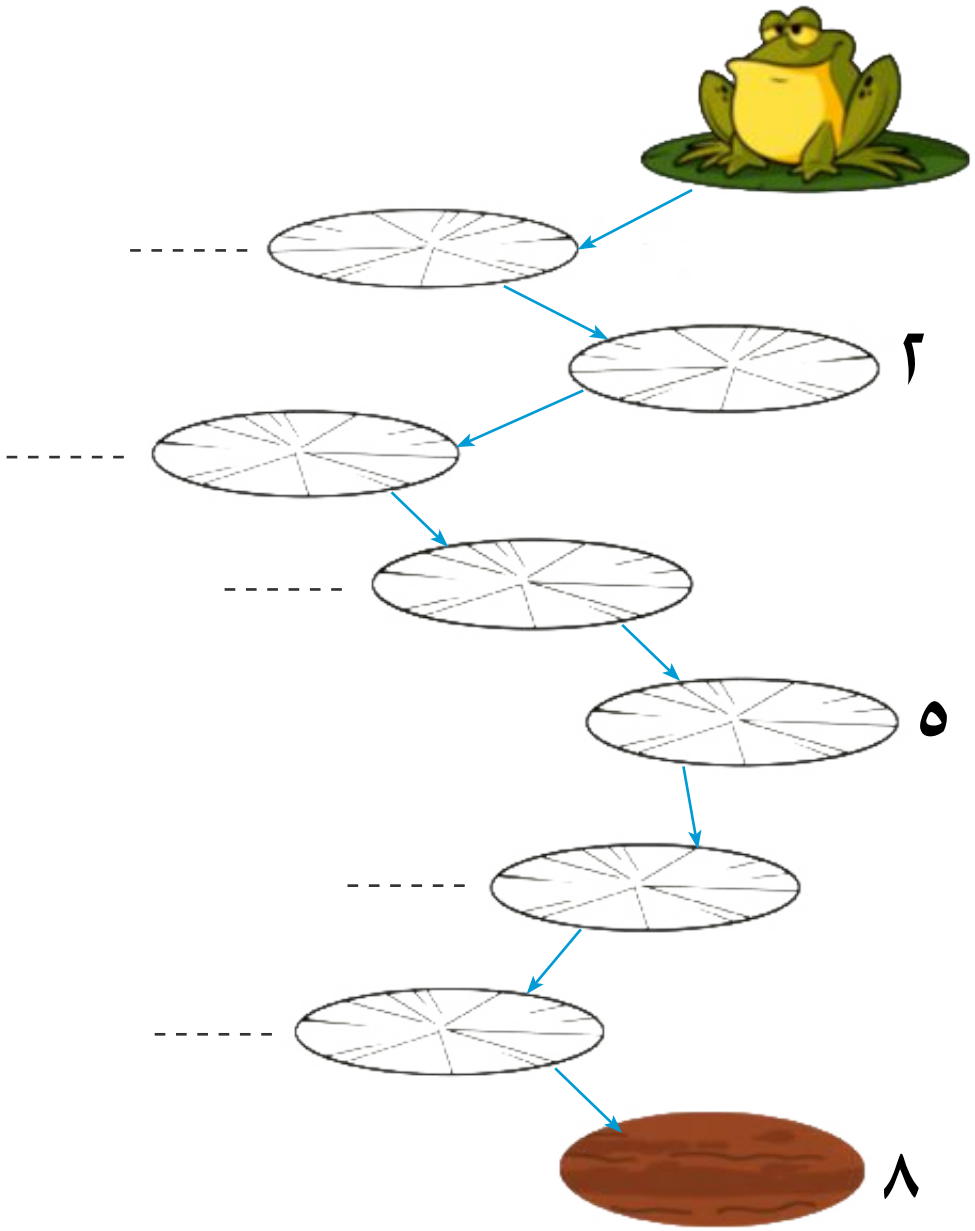




م.م.م/ يوظِّف الأعداد في حل مشكلات بسيطة.

التاريخ: ...../...../.....

# اختر المجموعات المساوية لعدد الاطفال ولونها

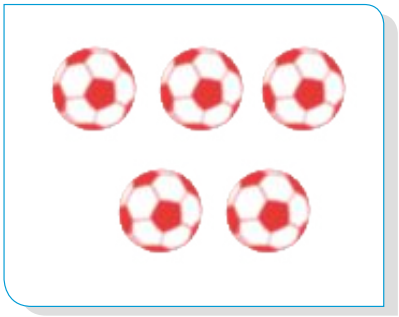

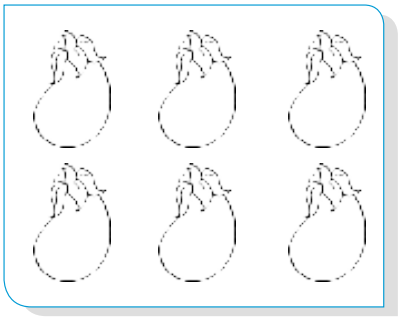

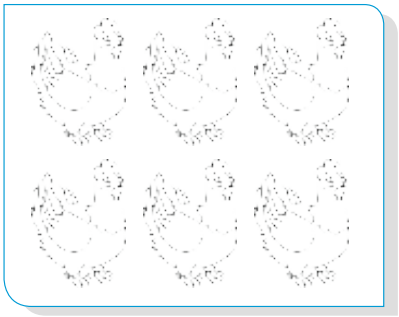

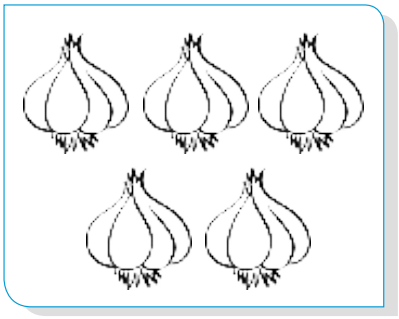

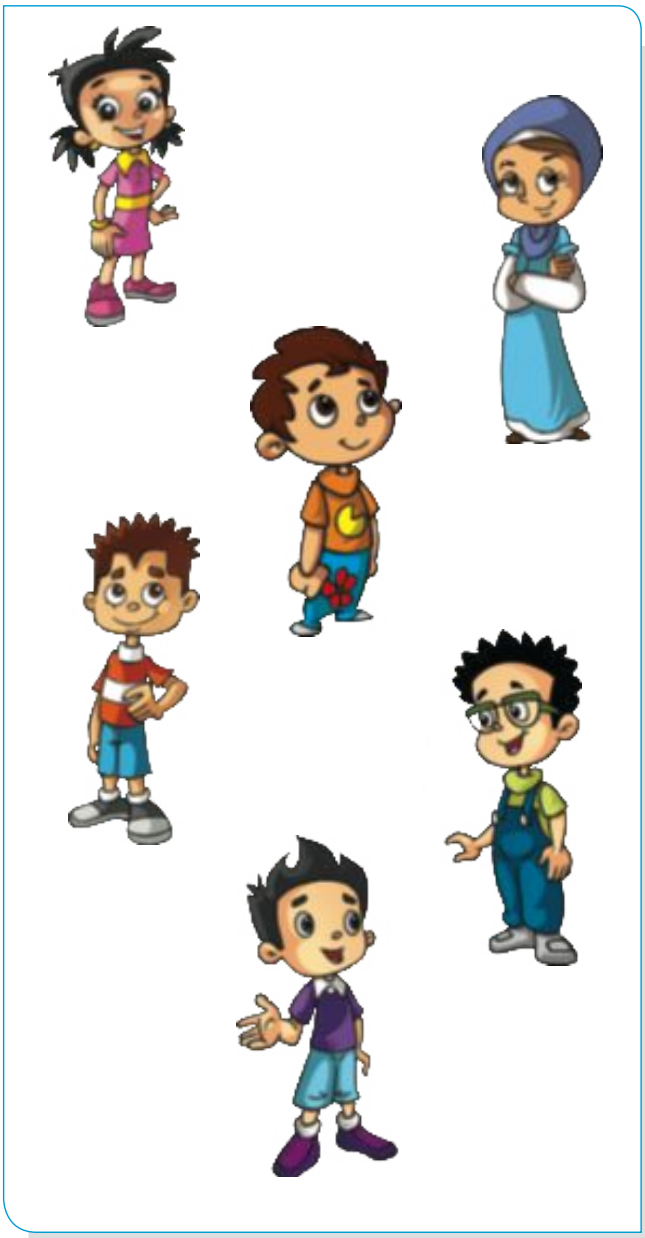



م.م.م/ يقارن المجموعات ويرتبها حتى العدد ١٠ على الأقل مستخدمًا اللغة الرياضية المناسبة، مثل (لايوجد، أكثر، أقل...).

التاريخ: ...../...../.....

## عدّ الوحدات واكتب العدد

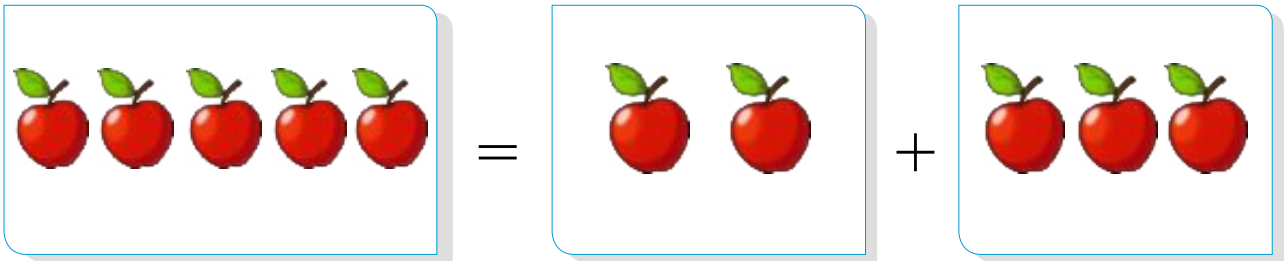

..... + ..... = .....

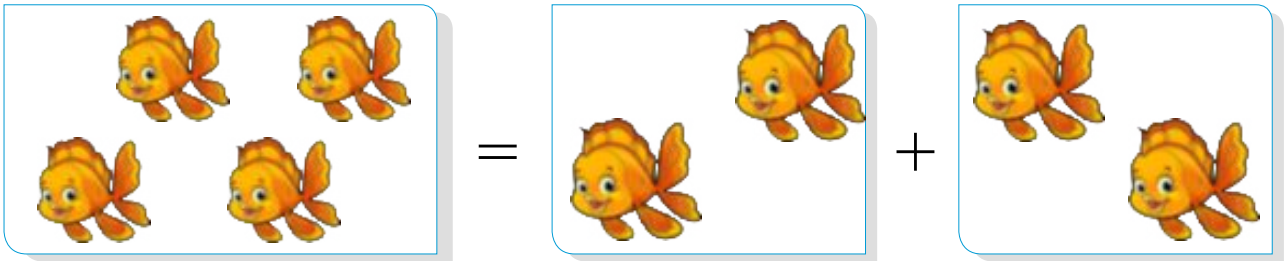

..... + ..... = .....

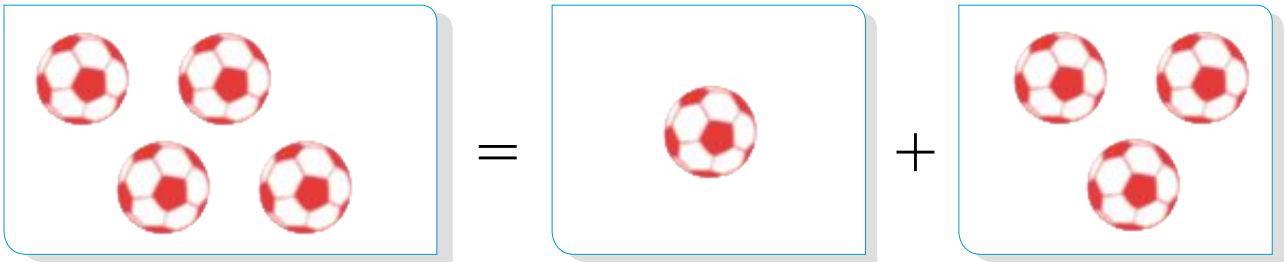

..... + ..... = .....

التاريخ: ...../...../.....

## اجمع وارسم

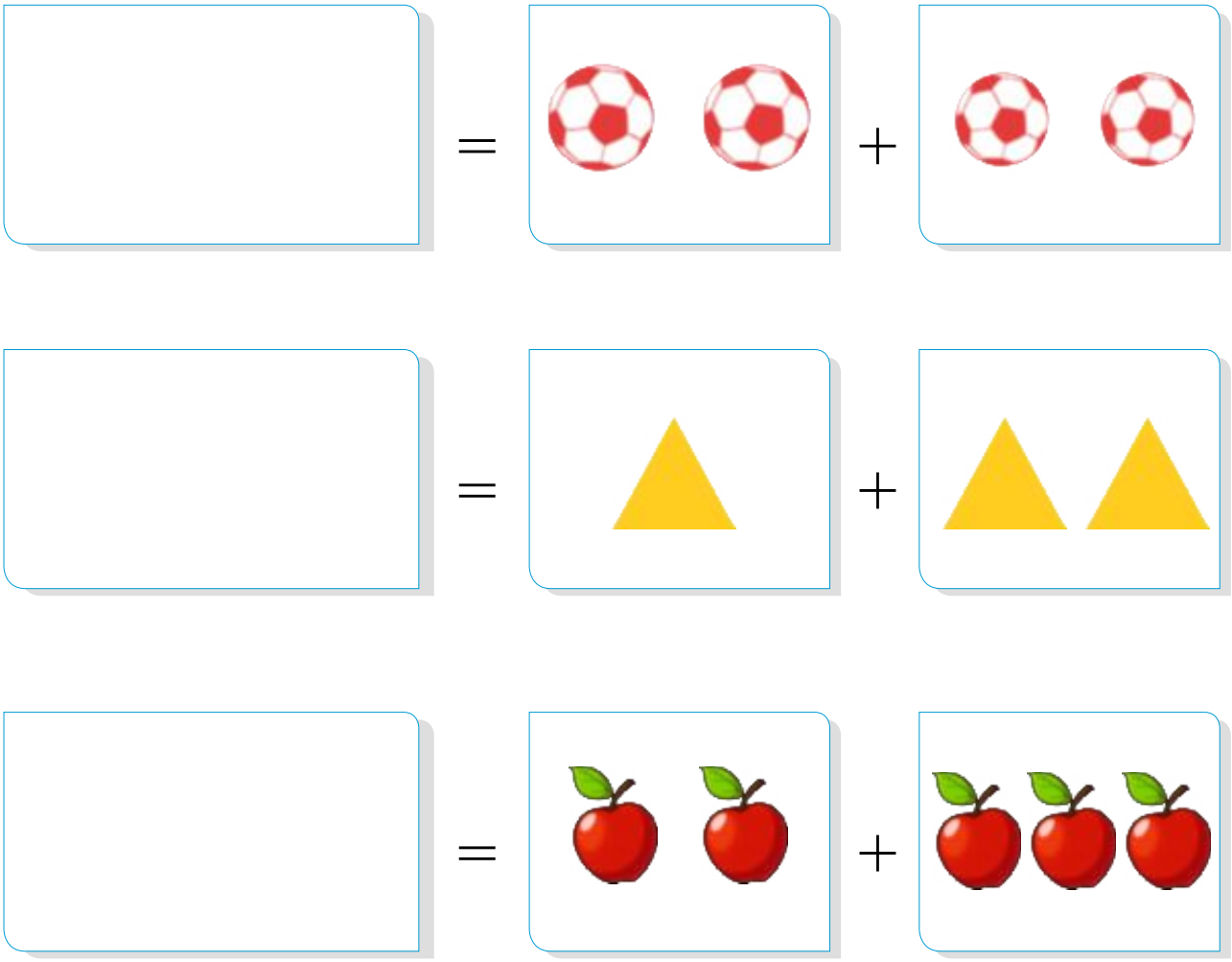



م.م.م/ يستخدم الأشياء والرسومات لنمذجة عمليات الجمع والطرح.

التاريخ: ...../...../.....

## اجمع

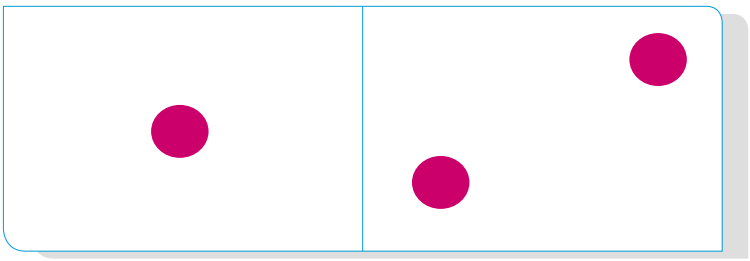

..... + ..... = .....

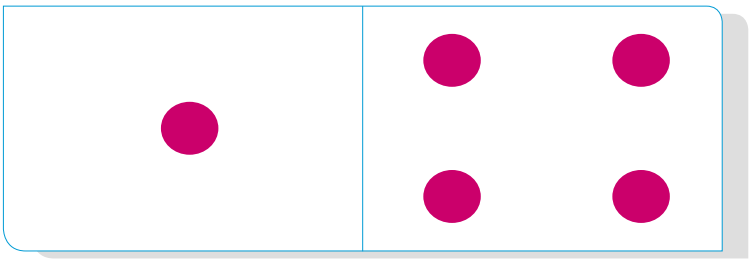

..... + ..... = .....

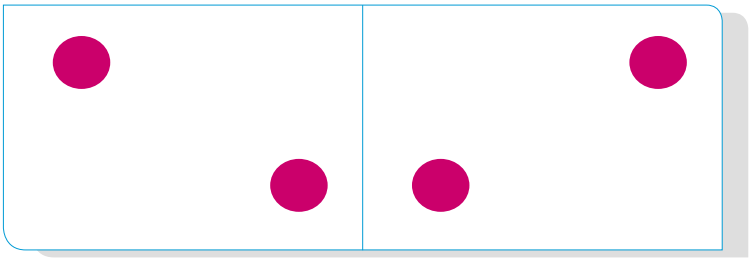

..... + ..... = .....

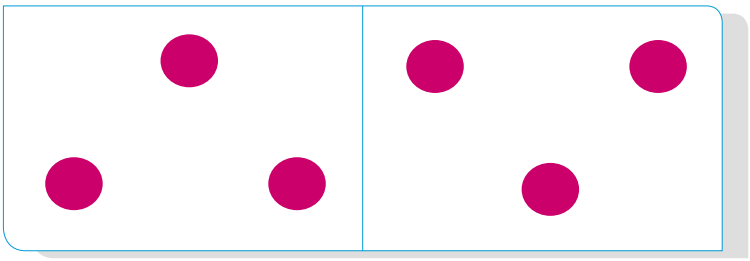

..... + ..... = .....

التاريخ: ...../...../.....

# اجمع

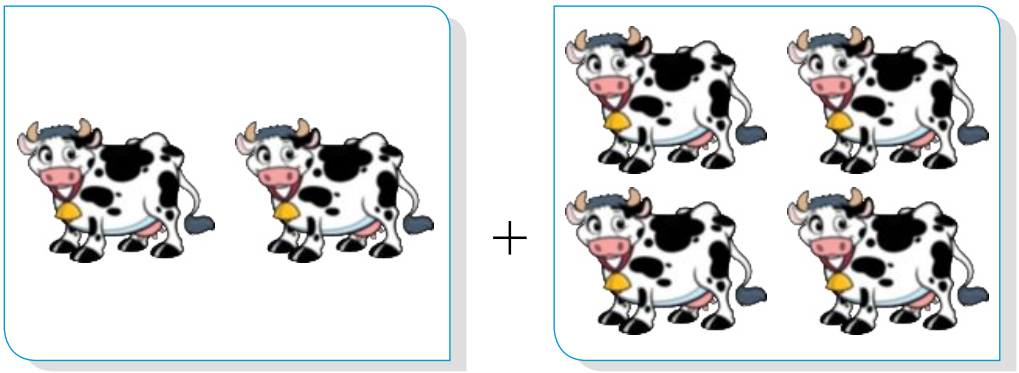

..... + ..... = .....

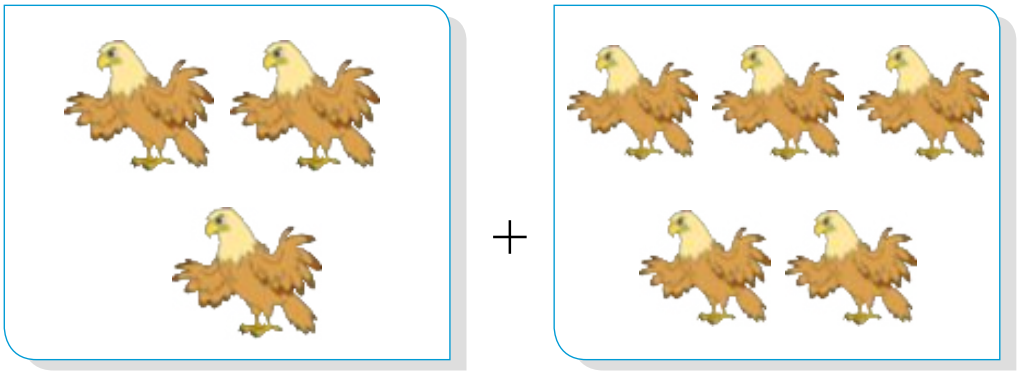

..... + ..... = .....

التاريخ: ...../...../.....

## صِلْ

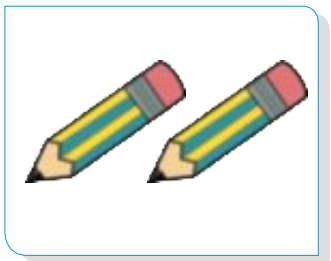
+
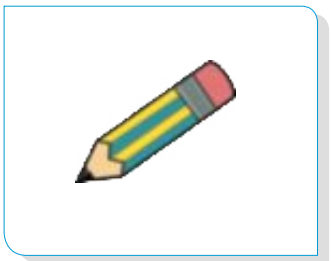

٥=

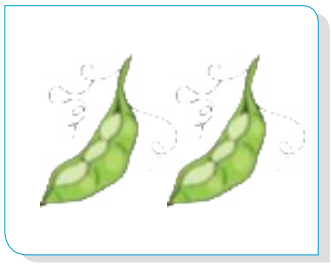
+
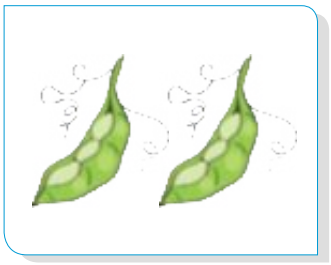

٣=

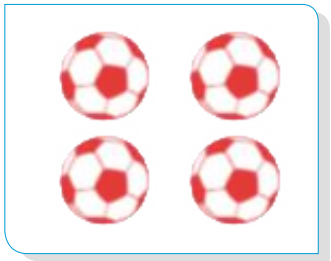
+
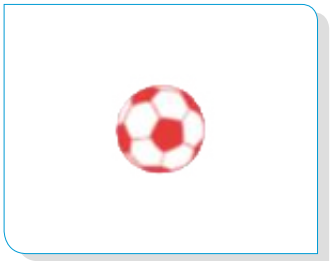

٤=



م.م.م/ يستخدم الأشياء والرسومات لنمذجة عمليات الجمع والطرح.

التاريخ: ...../...../.....

## صِلْ

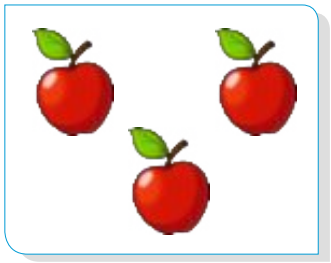
+
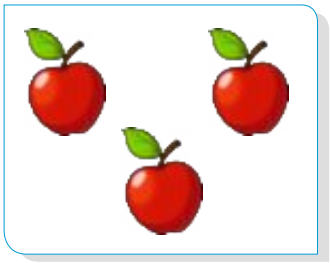

=٨

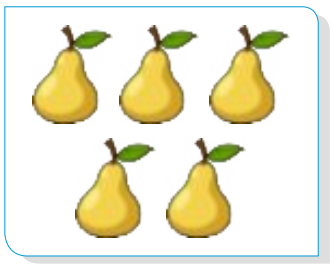
+
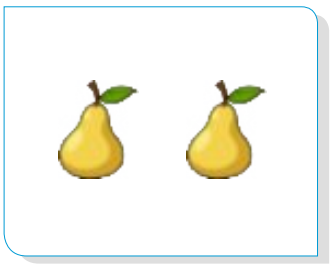

=٦

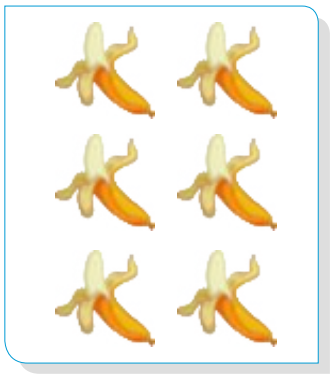
+
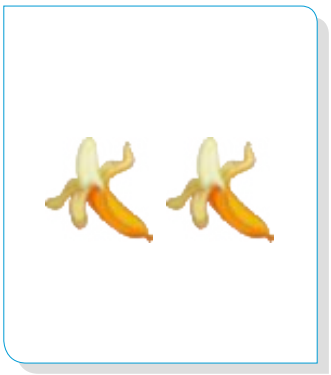

=٧



م.م.م/ يستخدم الأشياء والرسومات لنمذجة عمليات الجمع والطرح.

التاريخ: ...../...../.....

# اطرح وارسم

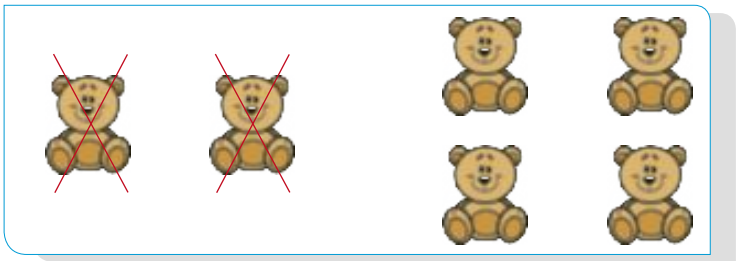

= 

..... - ..... = .....

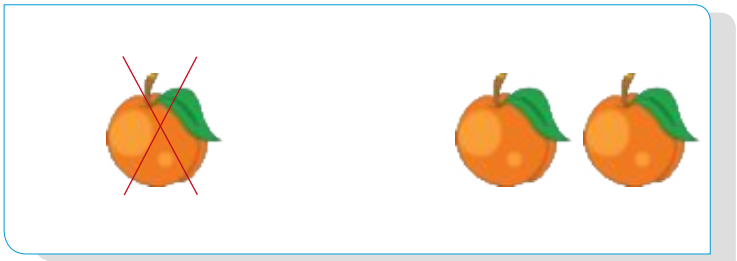

= 

..... - ..... = .....

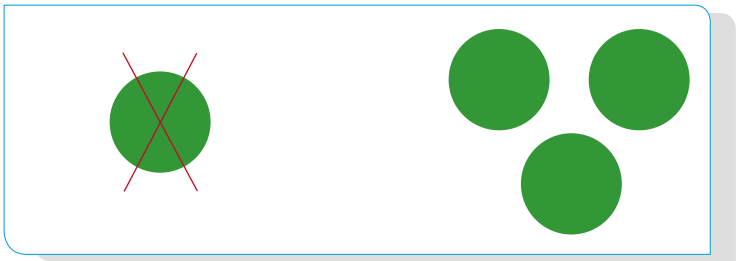

= 

..... - ..... = .....



م.م.م/ يستخدم الأشياء والرسومات لنمذجة عمليات الجمع والطرح.

التاريخ: ...../...../.....

# اطرح وارسم

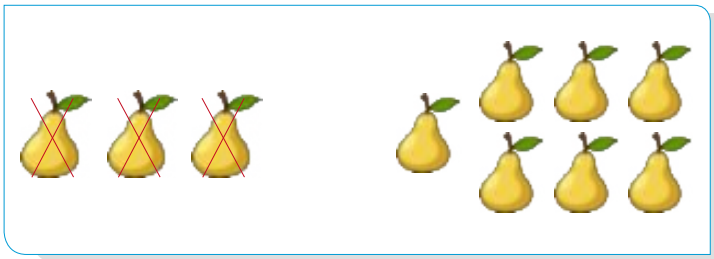

= 

..... - ..... = .....

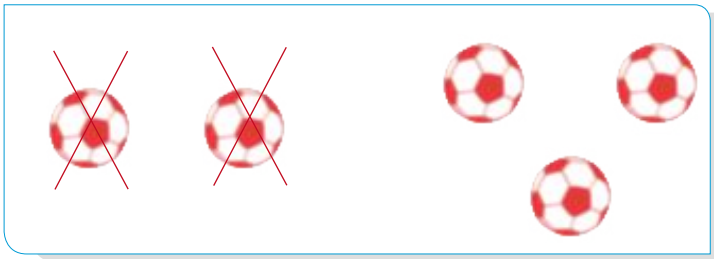

= 

..... - ..... = .....

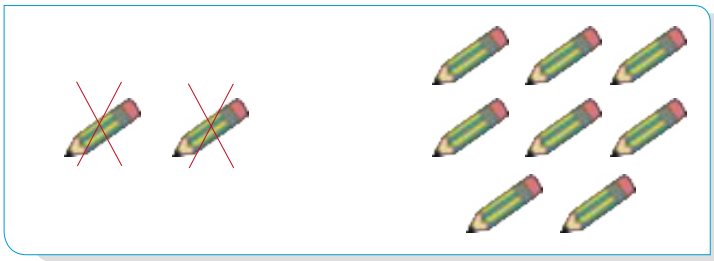

= 

..... - ..... = .....



م.م.م/ يستخدم الأشياء والرسومات لنمذجة عمليات الجمع والطرح.

التاريخ: ...../...../.....

# اطرح

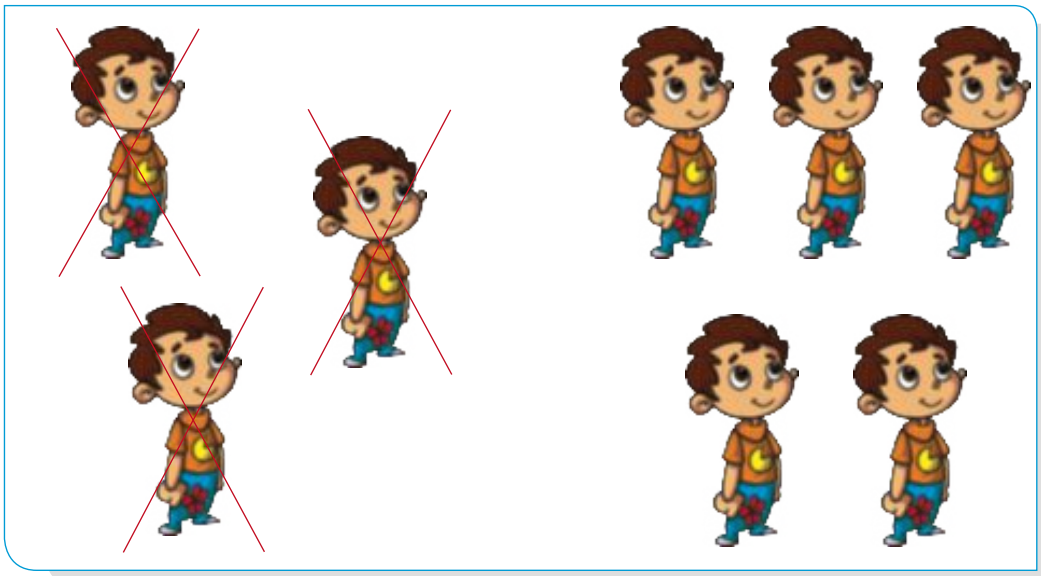

------ = ------ - ------

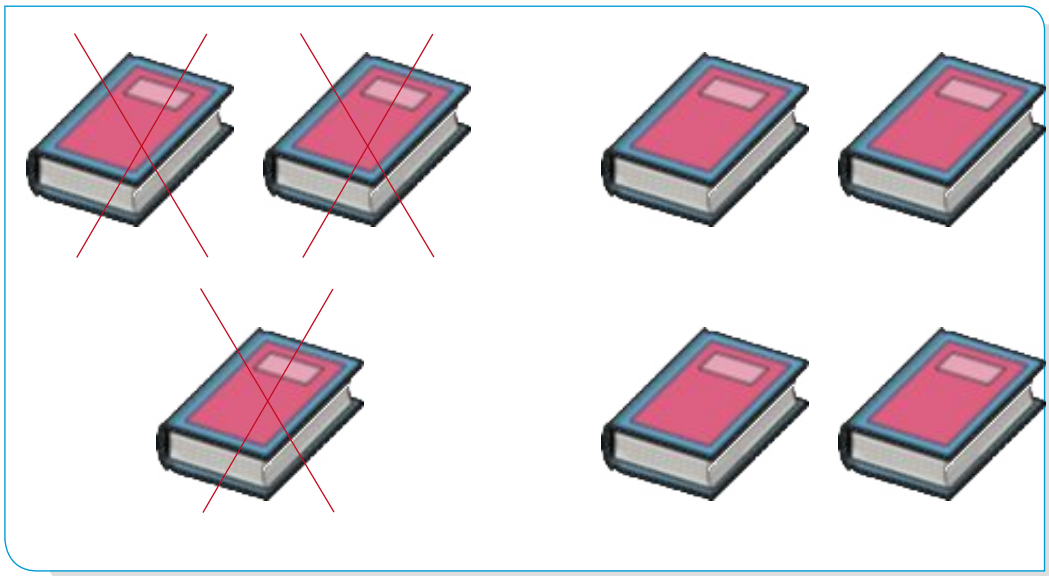

------ = ------ - ------

التاريخ: ...../...../.....

## صِلْ

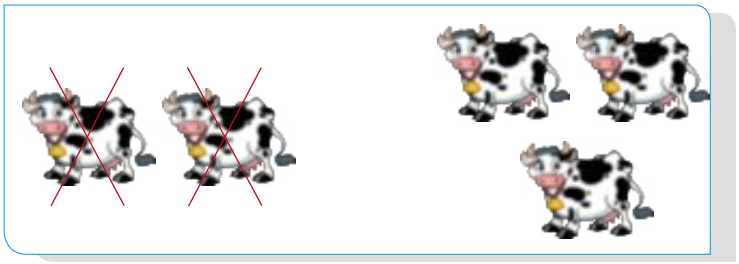

٤ =

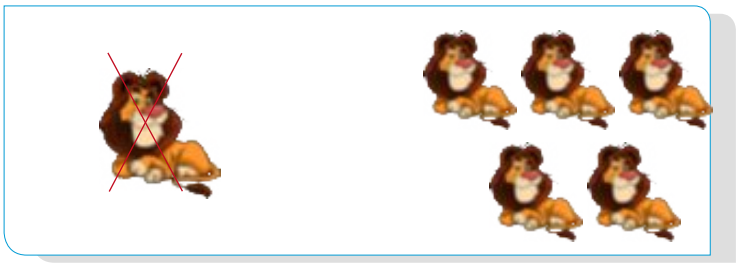

٣ =

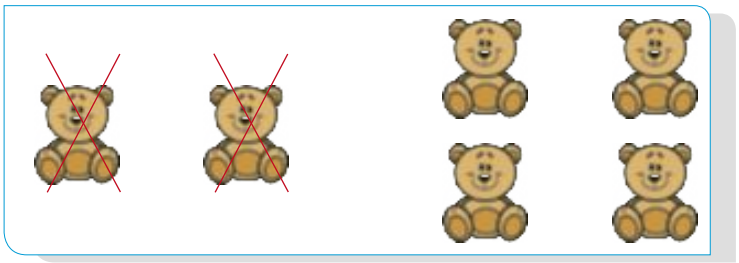

٥ =

التاريخ: ...../...../.....

## لوِّن المجموعة المساوية لعدد الأطفال

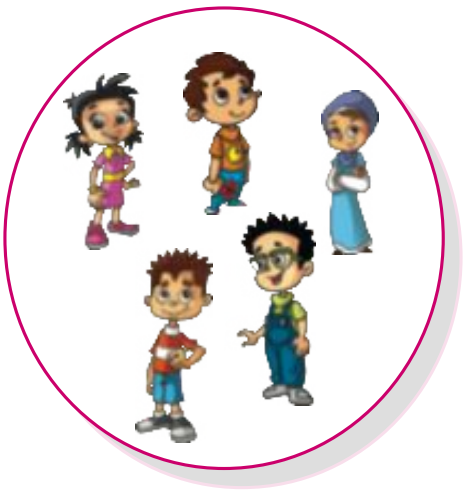

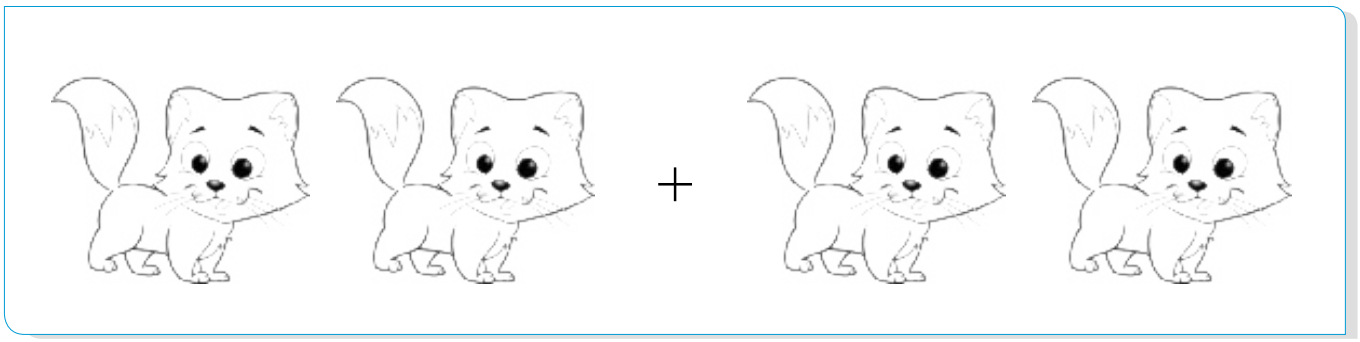

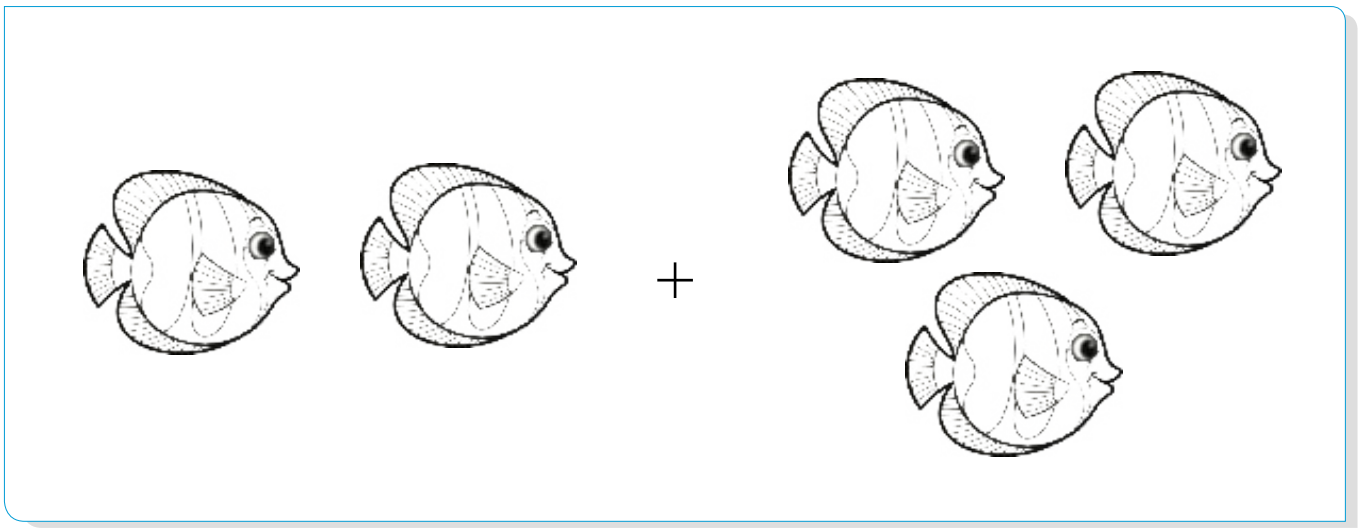



م.م.م/ يوظِّف أساليب التفكير وحل المشكلات في إجراء عمليات حسابية بسيطة.

التاريخ: ...../...../.....

## لوِّن المجموعة المساوية لعدد البقر

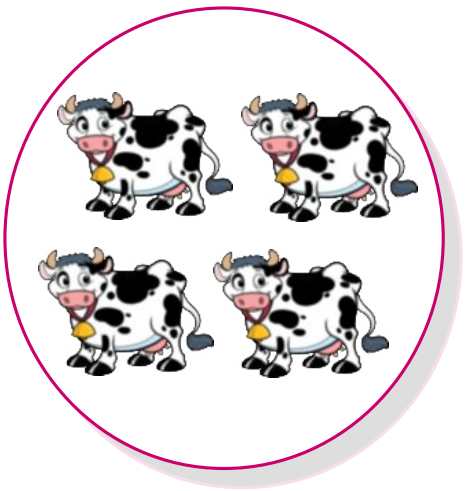

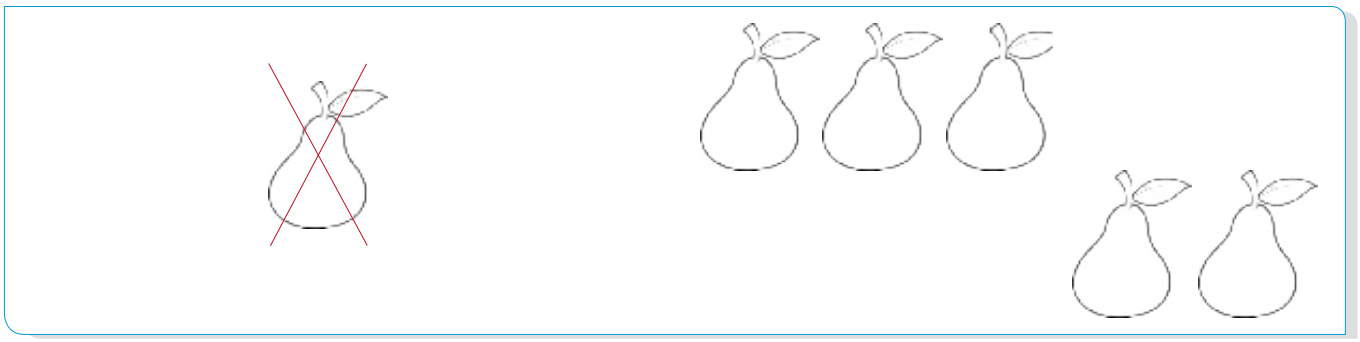

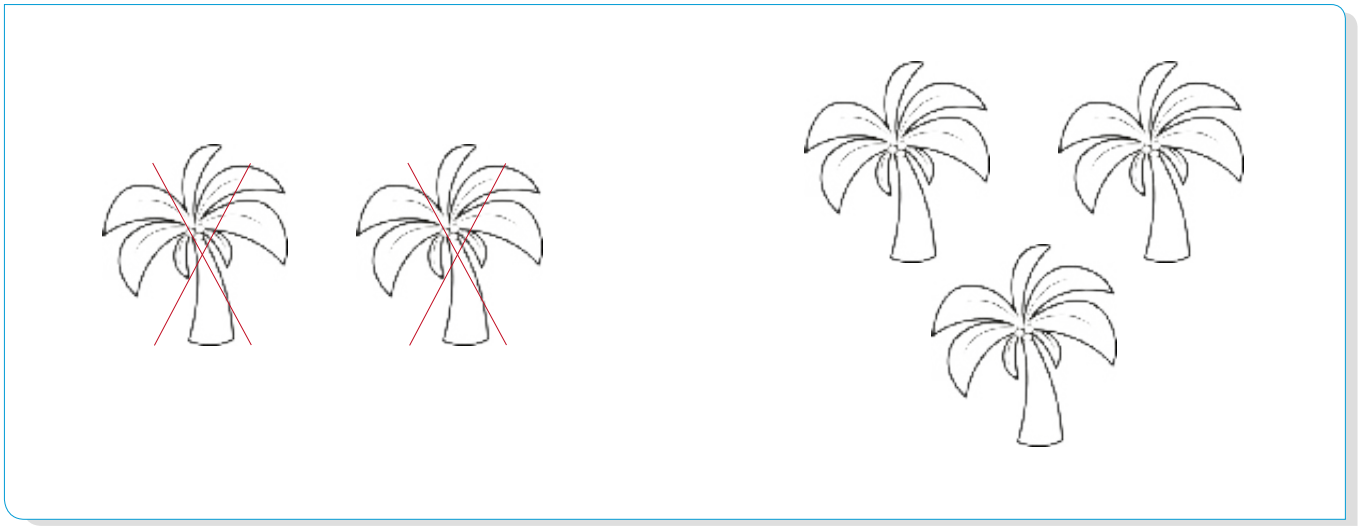



م.م.م/ يوظِّف أساليب التفكير وحل المشكلات في إجراء عمليات حسابية بسيطة.

التاريخ: ...../...../.....

## اجمع

٢ + ١ = .....

٣ + ٢ = .....

٢ + ٢ = .....



م.م.م/ يوظِّف أساليب التفكير وحل المشكلات في إجراء عمليات حسابية بسيطة.

التاريخ: ...../...../.....

## اطرح

٩ - ١ = .....

٧ - ٤ = .....

٥ - ٢ = .....



م.م.م/ يوظِّف أساليب التفكير وحل المشكلات في إجراء عمليات حسابية بسيطة.

التاريخ: ...../...../.....

## ارسم العملات المطلوبة للشراء

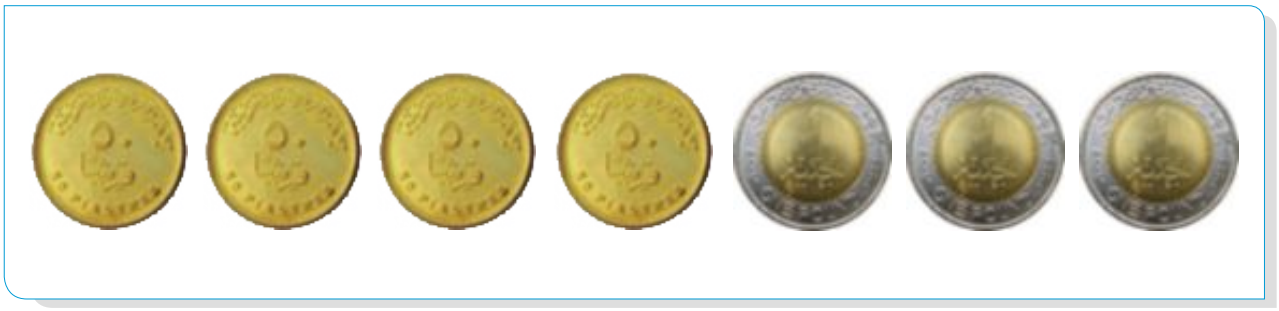

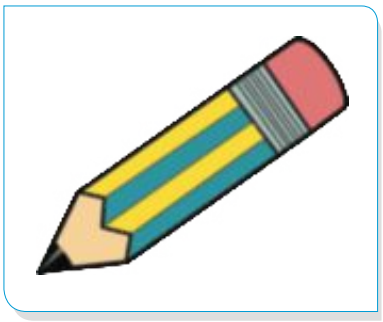

١ جنيه

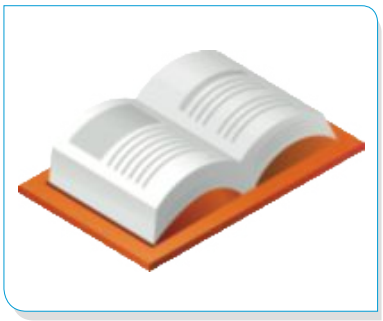

٢ جنيه

ملحوظة: تترك الفرصة للأطفال لاختيار طريقة الحل.

التاريخ: ...../...../.....

## لوِّن الأطول

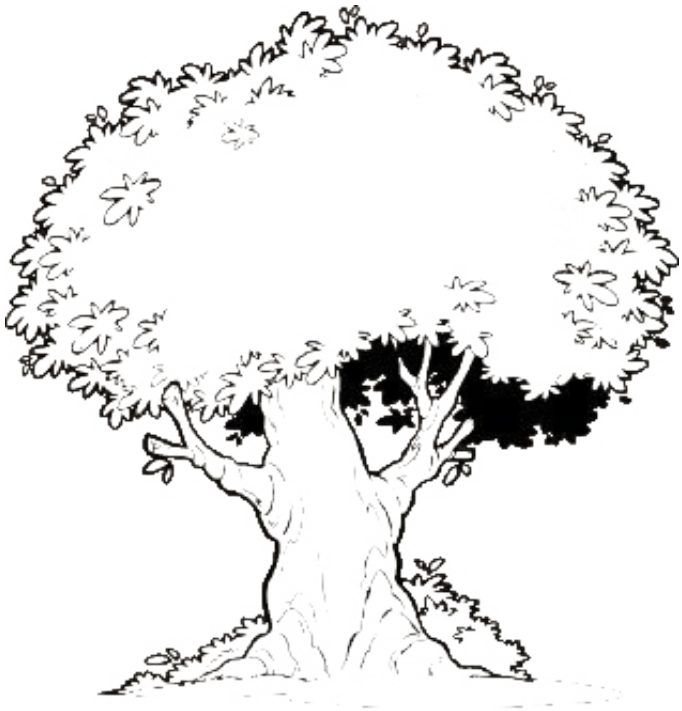

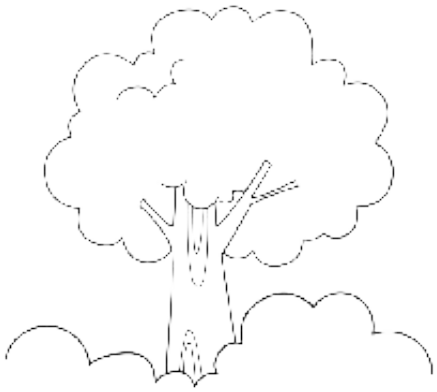

## لوِّن الأقصر

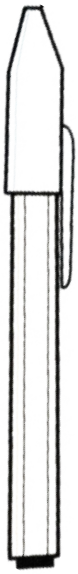

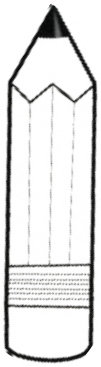



م.م.م/ يُثْبِت فهمه لبعض المصطلحات (طويل - أطول...).

التاريخ: ...../...../.....

## قصّ الصور والصقها بعد ترتيبها من الأطول إلى الأقصر

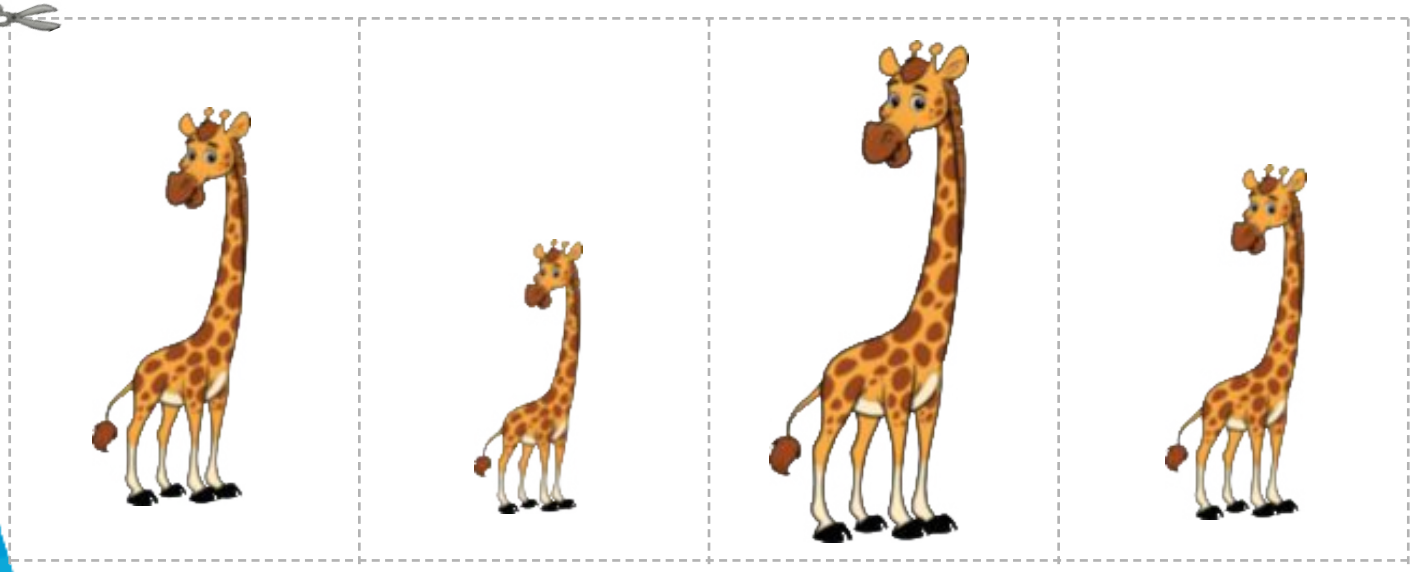

| | | | |
|---|---|---|---|
| | | | |

م.م.م/ يُثْبِت فهمه لبعض المصطلحات (طويل - أطول...).

التاريخ: ...../...../.....

## لوِّن الأطول باللون الأحمر ، والأقصر باللون الأخضر

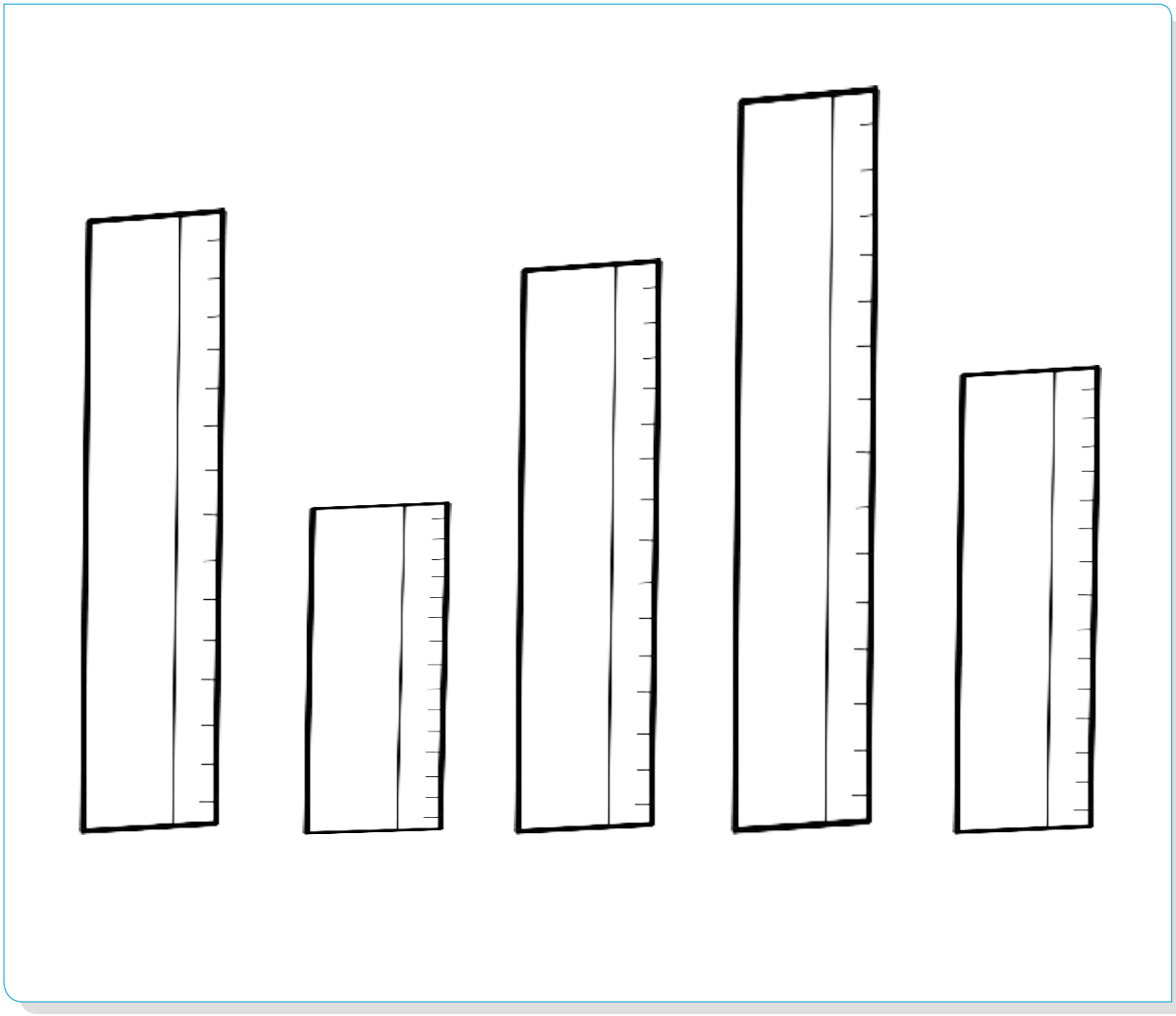



م.م.م/ يُثْبِت فهمه لبعض المصطلحات (ثقيل - أخف/ طويل - أطول...).

التاريخ: ...../...../.....

## اختر القراءة الصحيحة لكل ساعة

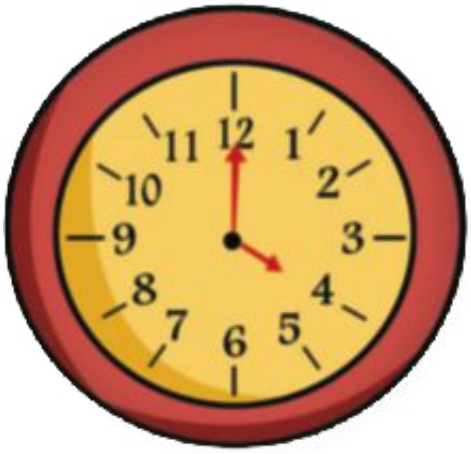

| | | |
|---|---|---|
| ٢ | ٤ | ٦ |

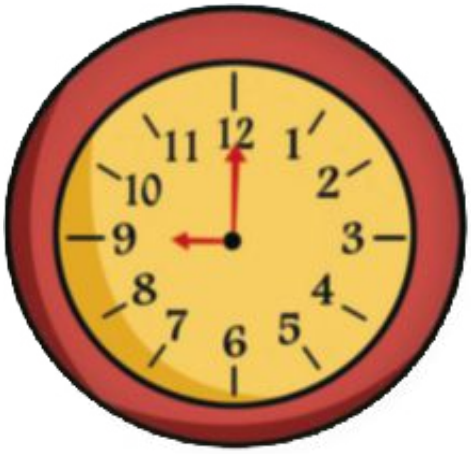

| | | |
|---|---|---|
| ٩ | ١٢ | ٦ |

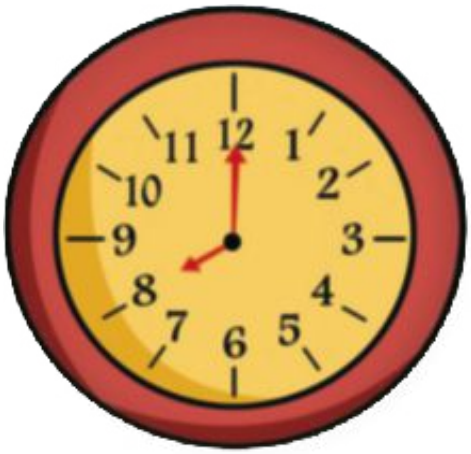

| | | |
|---|---|---|
| ٧ | ٩ | ٨ |

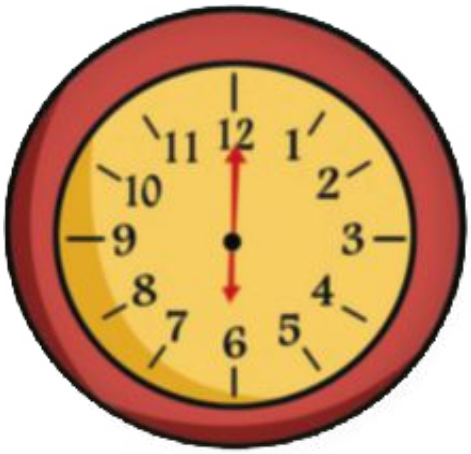

| | | |
|---|---|---|
| ١٢ | ٦ | ٩ |



م.م.م/ يحدد الوقت بالساعات ويرتب الأحداث زمنيًا، مثل (الآن، أمس، غدا...).

التاريخ: ...../...../.....

## ارسم العقرب الصغير بما يناسب قراءة الساعة

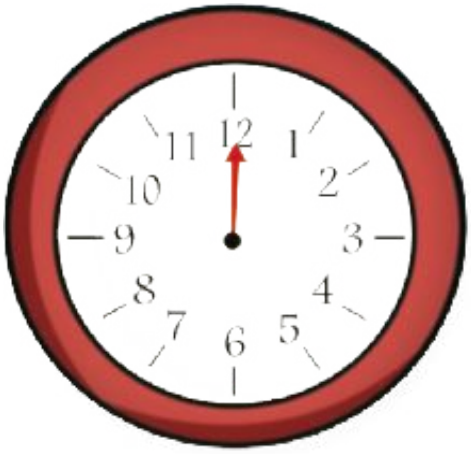

٢:٠٠

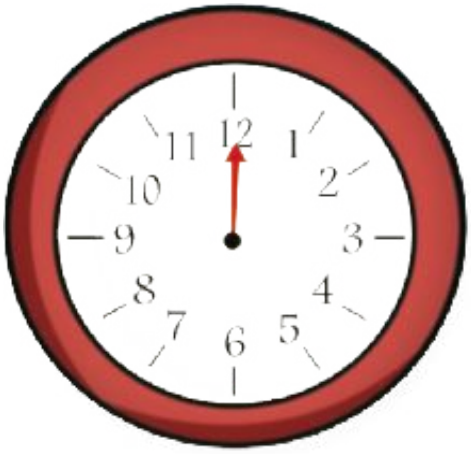

٥:٠٠

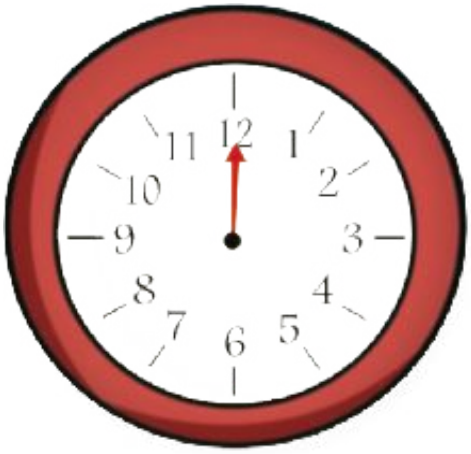

٧:٠٠

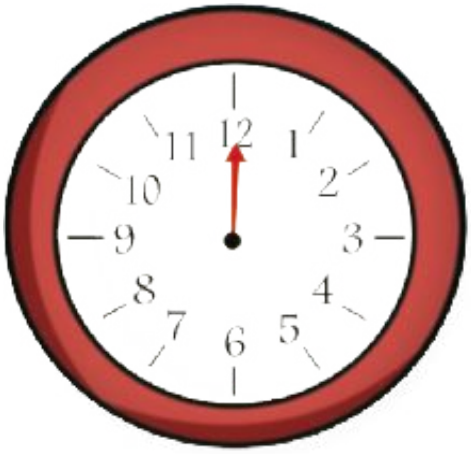

٩:٠٠



م.م.م/ يحدد الوقت بالساعات ويرتب الأحداث زمنيًا، مثل (الآن، أمس، غدا...).

التاريخ: ...../...../.....

# رتِّب الأحداث وفقًا للوقت

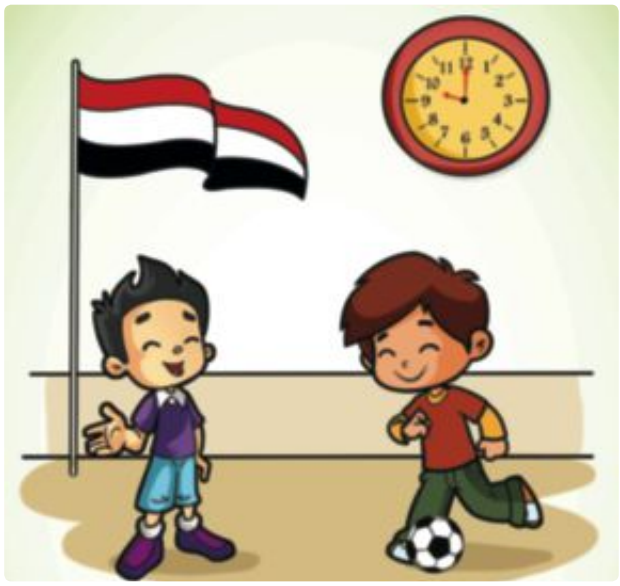

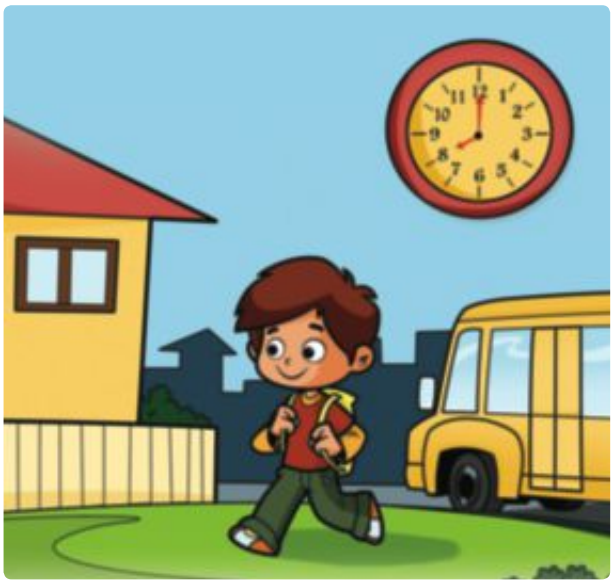

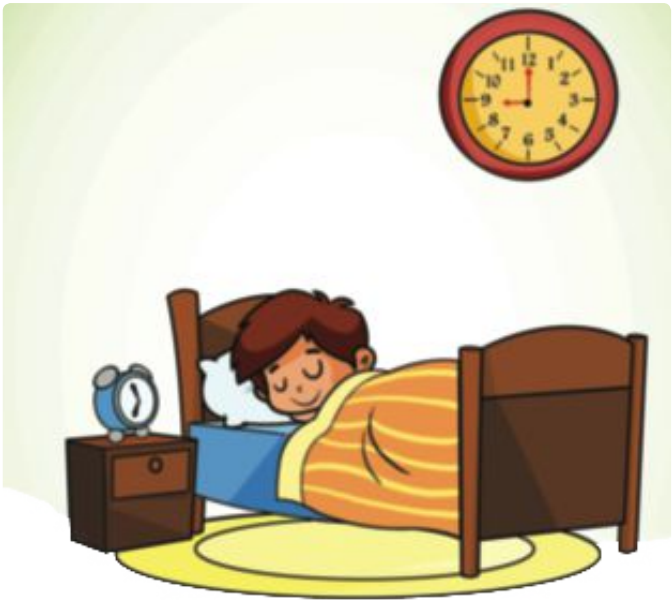

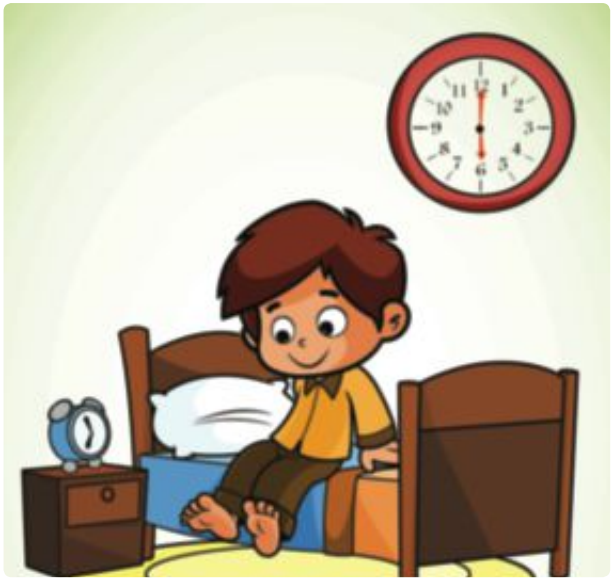



م.م.م/ يحدد الوقت بالساعات ويرتب الأحداث زمنيًا.

التاريخ: ...../...../.....

## ضع دائرة حول الأثقل وزنًا

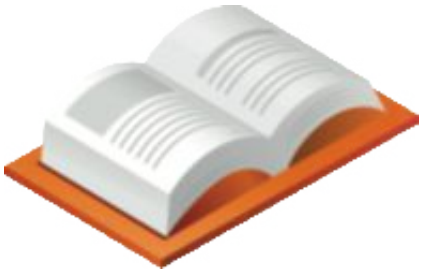

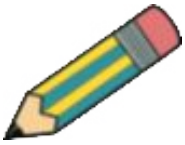

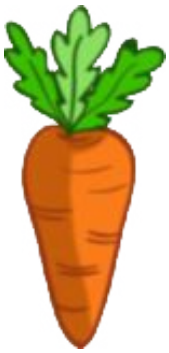

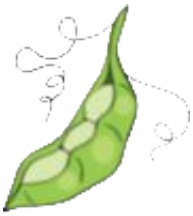

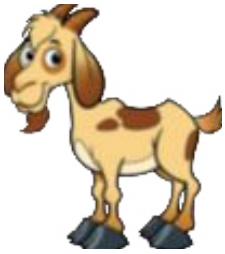

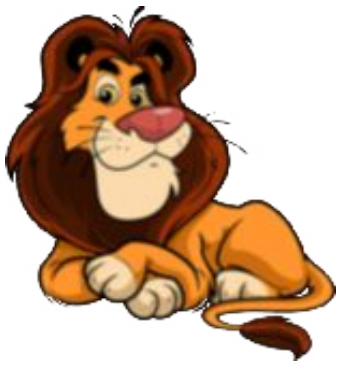



م.م.م/ يقارن خواص الأجسام باستخدام لغة الرياضيات، مثل (الطول، الحجم...).

التاريخ: ...../...../.....

# لوِّن الأخفّ وزنًا

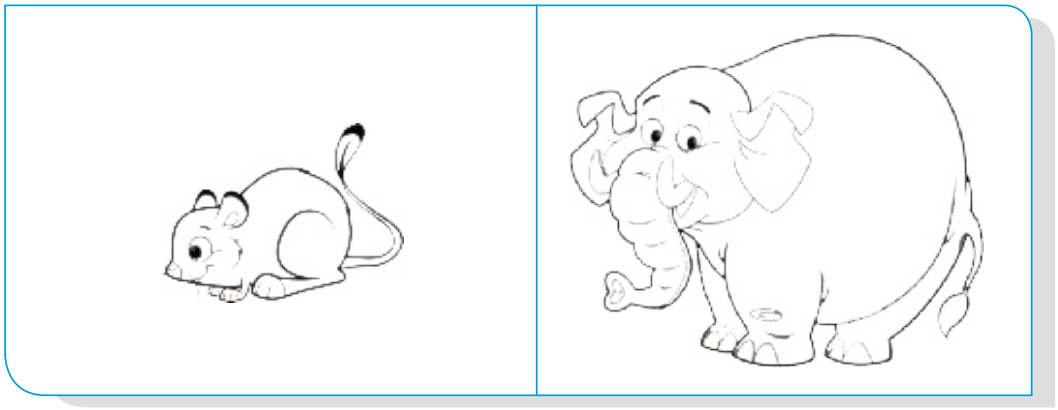

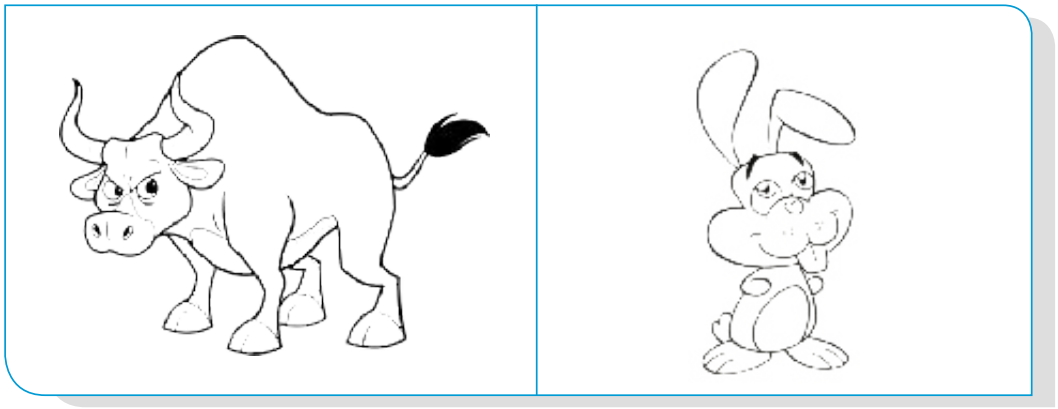

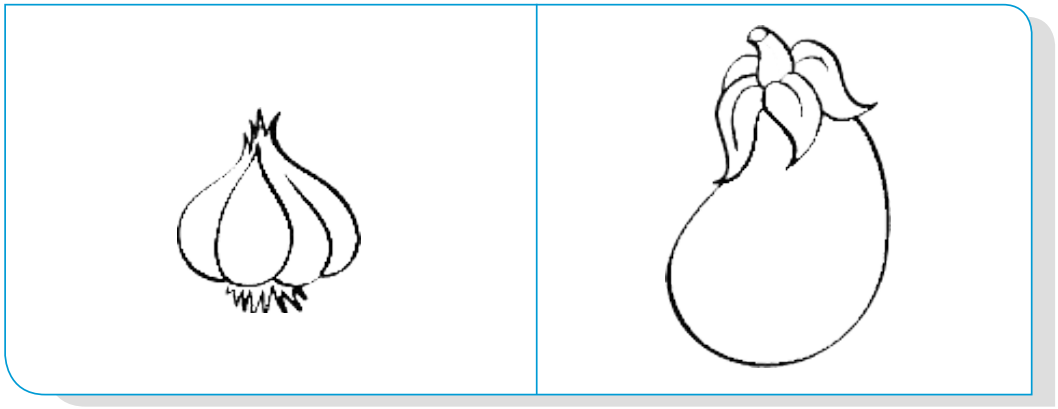



م.م.م/ يقارن خواص الأجسام باستخدام لغة الرياضيات، مثل (الطول، الحجم...).

التاريخ: ...../...../.....

## لوِّن الأكبر حجما بلون، والأقل بلون آخر

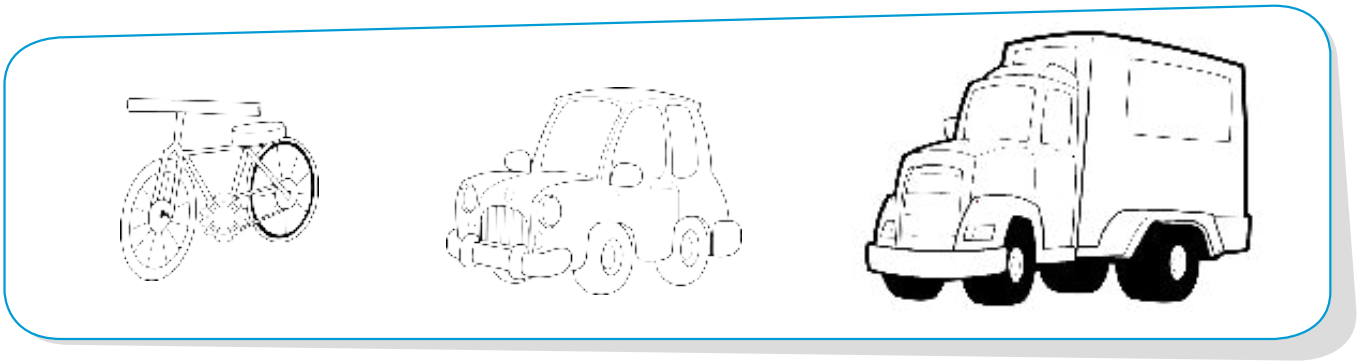

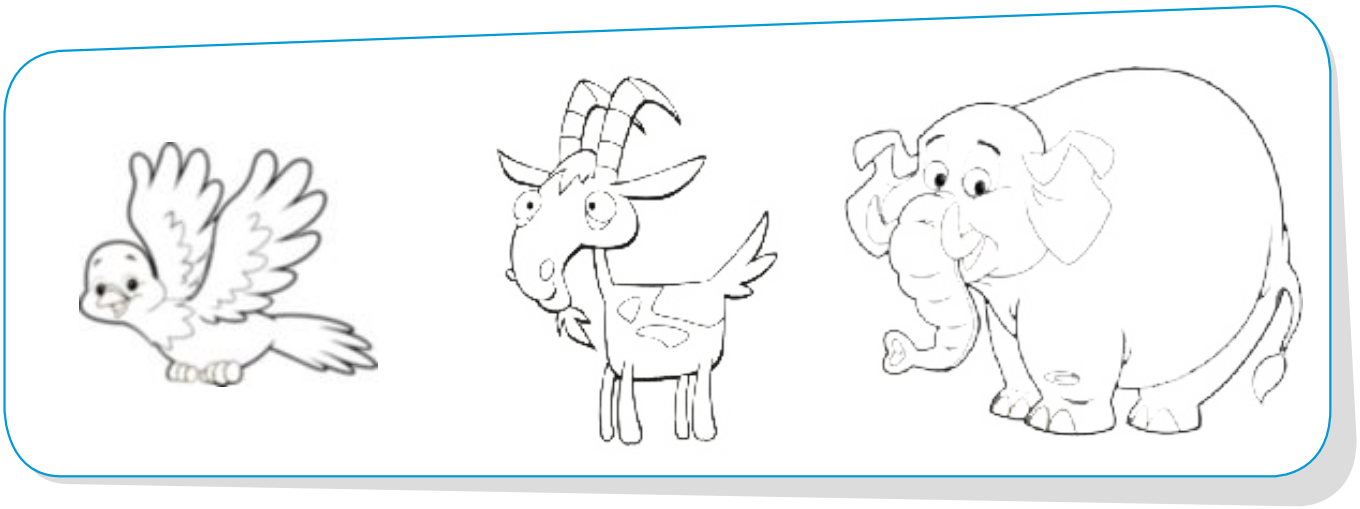



م.م.م/ يقارن خواص الأجسام باستخدام لغة الرياضيات، مثل (الطول، الحجم...).

التاريخ: ...../...../.....

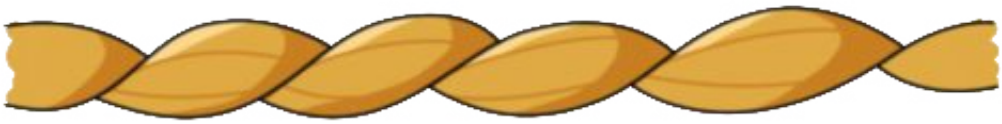

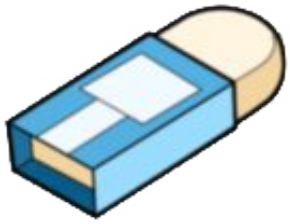

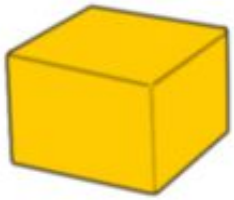

قِسْ الحبل باستخدام الأستيكة الخاصة بك مرةً،
وبالمكعب مرة أخرى، ثم اكتب عدد وحدات القياس

م.م.م/ يقيس الأطوال بأدوات غير مقننة (القدم-الشبر.....) .

التاريخ: ...../...../.....

## ضع دائرة حول الاختلافات بين الصورتين

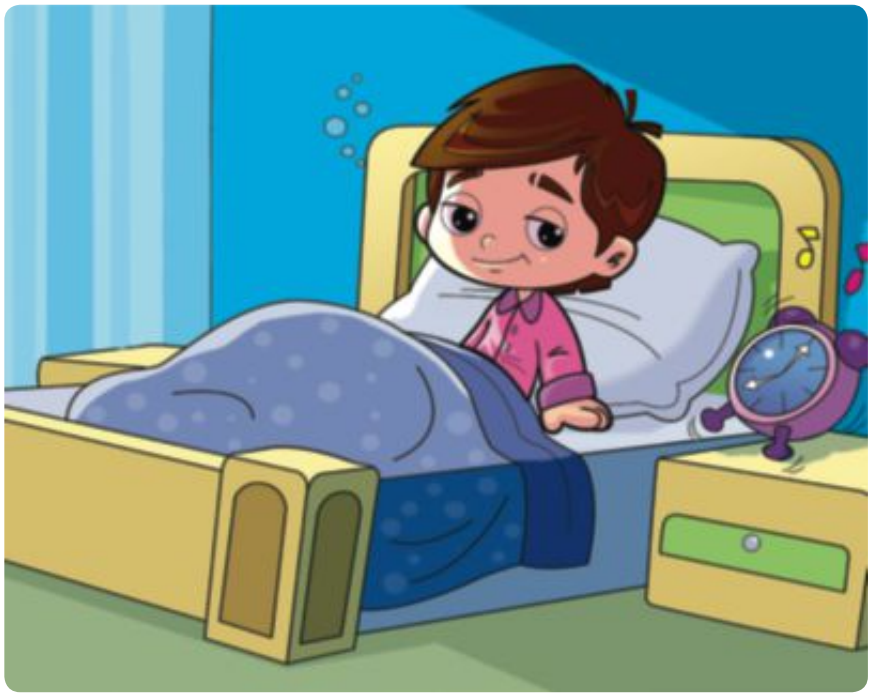

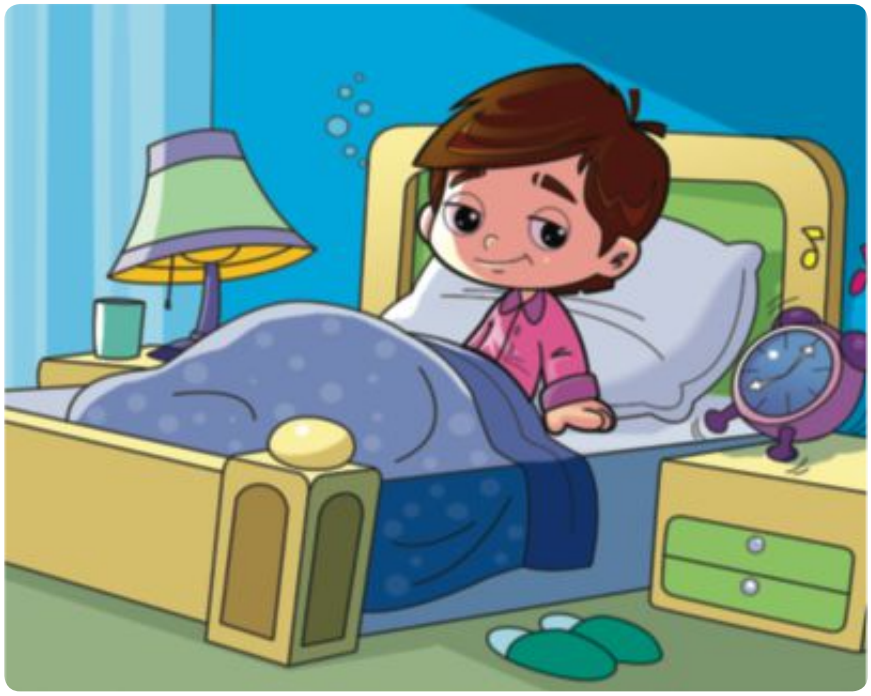



م.م.م/ يميز بين الأشكال المختلفة والمتشابهة.

التاريخ: ...../...../.....

## عدّ الأقلام والكرات واكتبها تحت كل مجموعة، ثم ظلِّل خانات بعدد وحدات كل مجموعة

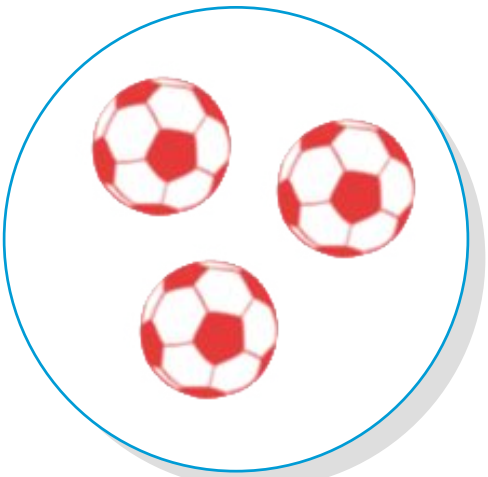

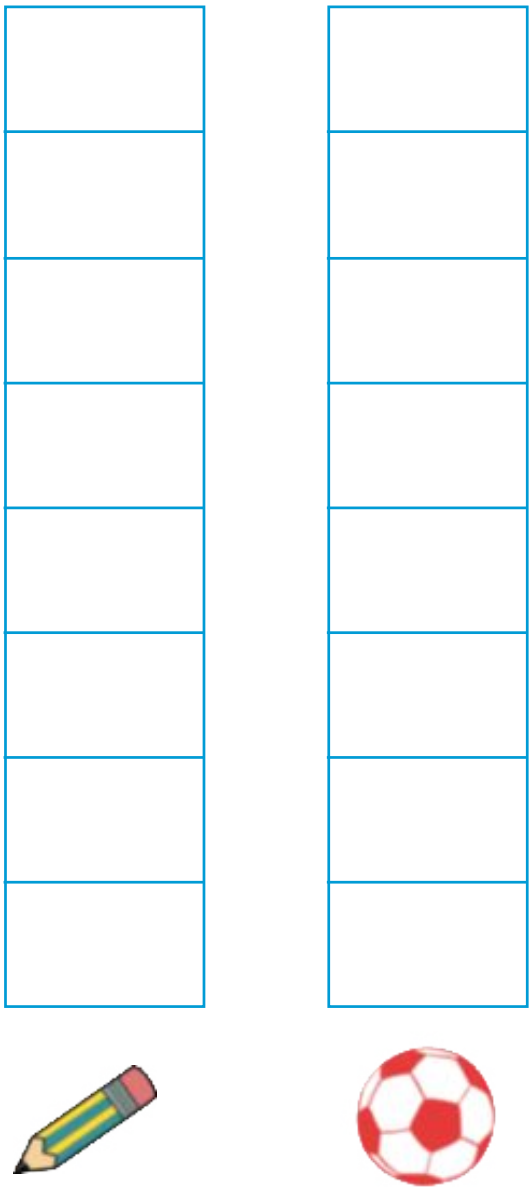

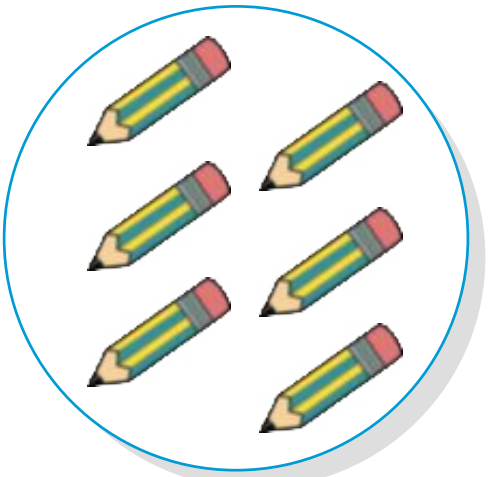



م.م.م/ يرسم البيانات باستخدام الصور والأعداد والأشكال.

التاريخ: ...../...../.....

## لوِّن خانات في الرسم البياني بعدد كل شكل هندسي

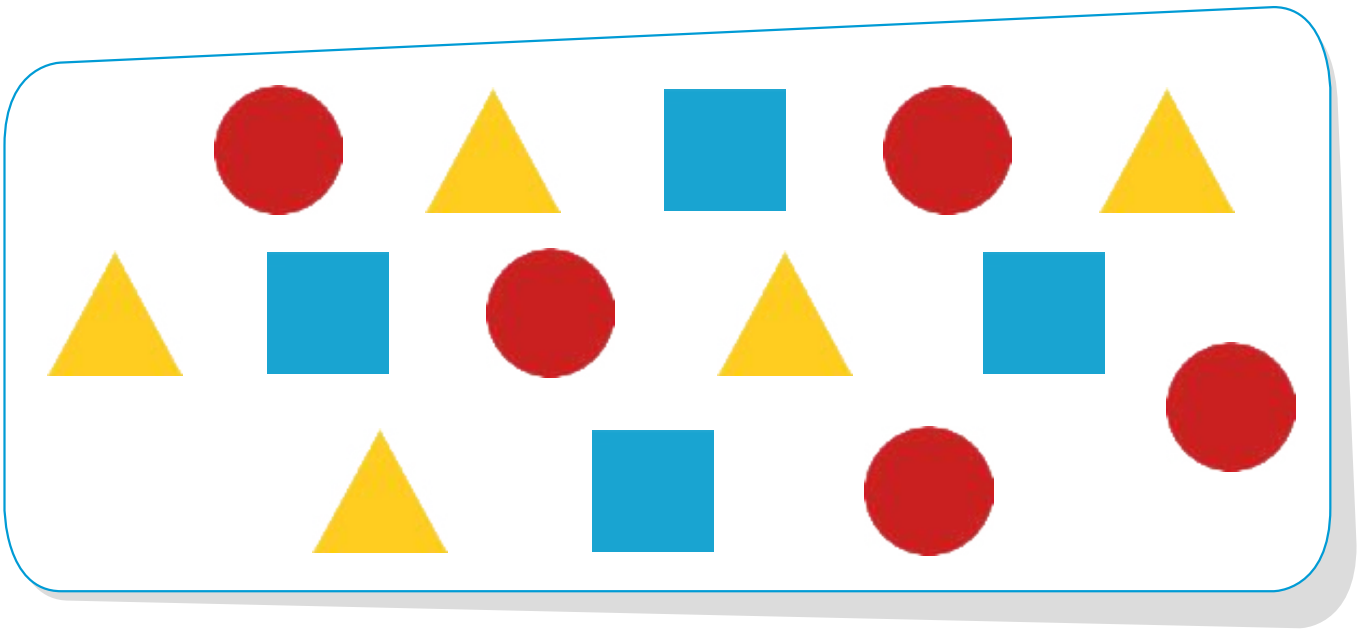

| | | | |
|---|---|---|---|
| ٥ | | | |
| ٤ | | | |
| ٣ | | | |
| ٢ | | | |
| ١ | | | |

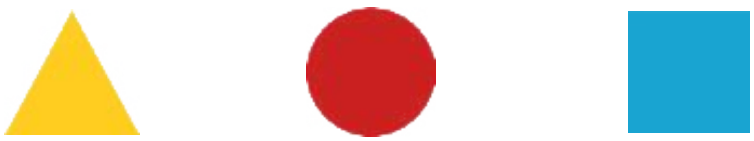

التاريخ: ...../...../.....

## لوِّن حسب النمط

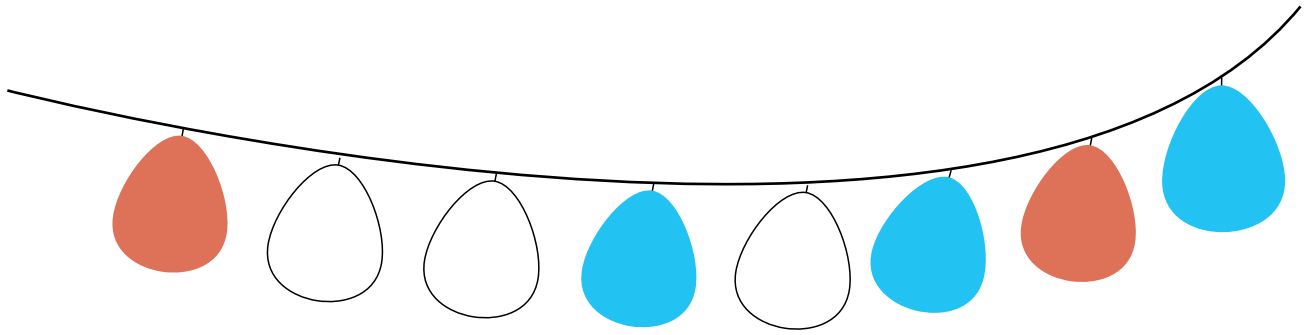

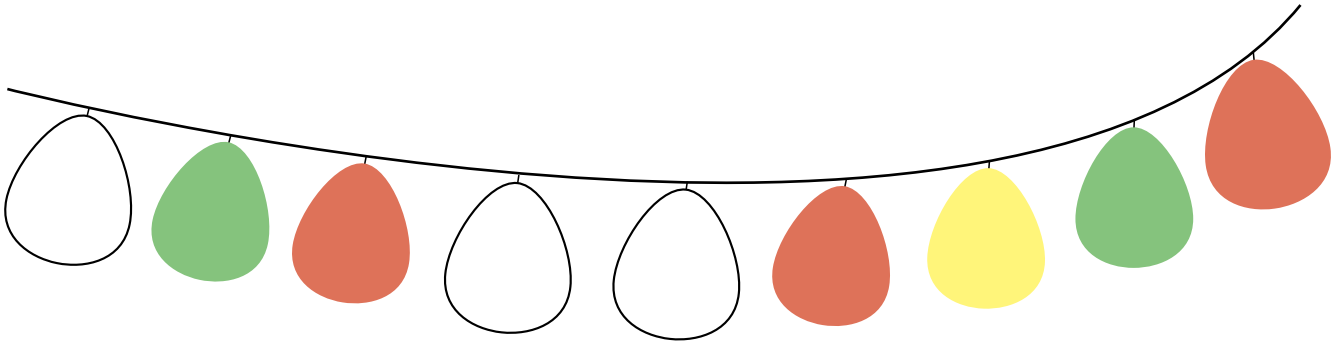

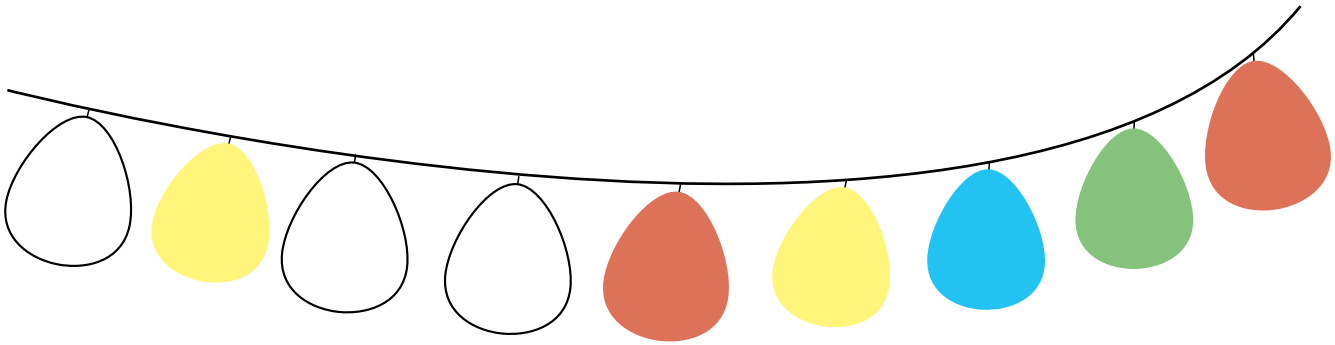



م.م.م/ يكرر نمطًا ذا خاصية بسيطة، مثل (١-٢/١-٢...).

التاريخ: ...../...../.....

## أكمل حسب النمط

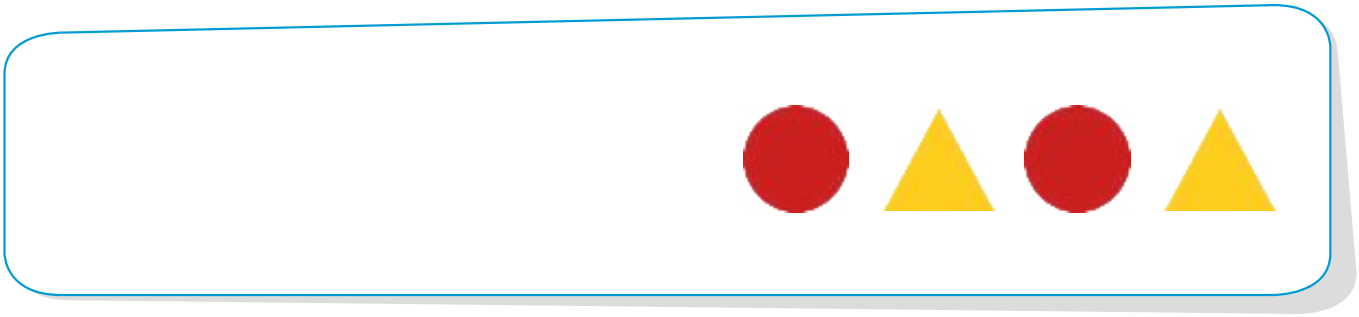

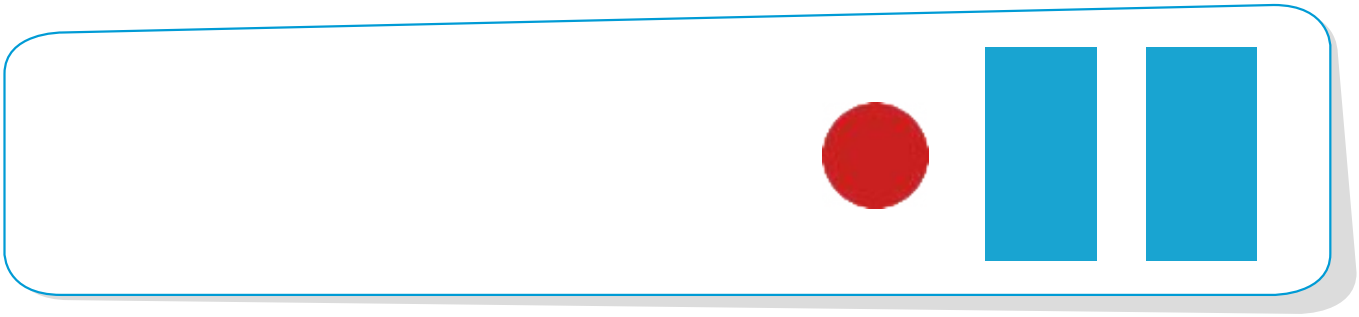

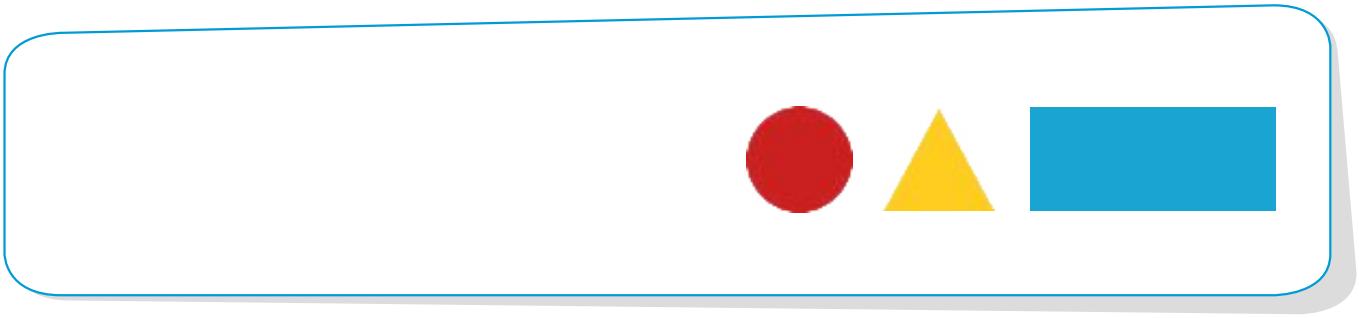

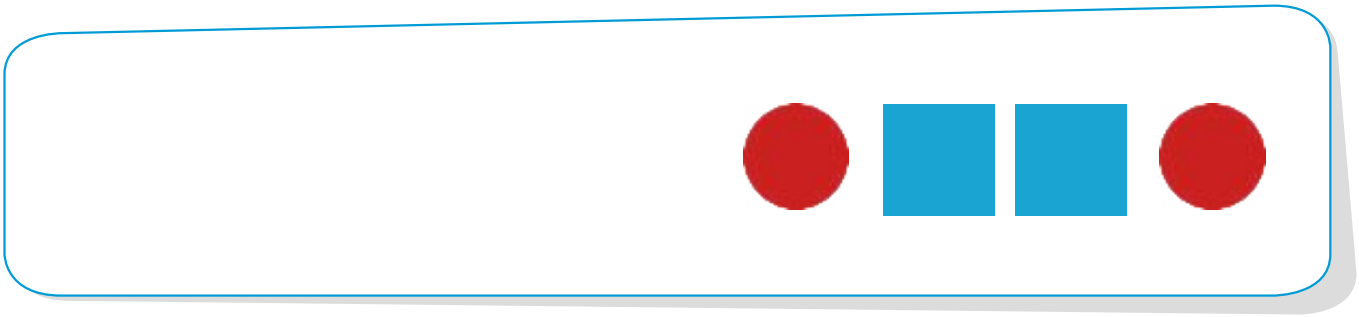



م.م.م/ يكرر نمطًا ذا خاصية بسيطة، مثل (١-٢/١-٢...).

التاريخ: ...../...../.....

# لوِّن المجموعة الأقل عددًا

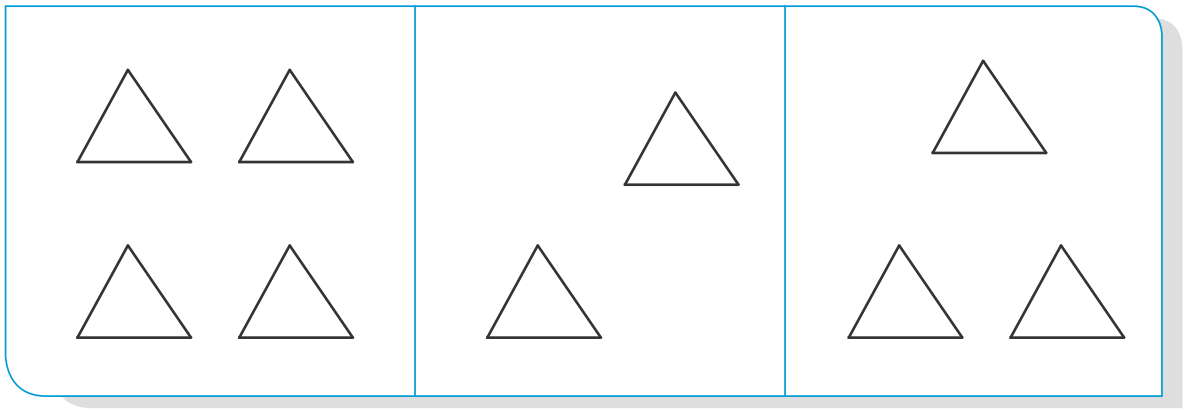

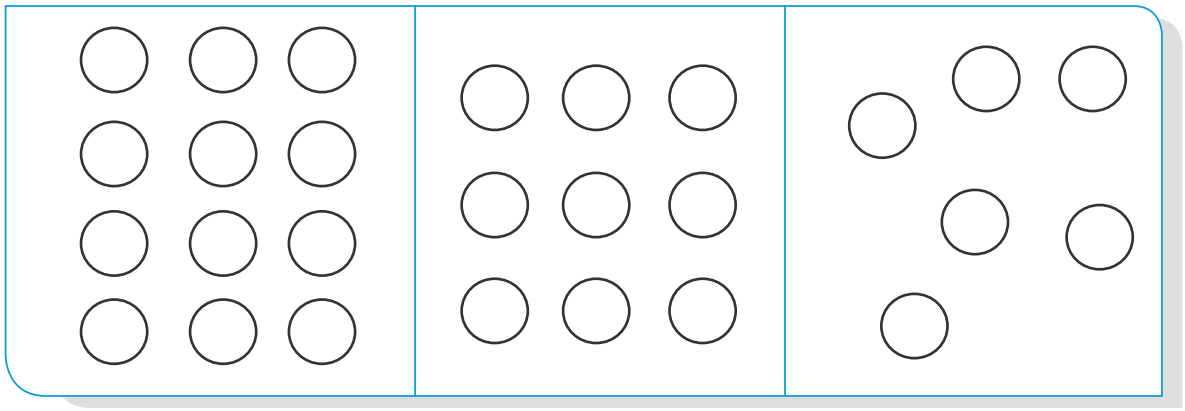



م.م.م/ يُثْبِت فهمه لمصطلحات مثل (أكثر - أقل - مُساوي).

التاريخ: ...../...../.....

## ضع دائرة حول المجموعة الأكثر عددًا

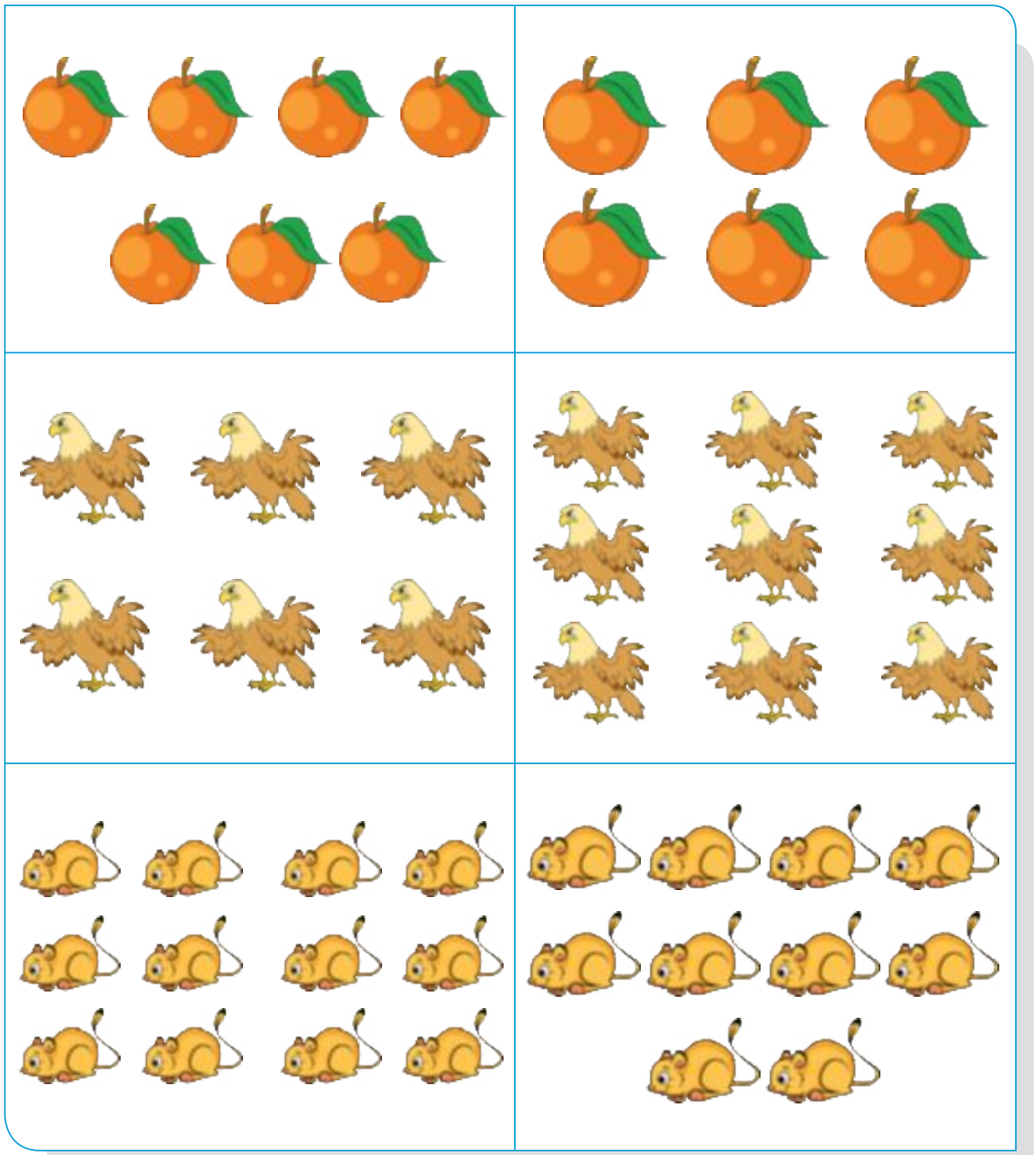



م.م.م/ يُثْبِت فهمه لمصطلحات مثل (أكثر - أقل - مُساوي).

التاريخ: ...../...../.....

## لوِّن الرقم الأكبر

| | |
|---|---|
| ٣ | ٩ |
| ١٠ | ٧ |
| ٨ | ٢ |
| ٥ | ١ |
| ٦ | ٤ |
| ١١ | ١٤ |



م.م.م/ يُثْبِت فهمه لمصطلحات مثل (أكثر - أقل - مُساوي).

التاريخ: ...../...../.....

## اكتب الرقم الأصغر داخل الدائرة

| | |
|---|---|
| ٤ | ٩ |

------

| | |
|---|---|
| ٦ | ٢ |

------

| | |
|---|---|
| ٥ | ١٠ |

------



م.م.م/ يُثْبِت فهمه لمصطلحات مثل (أكثر - أقل - مُساوي).

التاريخ: ...../...../.....

# لوِّن المجموعات المتساوية العدد

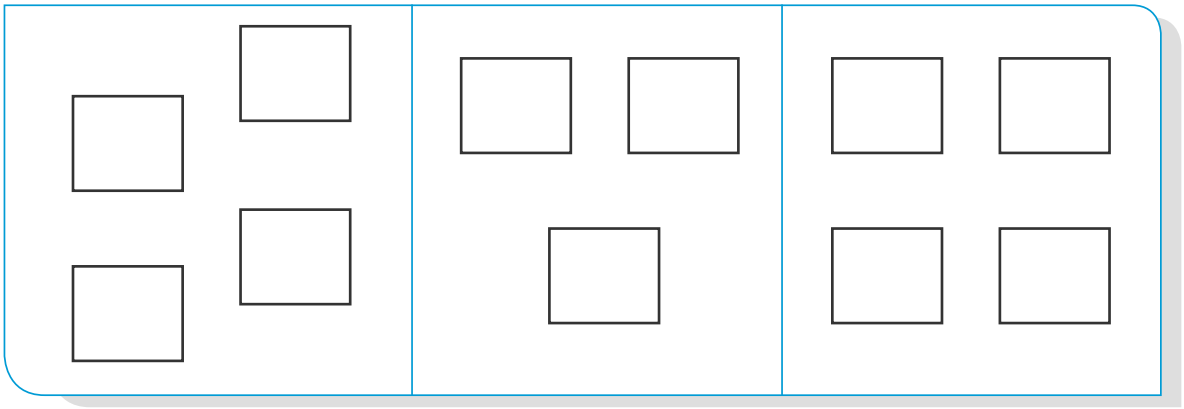

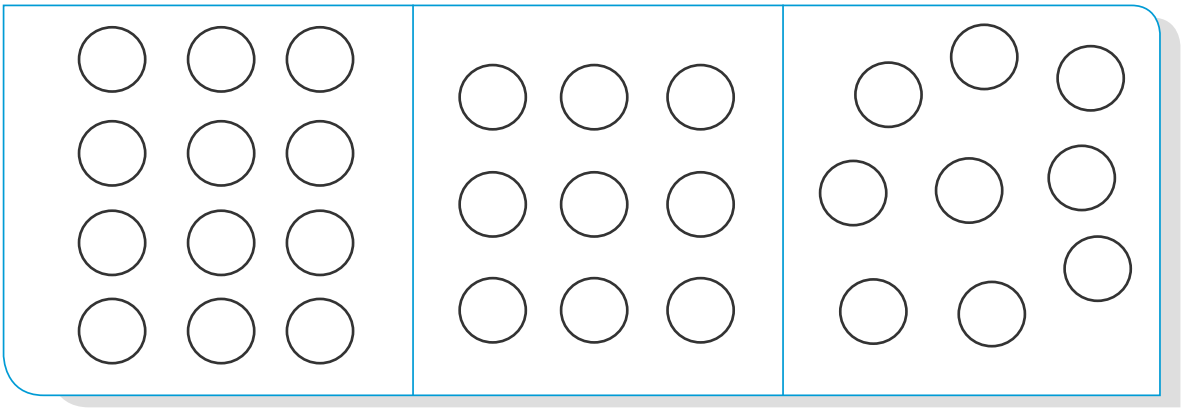

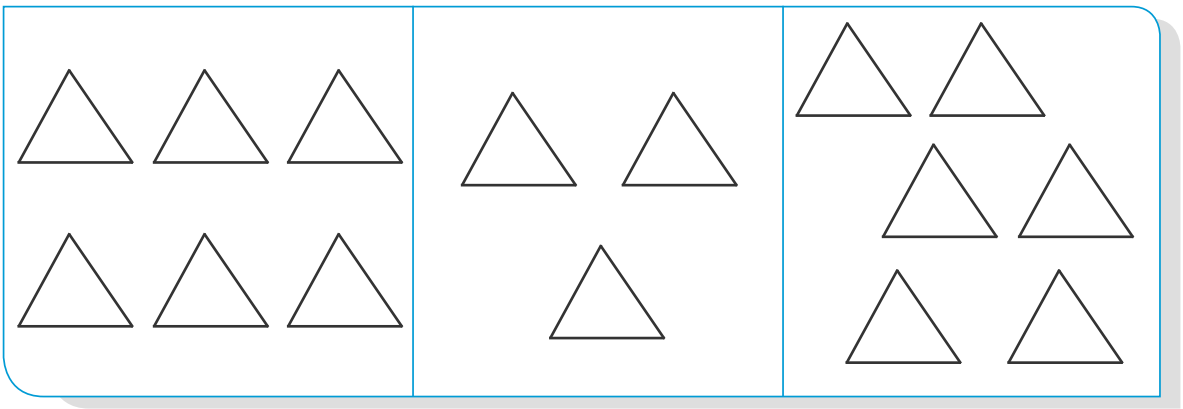



م.م.م/ يُثْبِت فهمه لمصطلحات مثل (أكثر - أقل - مُساوي).

# المفاهيم العلمية

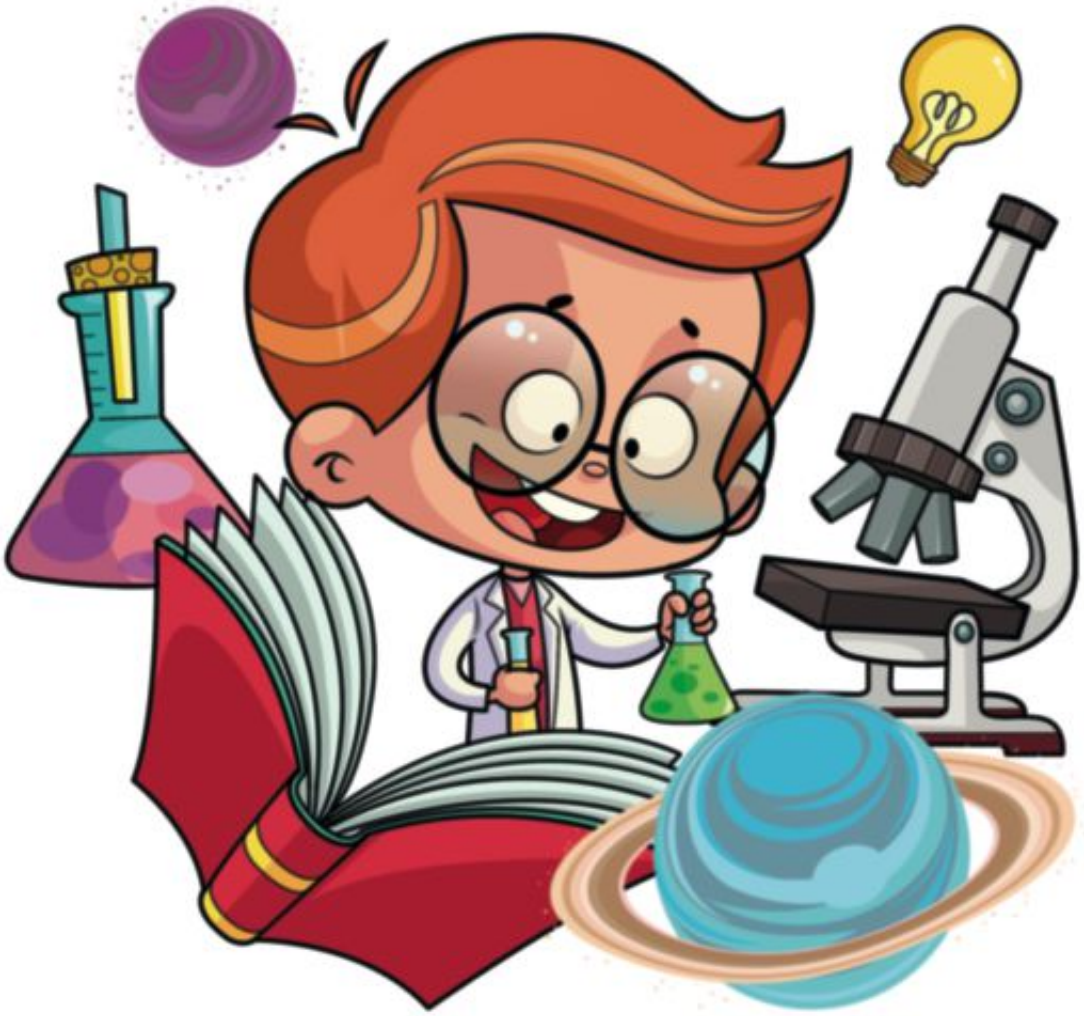

التاريخ: ...../...../.....

## صِل الكلمة بالصور المناسبة لها (سحب ودفع)

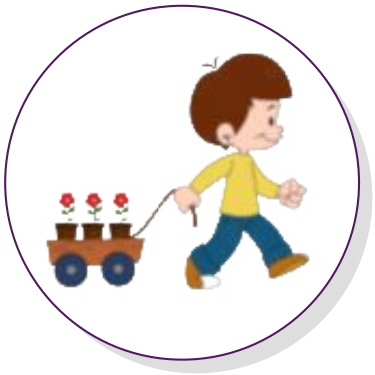

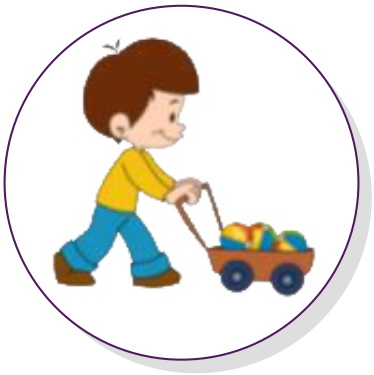

سحب

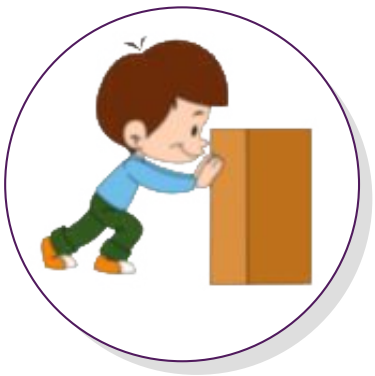

دفع

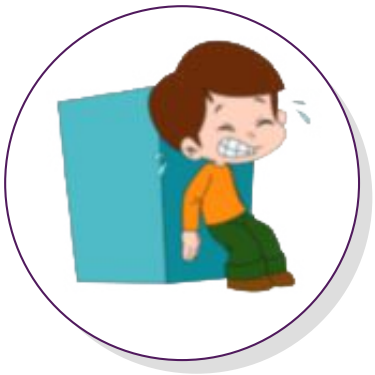

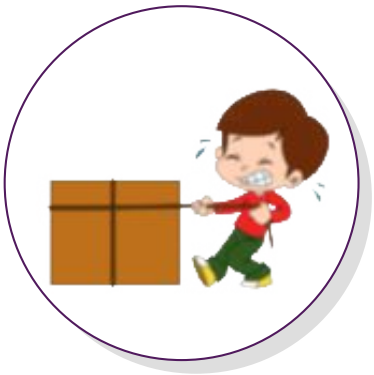



م.م.م/ يطبق مفهوم القوة في مواقف عملية.

التاريخ: ...../...../.....

# لوِّن الأجهزة التي تعمل بالكهرباء

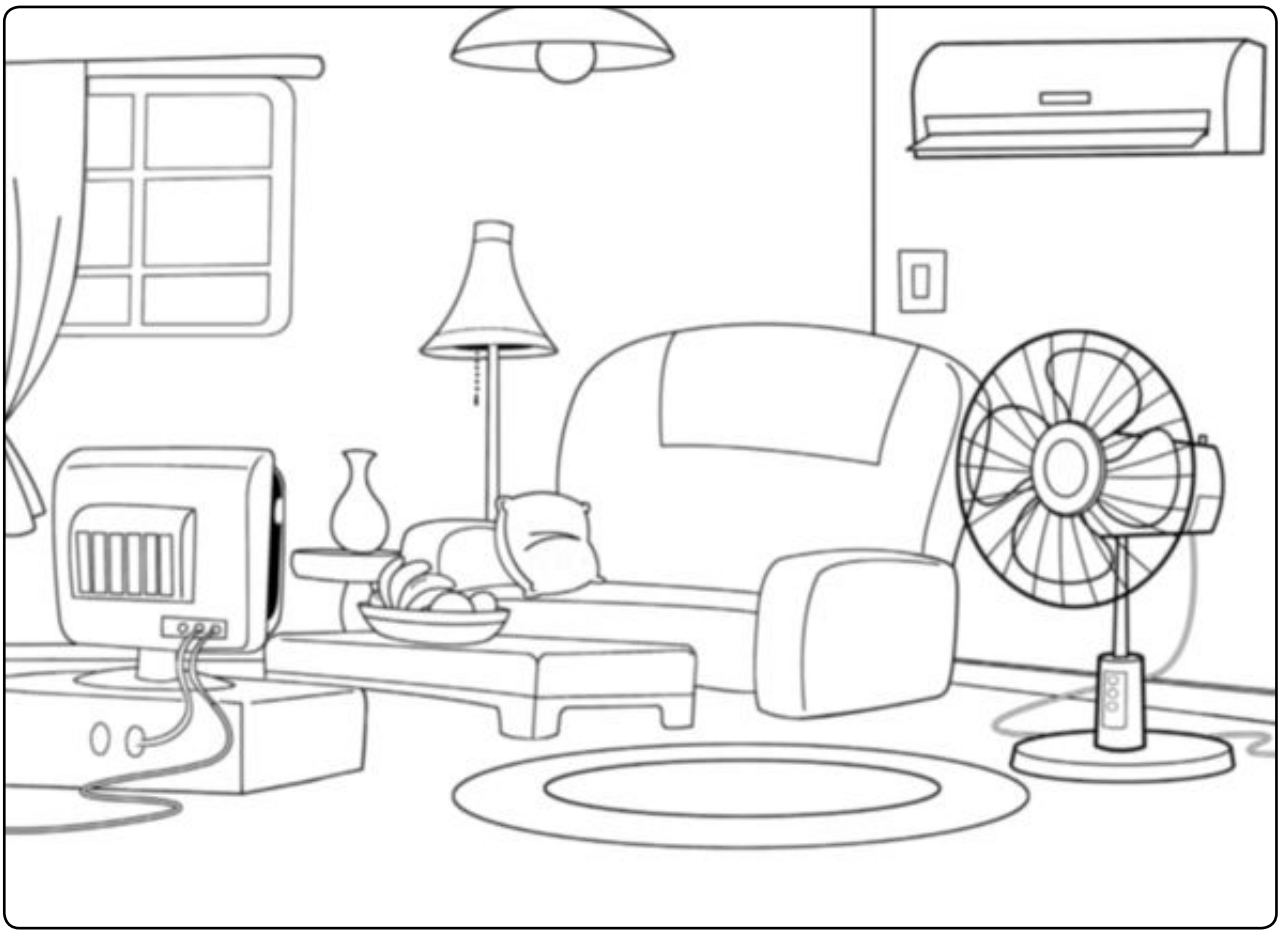



م.م.م/ يتعرف بعض التطبيقات ومظاهر القوة الكهربائية.

التاريخ: ...../...../.....

## ضع علامة ( ✓ ) أسفل الأشياء التي تعمل بالكهرباء

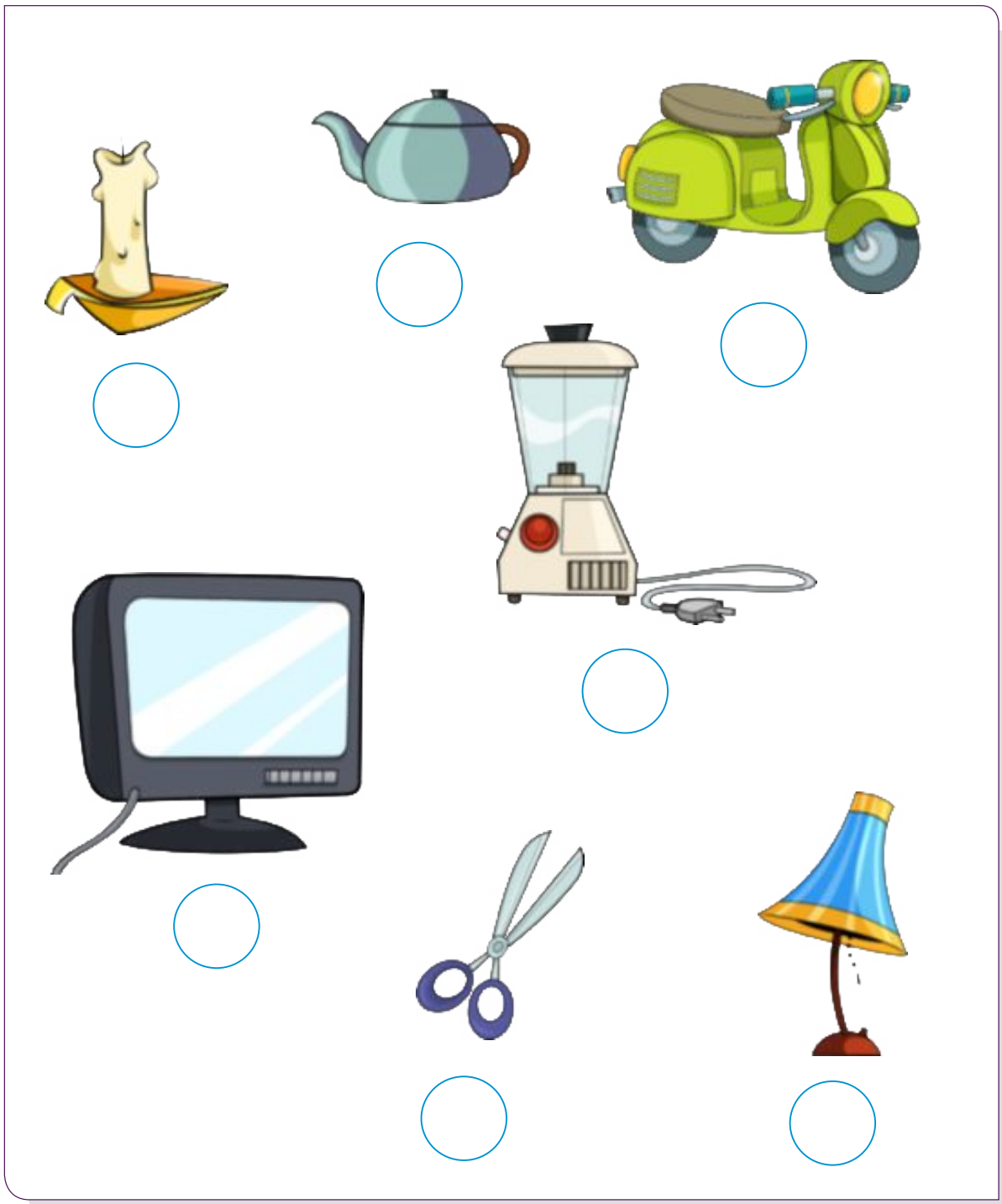



م.م.م/ يتعرف بعض التطبيقات ومظاهر القوة الكهربائية.

التاريخ: ...../...../.....

# صِل الأشياء المُنْفِذة للضوء بالمصباح الكهربائي

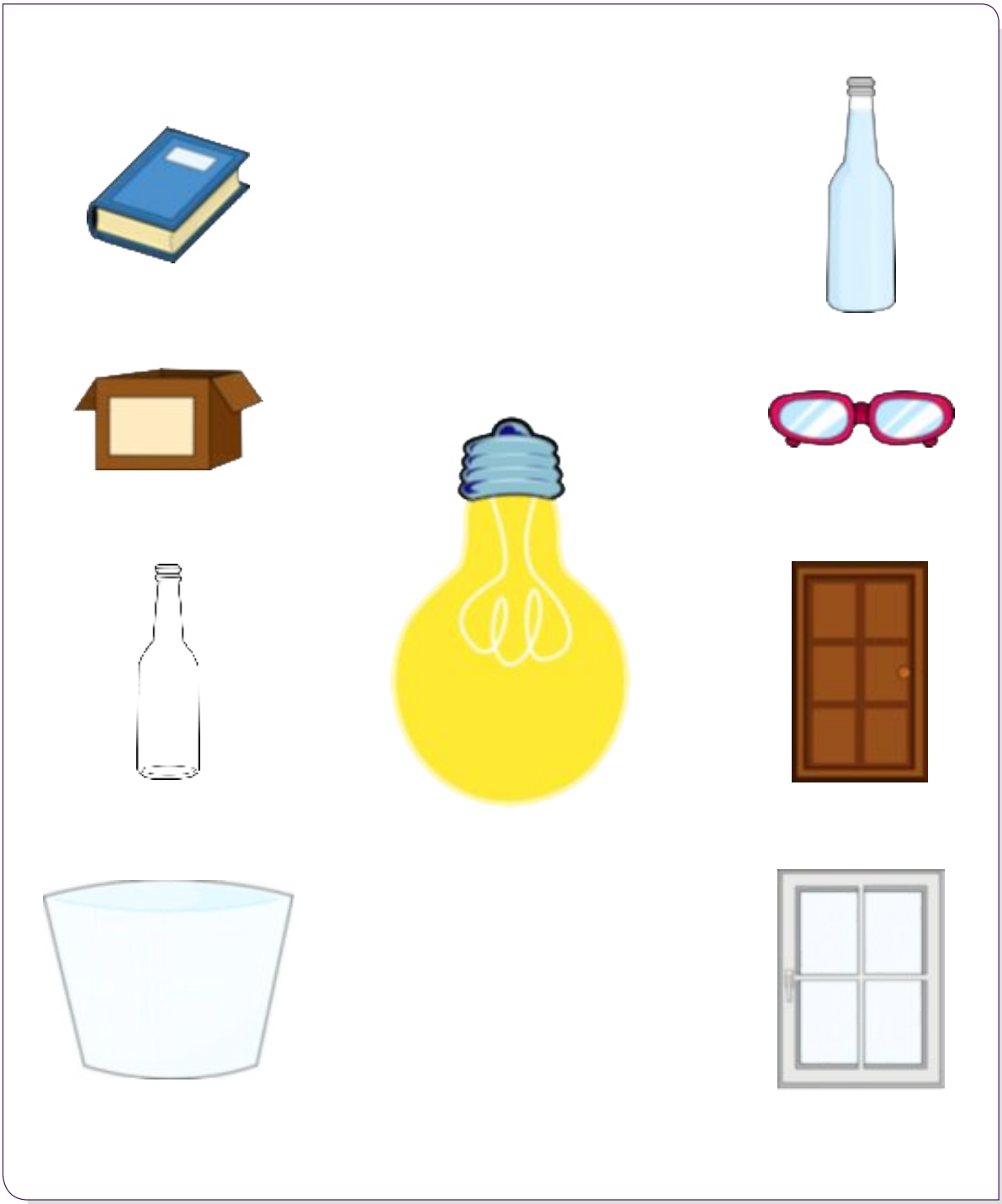



م.م.م/ يميز بين الأشياء المُنْفِذة للضوء وغير المُنْفِذة له.

التاريخ: ...../...../.....

# صِل الكرة بظلها الصحيح

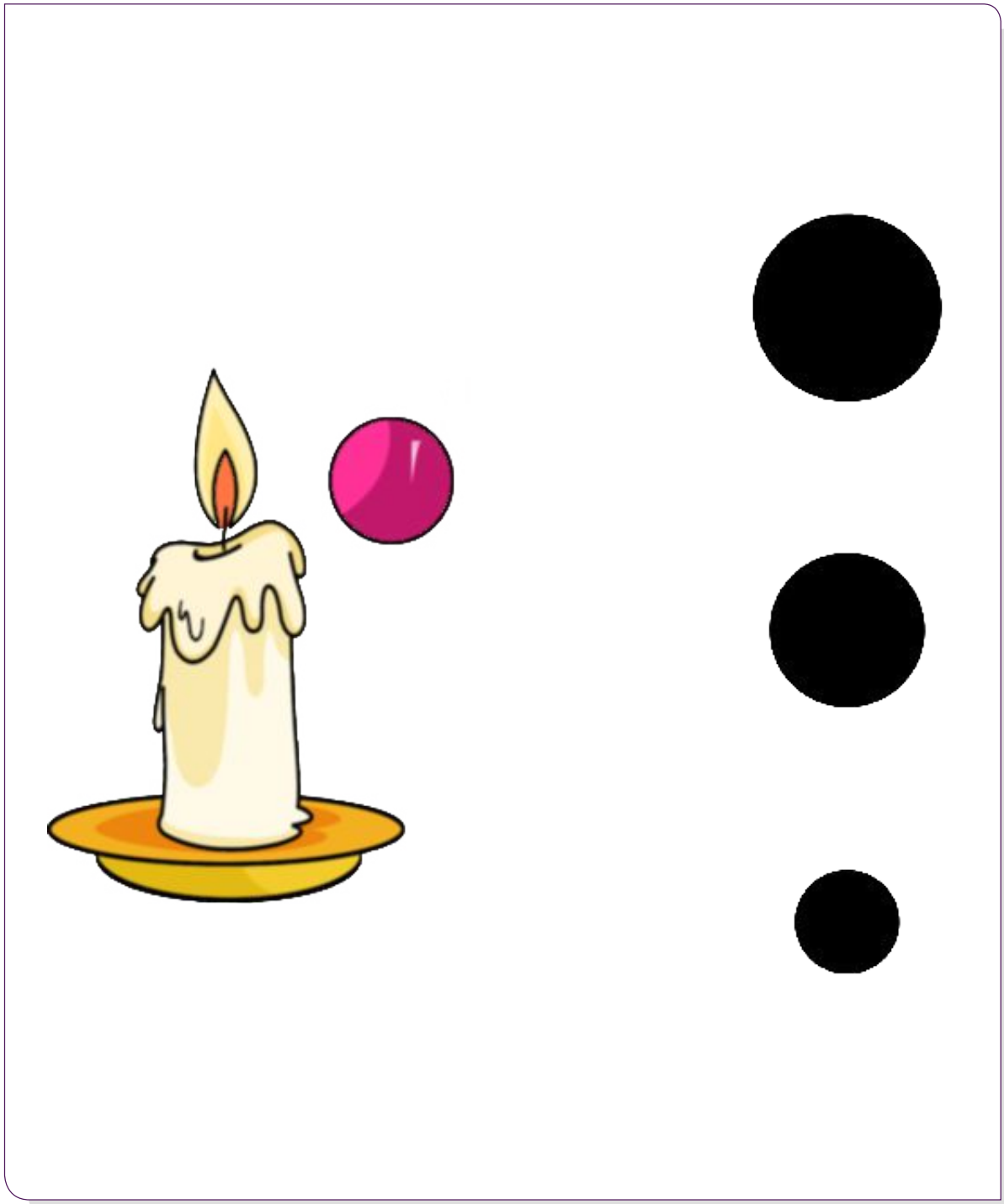

التاريخ: ...../...../.....

# صِل الجسم بظله الصحيح

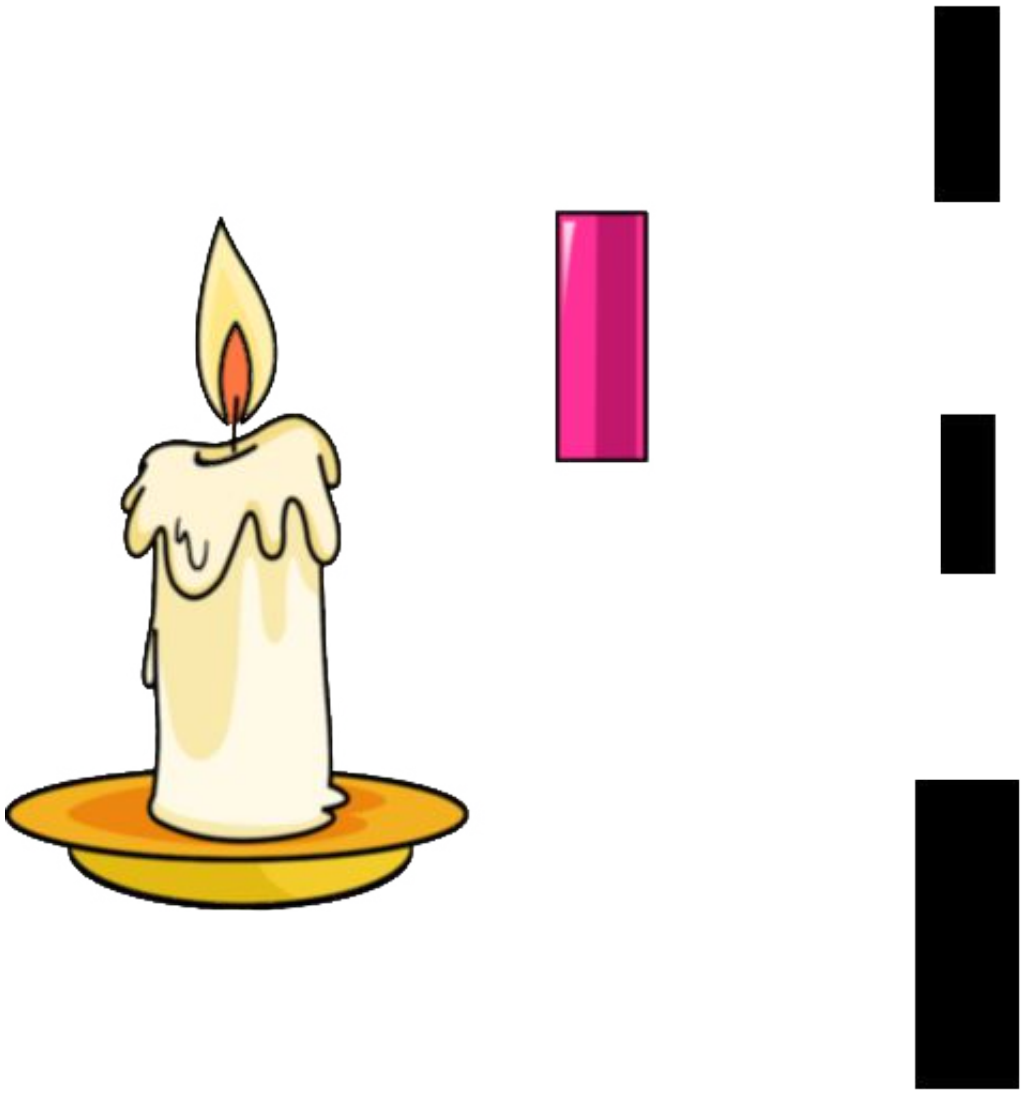

التاريخ: ...../...../.....

## قصّ الصور الموجودة في الأسفل ثم الصقها حسب المجموعة المناسبة

| كائنات حية | أشياء غير حية |
| --- | --- |
| | |

م.م.م/ يصنف الأشياء الى كائنات حية وأشياء غير حية.

| | | | |
| --- | --- | --- | --- |
| 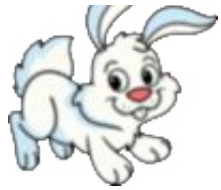 | 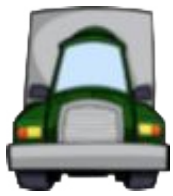 | 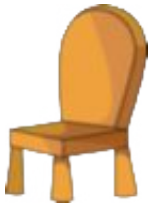 | 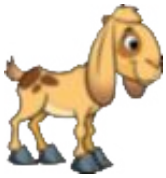 |
| 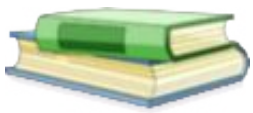 | 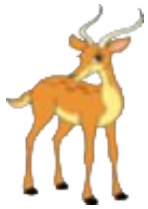 | 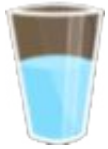 | 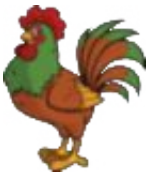 |

التاريخ: ...../...../.....

# رتِّب الصور حسب مراحل النمو

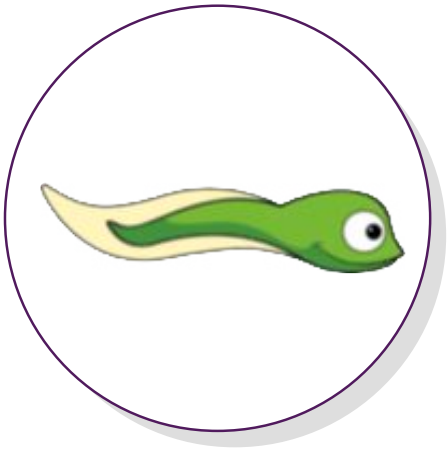

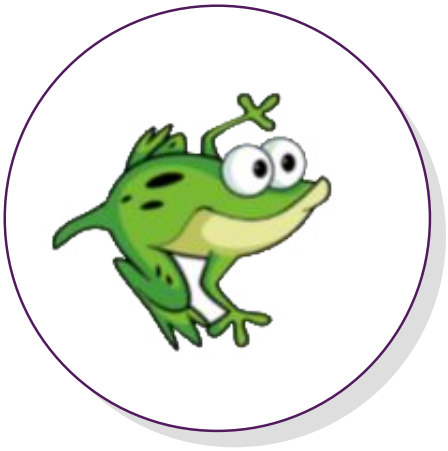

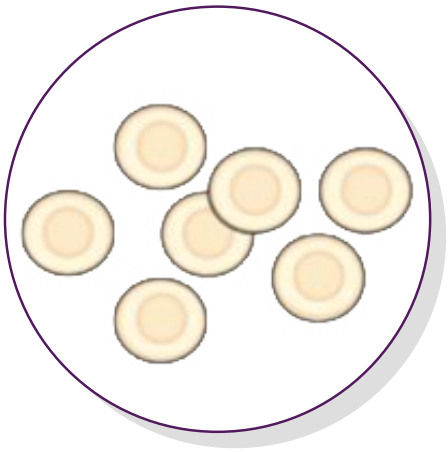

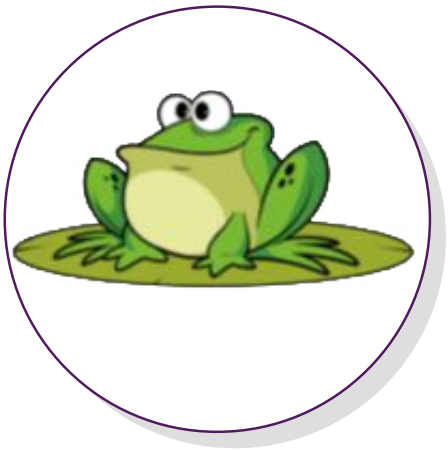



م.م.م/ يتعرف مظاهر التغير في الحياة.

التاريخ: ...../...../.....

# رتِّب الصور حسب مراحل النمو

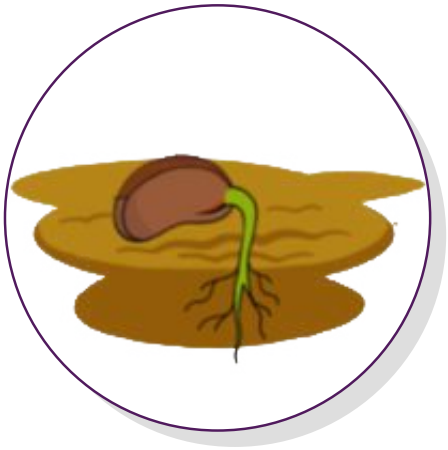

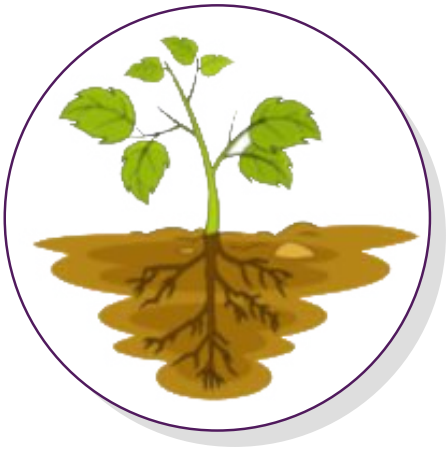

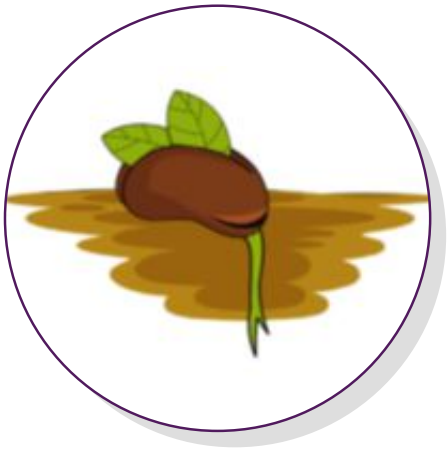

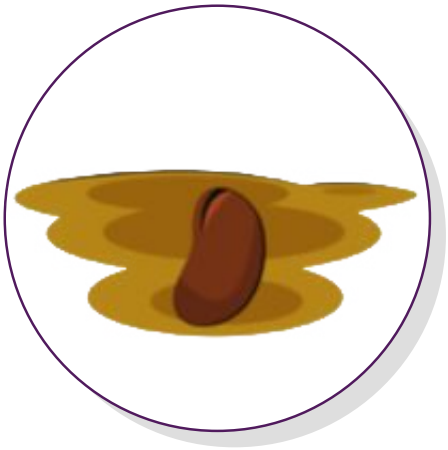



م.م.م/ يتعرف مظاهر التغير في الحياة.

التاريخ: ...../...../.....

# لوِّن الجزء المسئول عن امتصاص الماء

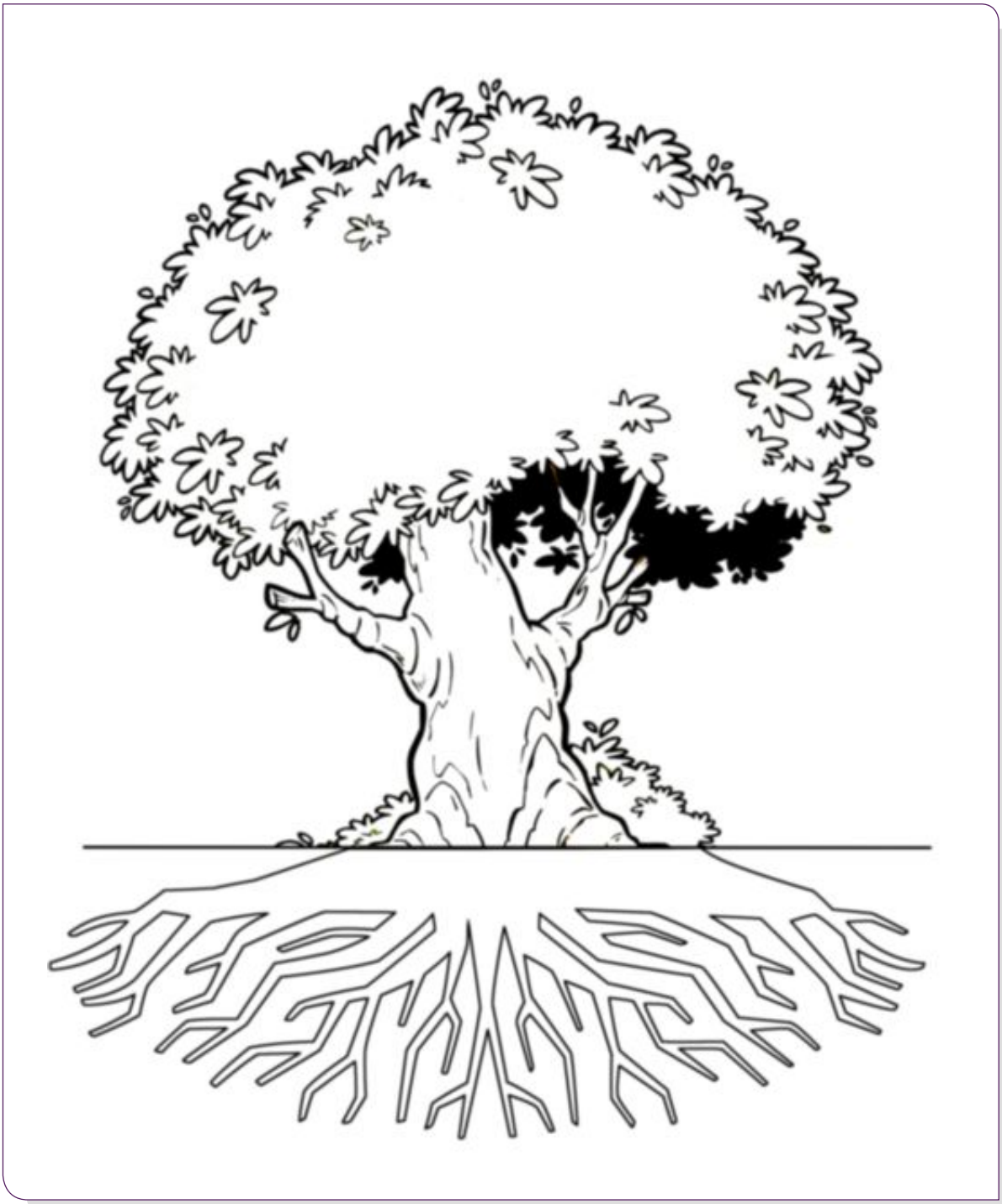



م.م.م/ يتعرف وظائف الأعضاء في الكائنات الحية.

التاريخ: ...../...../.....

## ضع علامة ( ✓ ) أسفل العضو المسئول عن التنفس في الانسان

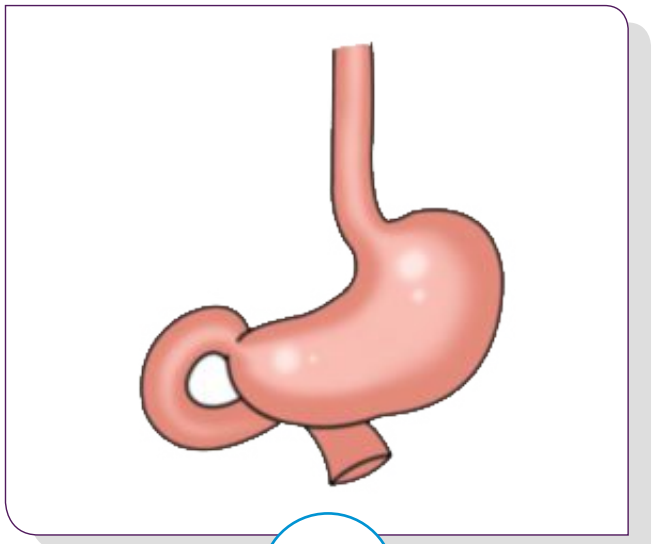

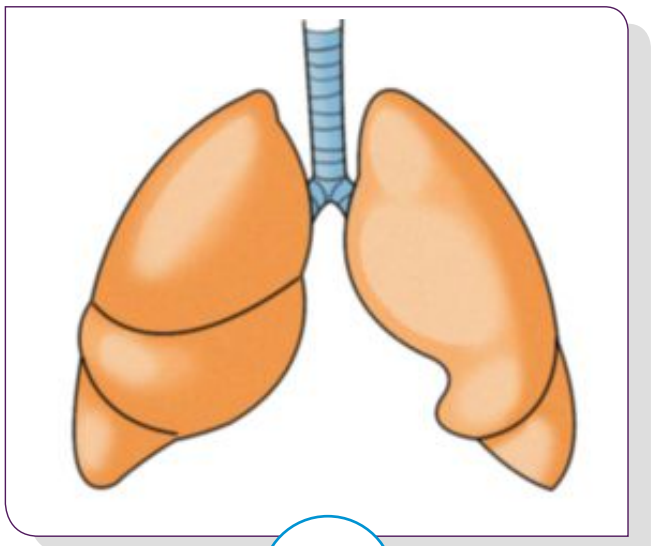

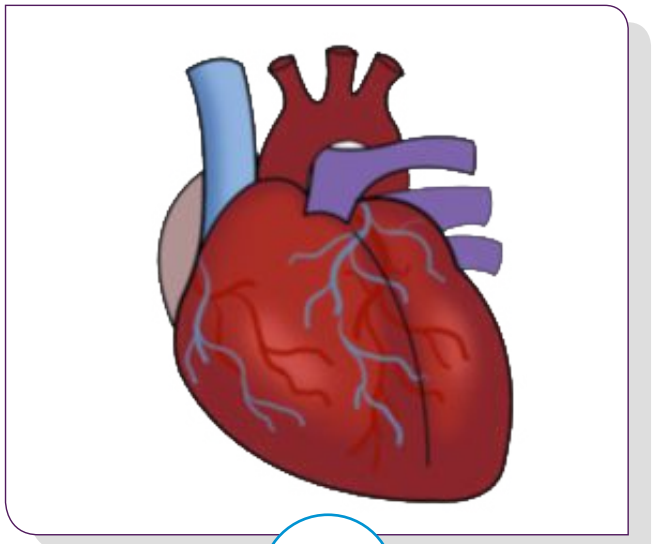

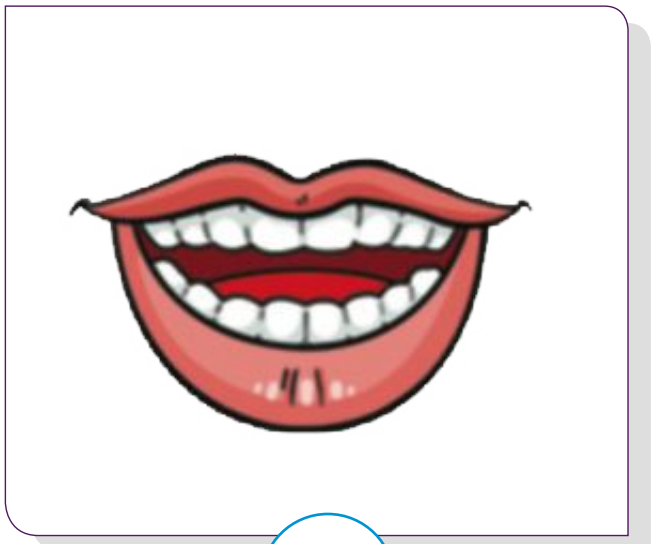



م.م.م/ يتعرف وظائف الأعضاء في الكائنات الحية.

التاريخ: ...../...../.....

## صل الكائن الحي بالغذاء المناسب له

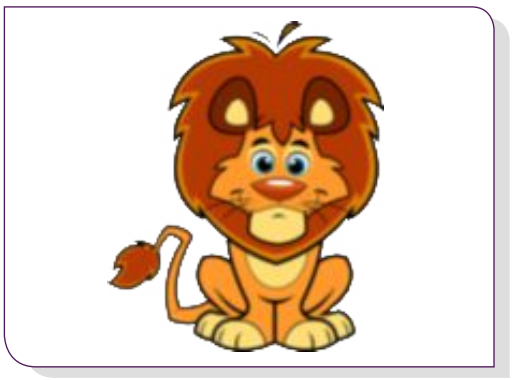

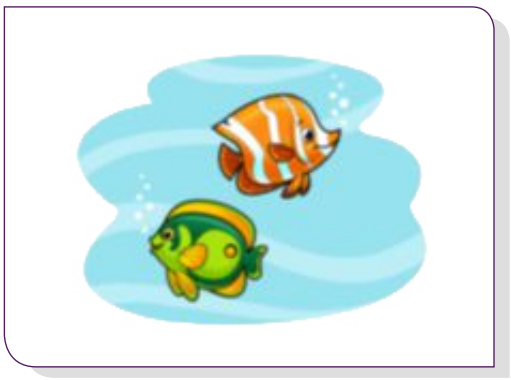

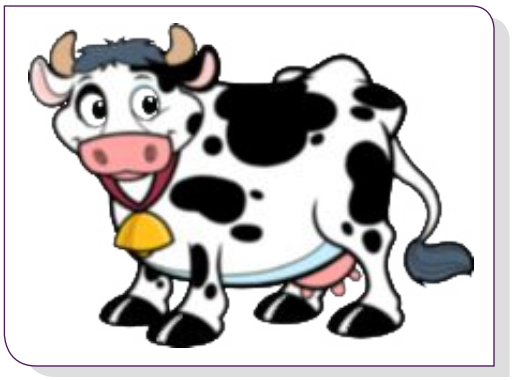

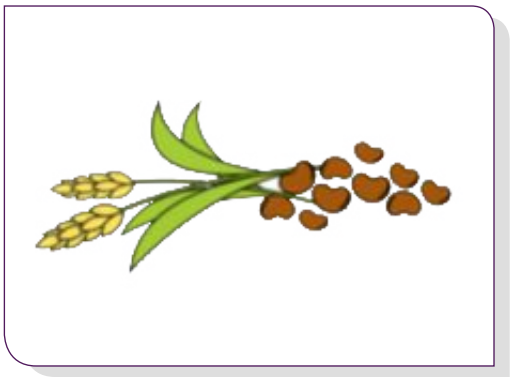

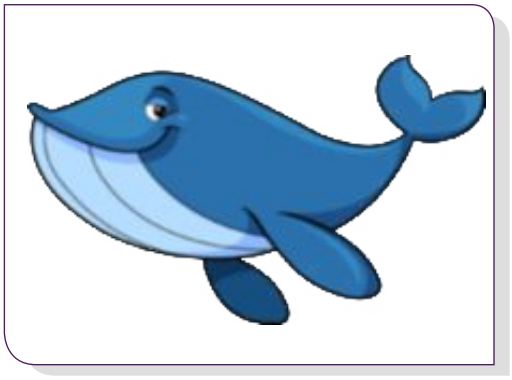

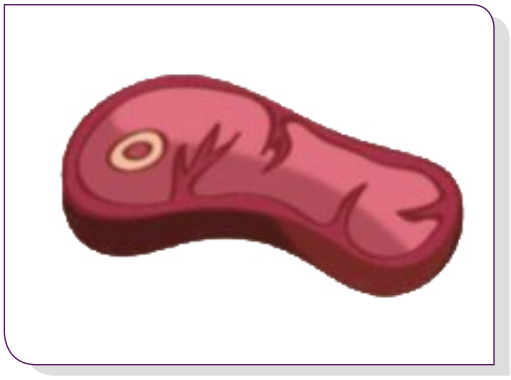

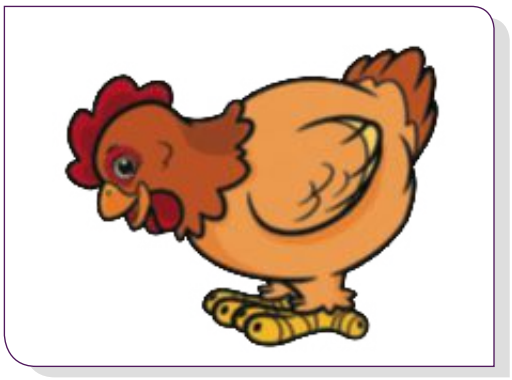

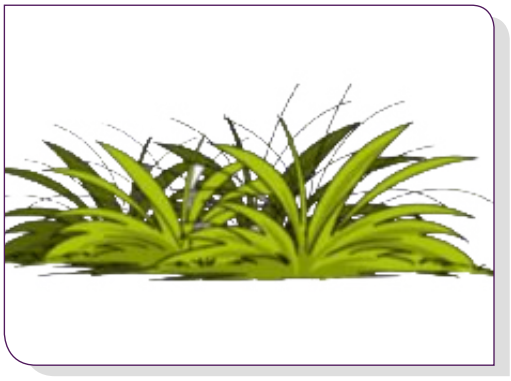



م.م.م/ يربط بين احتياجات الكائن الحي وبيئته.

التاريخ: ...../...../.....

## صل الاعضاء بأماكن وجودها في نموذج جسم الانسان التالي

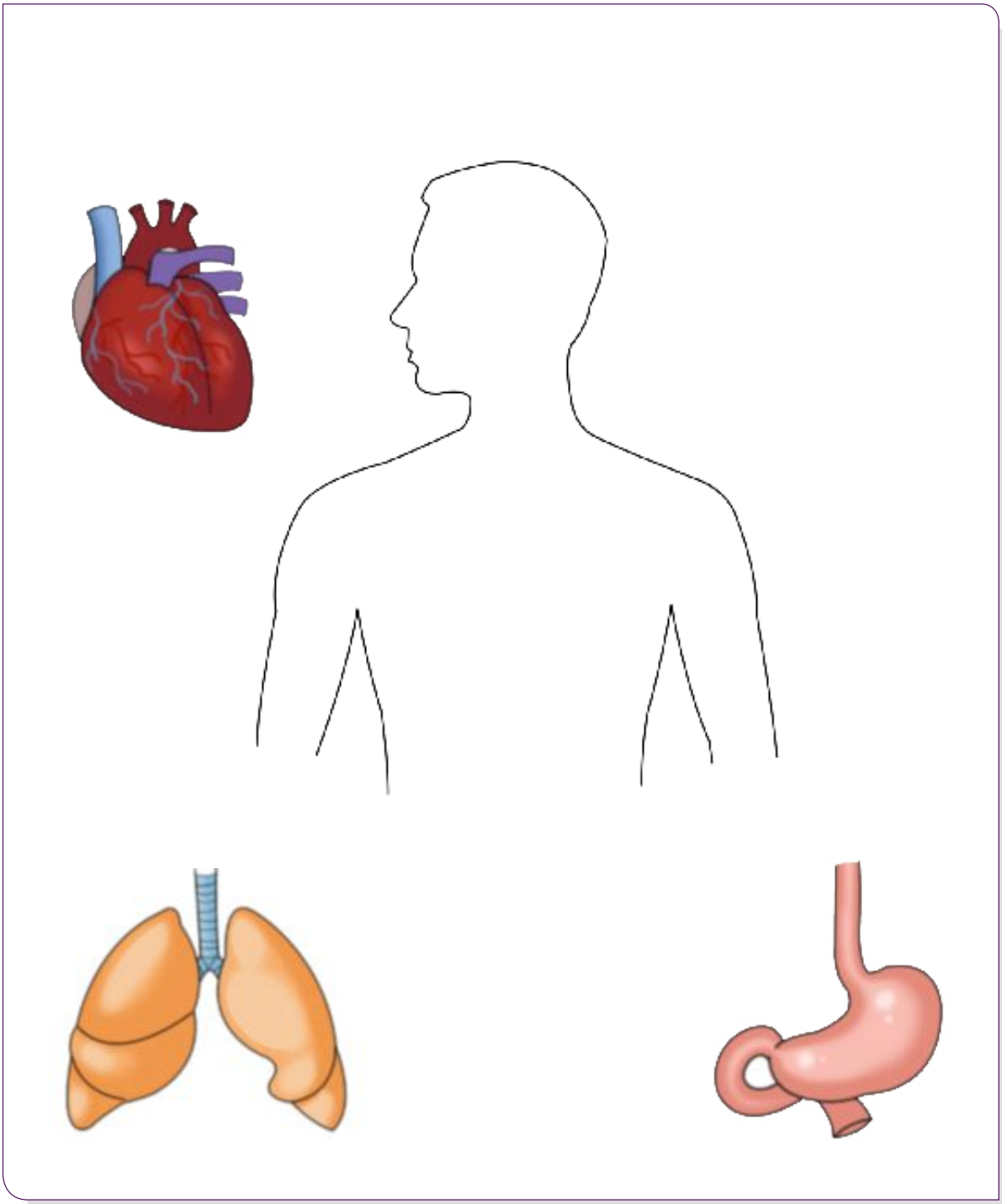



م.م.م/ يتعرف النماذج المعبرة عن الكائنات الحية.

التاريخ: ...../...../.....

## اكتب رقم الصورة التي تعبر عن البيئة في الجدول

| بيئة زراعية | بيئة ساحلية | بيئة صحراوية |
|---|---|---|
| 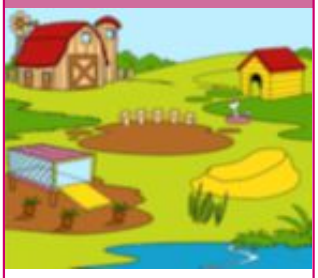 | 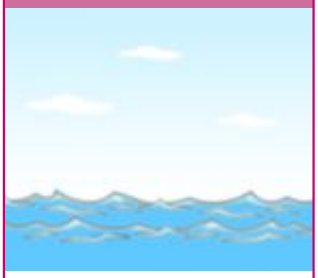 | 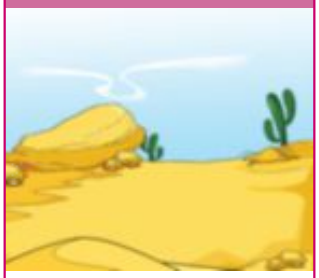 |
| | | |

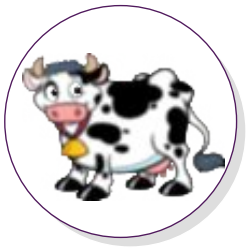

١

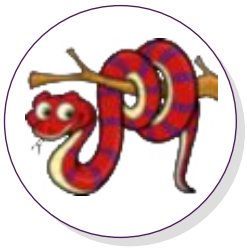

٢

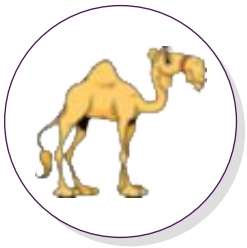

٣

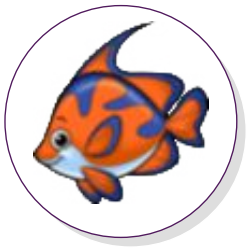

٤

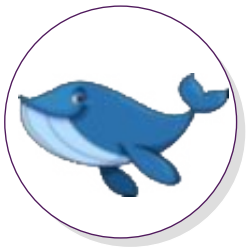

٥

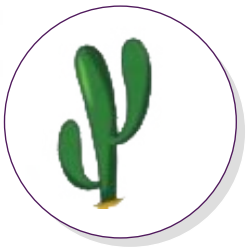

٦

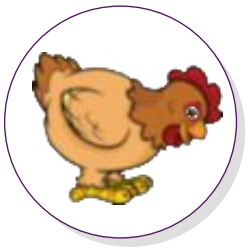

٧

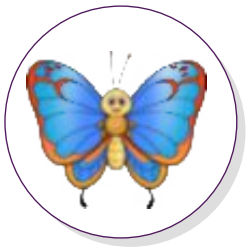

٨

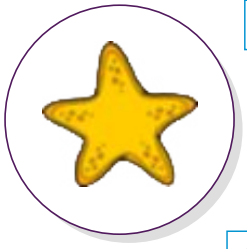

٩



م.م.م/ يقدم أمثلة لنباتات وحيوانات تعكس البيئات المختلفة.

التاريخ: ...../...../.....

# صِل الكائن ببيئته التي يعيش فيها

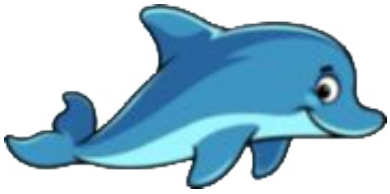

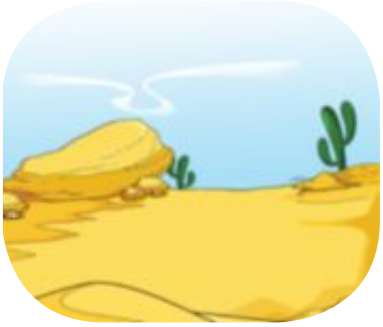

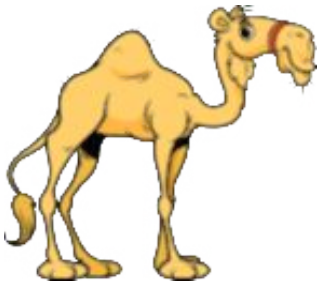

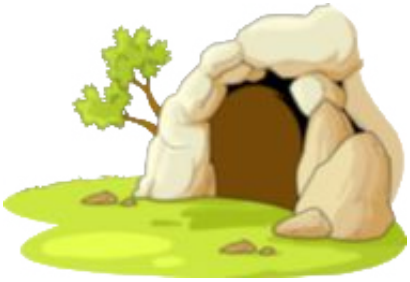

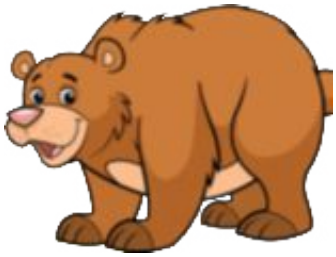

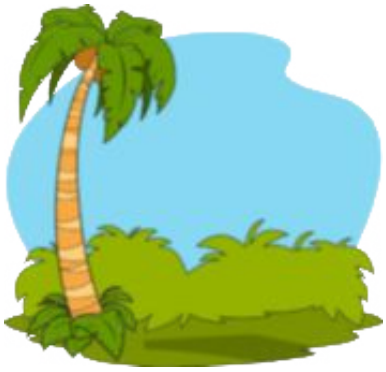

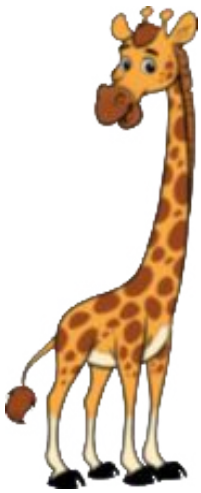

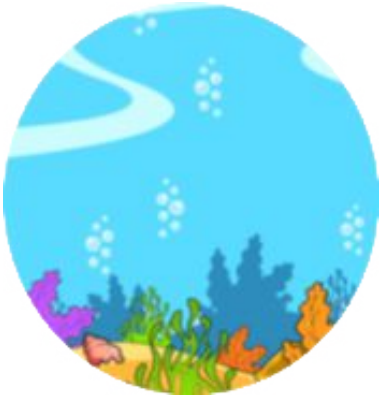



م.م.م/ يقدم أمثلة لنباتات وحيوانات تعكس البيئات المختلفة.

التاريخ: ...../...../.....

## ضع دائرة حول الكائنات التي تعيش في الصحراء

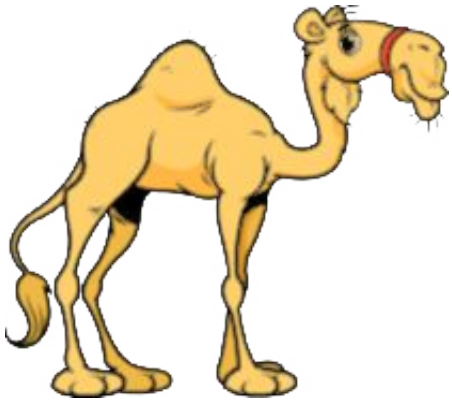

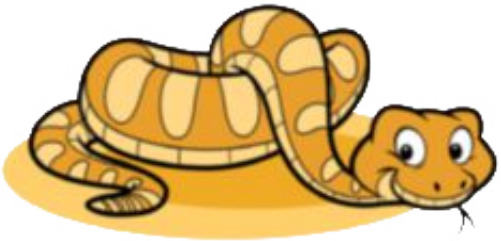

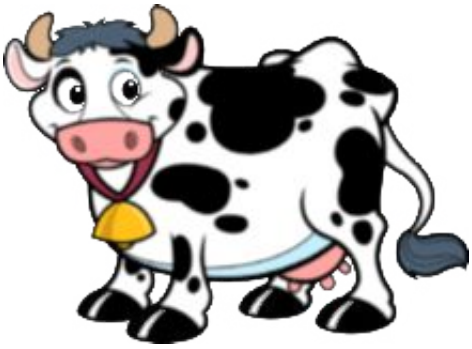

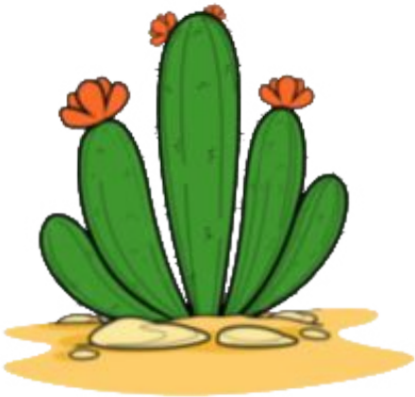

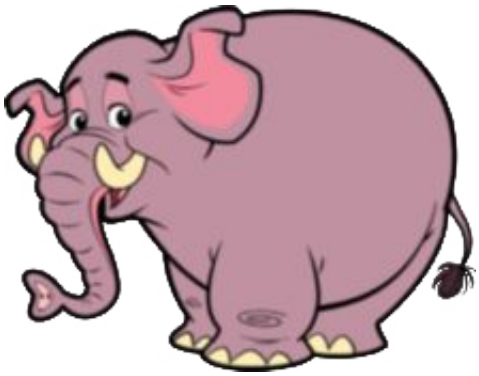

التاريخ: ...../...../.....

## ضع دائرة حول الكائنات التي تعيش في الماء

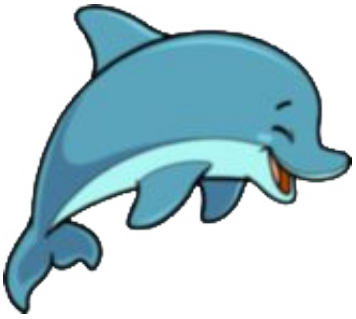

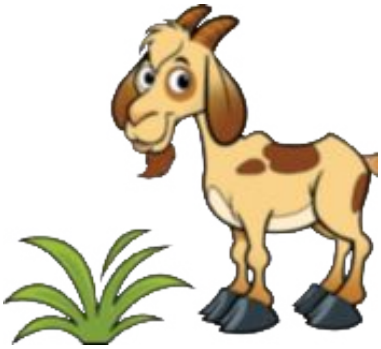

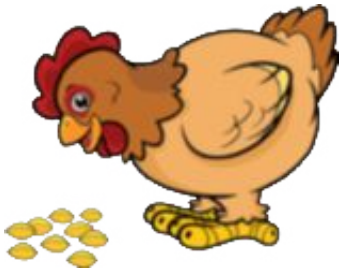

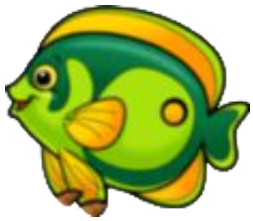

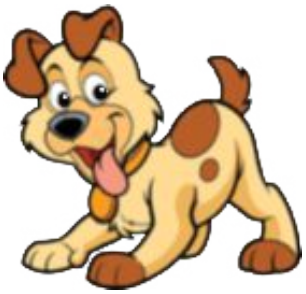

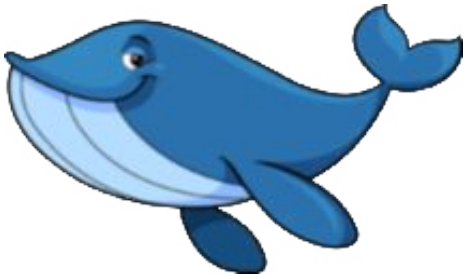

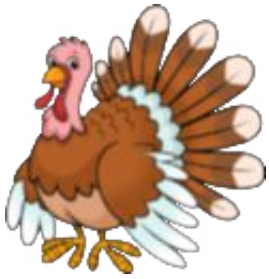



م.م.م/ يلاحظ تكيُّف الكائنات الحية مع البيئة.

التاريخ: ...../...../.....

## أمامك كائنات حية متنوعة، لوِّن ما تحتاجه لتستطيع التكيف مع بيئتها

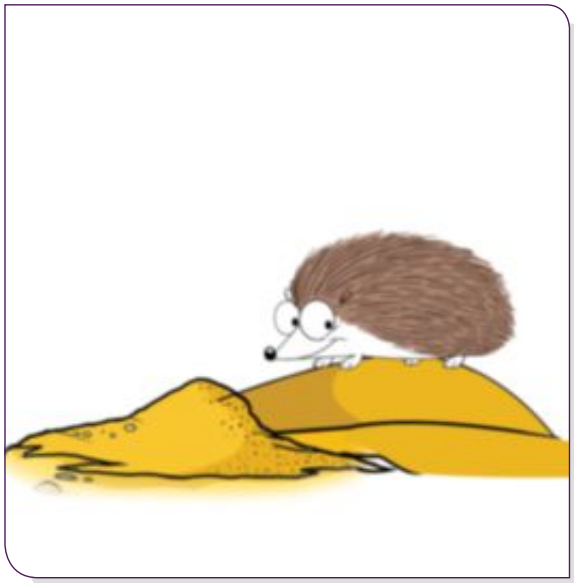

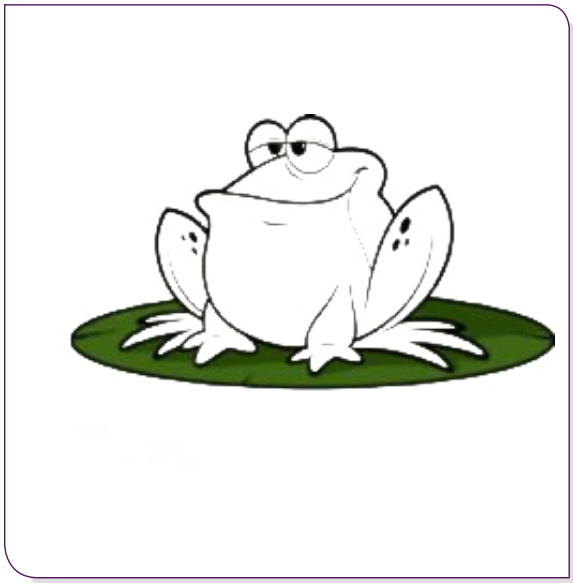

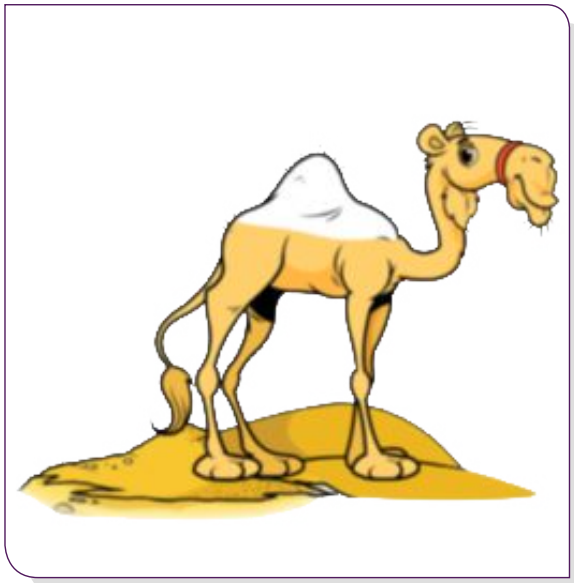

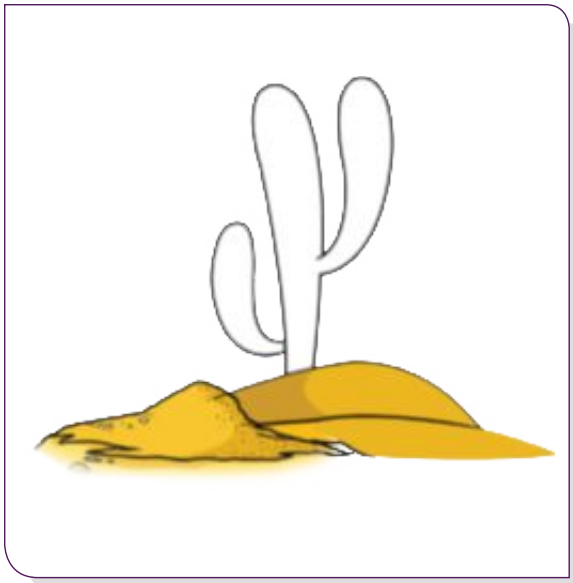



م.م.م/ يلاحظ تكيُّف الكائنات الحية مع البيئة.

التاريخ: ...../...../.....

## لوِّن المربع الموجود أسفل الكائن الذي ينتمى إلى البيئة الموضحة في الصورة المقابلة

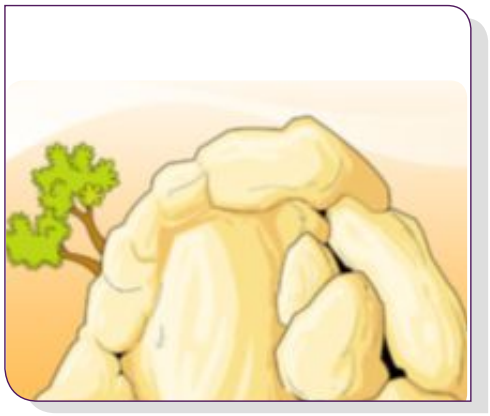

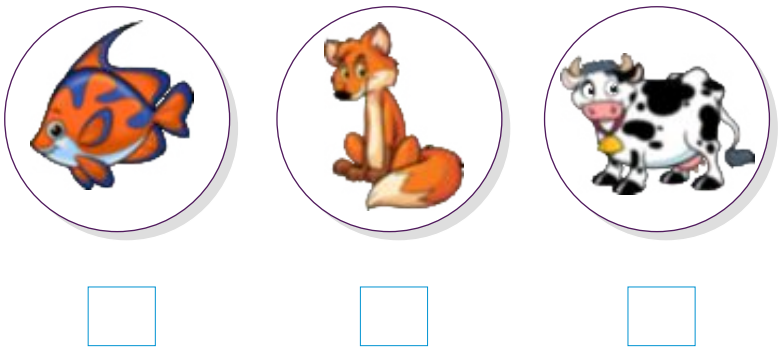

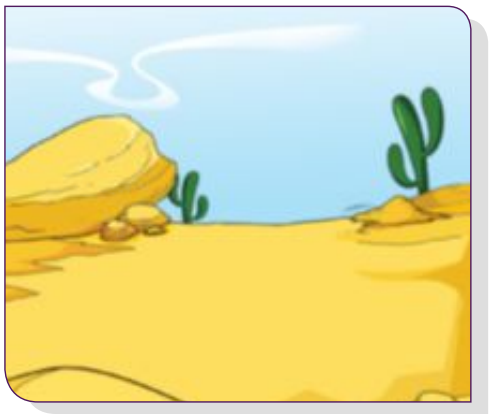

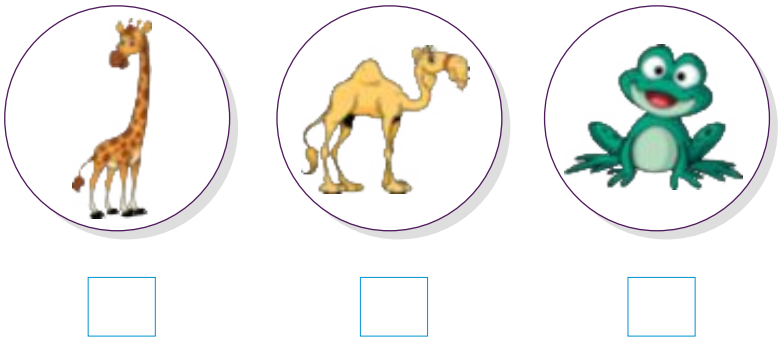

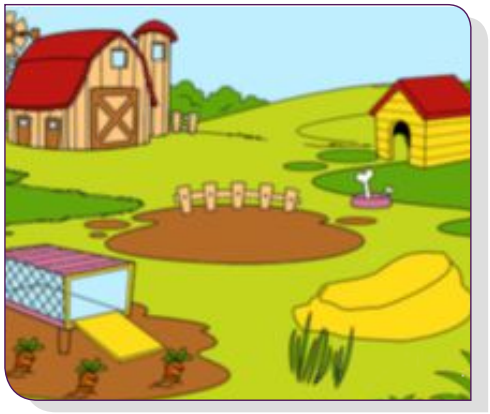

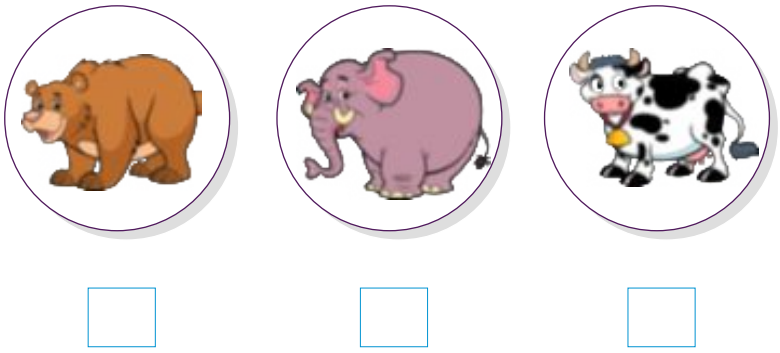



م.م.م/ يعرف أنواع البيئات وخصائصها (الزراعية - الصحراوية - الجبلية -الساحلية).

التاريخ: ...../...../.....

## لوِّن البيئة الصحراوية باللون الأصفر، والزراعية باللون الأخضر، والجبلية باللون البني

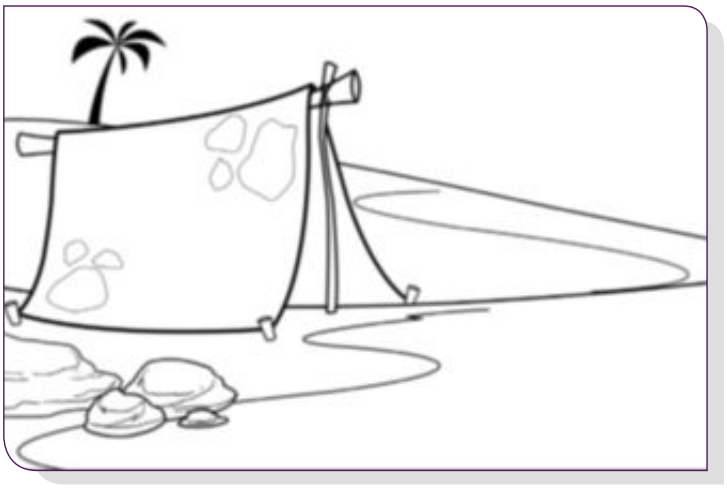

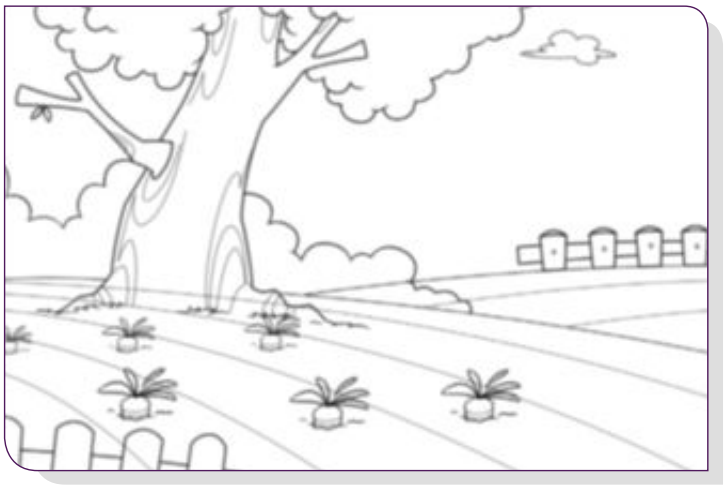

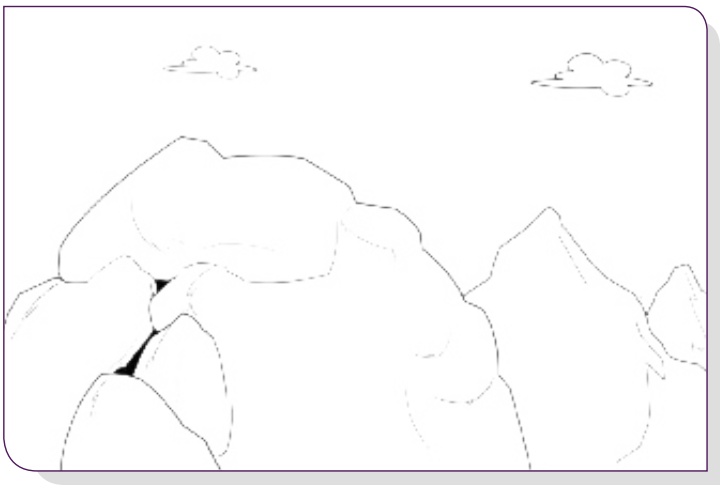



م.م.م/ يعرف أنواع البيئات وخصائصها (الزراعية - الصحراوية - الجبلية -الساحلية).

التاريخ: ...../...../.....

## لوِّن الجزيرة باللون الأخضر، والبُحَيْرة باللون الأزرق

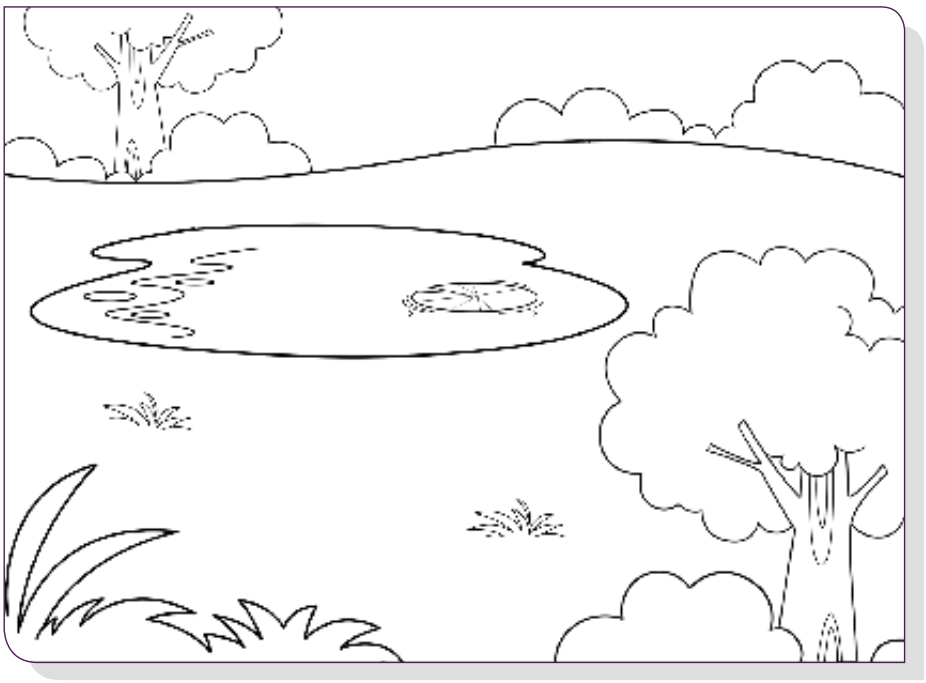

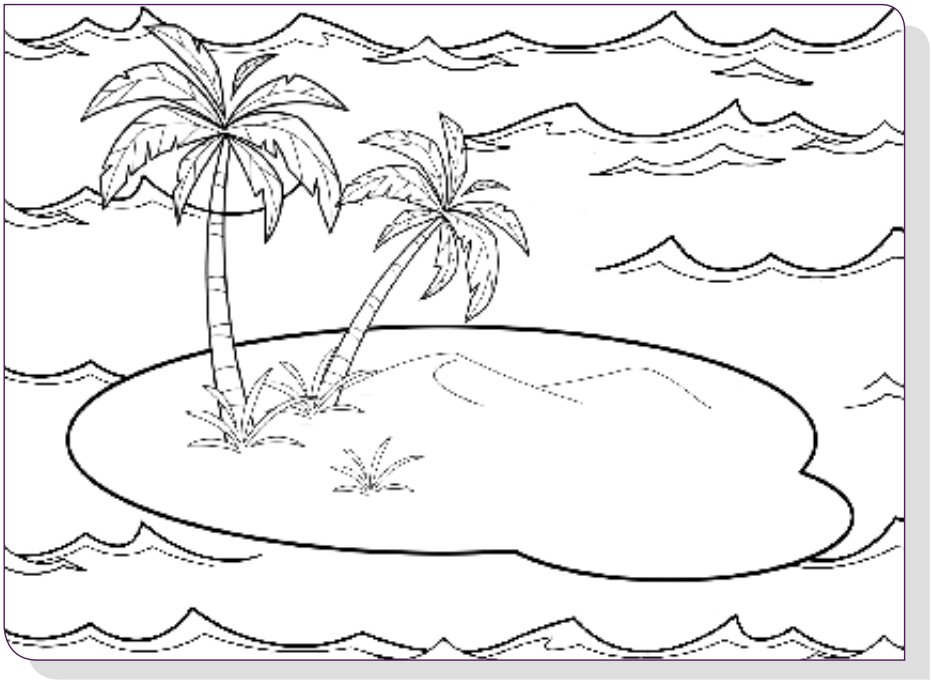

التاريخ: ...../...../.....

## لون الدائرة اسفل كل صورة تعبر عن ملوثات البيئة

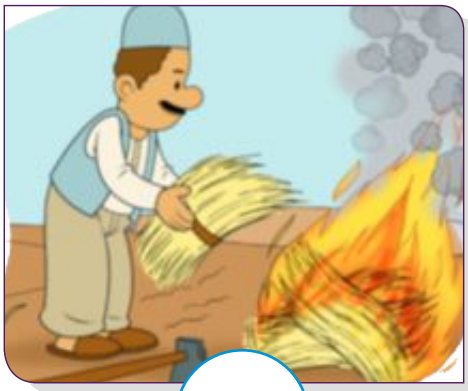

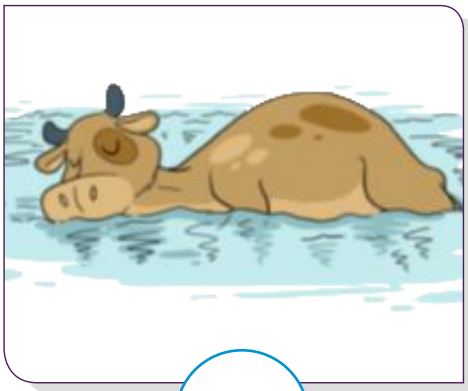

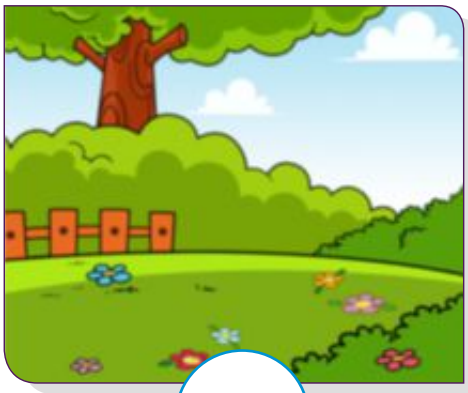

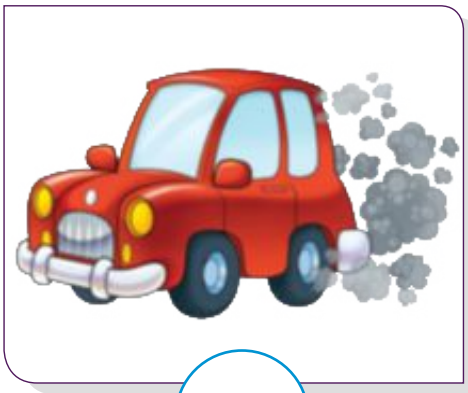

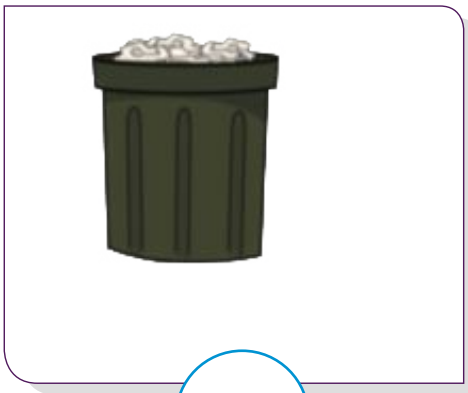

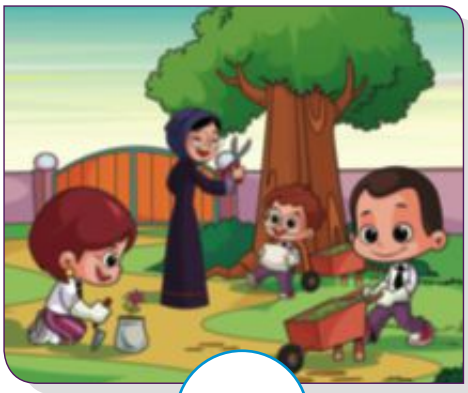



م.م.م/ يتعرف العوامل الملوثة للبيئة.

التاريخ: ...../...../.....

# ضع علامة (✓) على السلوك الصحيح

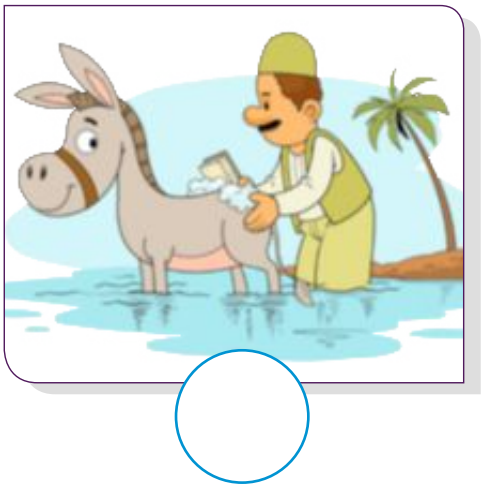

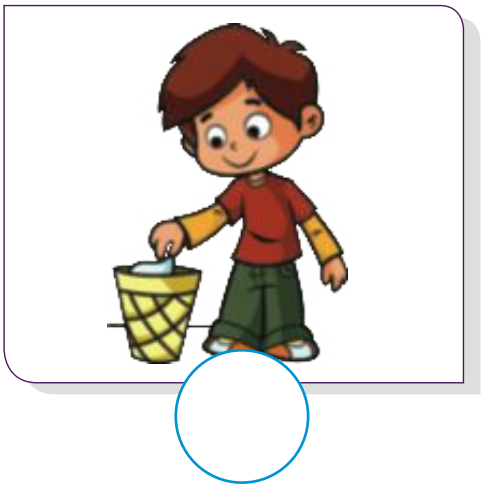

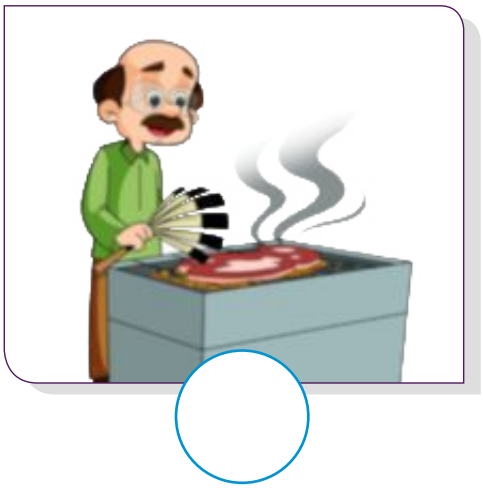

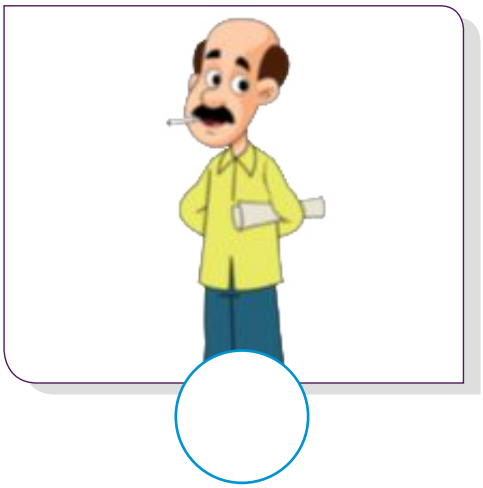

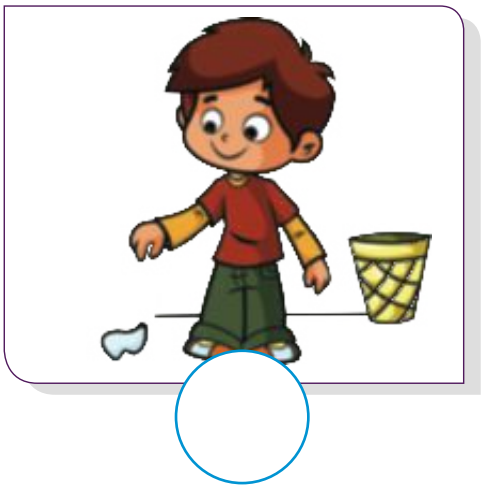

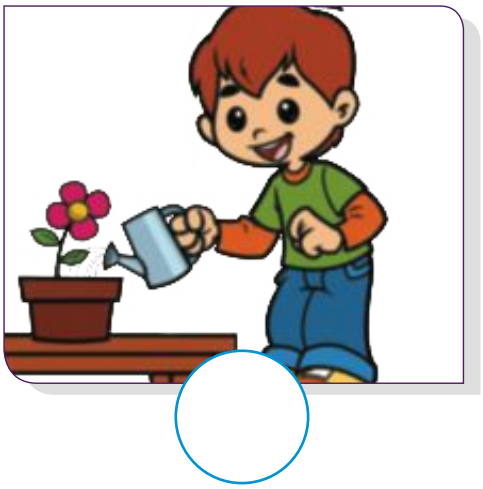



م.م.م/ يبدي رأيه في سلوكيات مرتبطة بالبيئة.

التاريخ: ...../...../.....

## ضع علامة ( ✓ ) على الجهاز الذي يتكون من فأرة، لوحة مفاتيح، شاشة، وحدة تشغيل

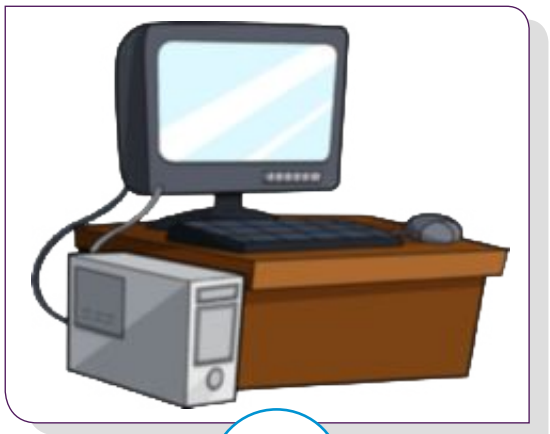

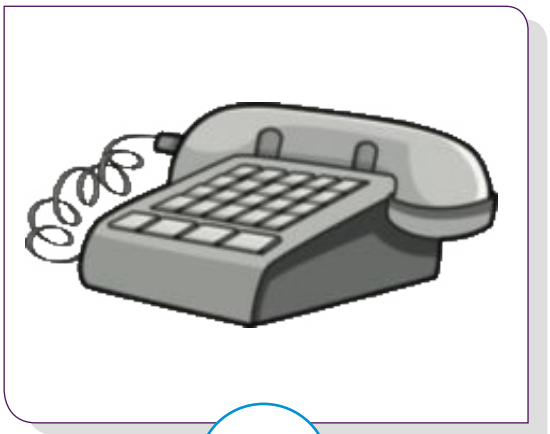

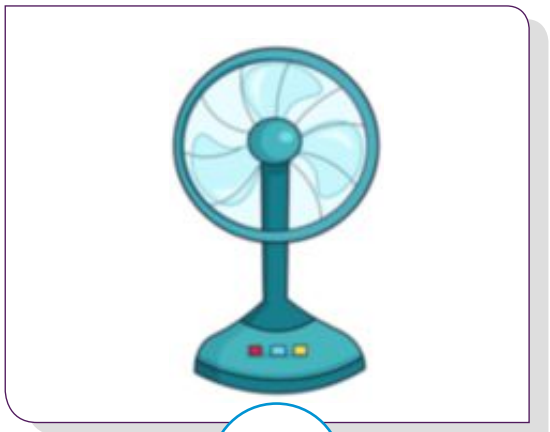

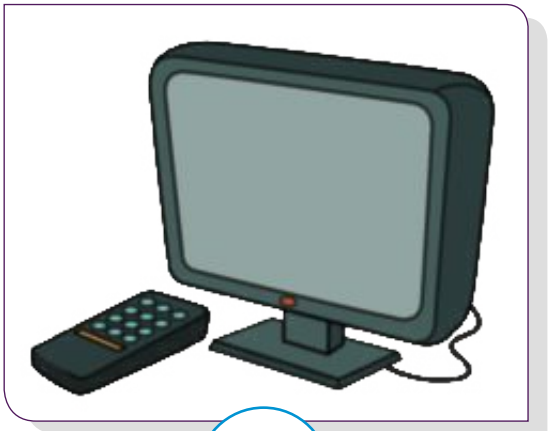



م.م.م/ يتعرف نموذج لآلة أو جهاز، ويصفه.

التاريخ: ...../...../.....

## رتِّب الآلات من الأبطأ إلى الأسرع، ثم لوِّن أسرع آلة

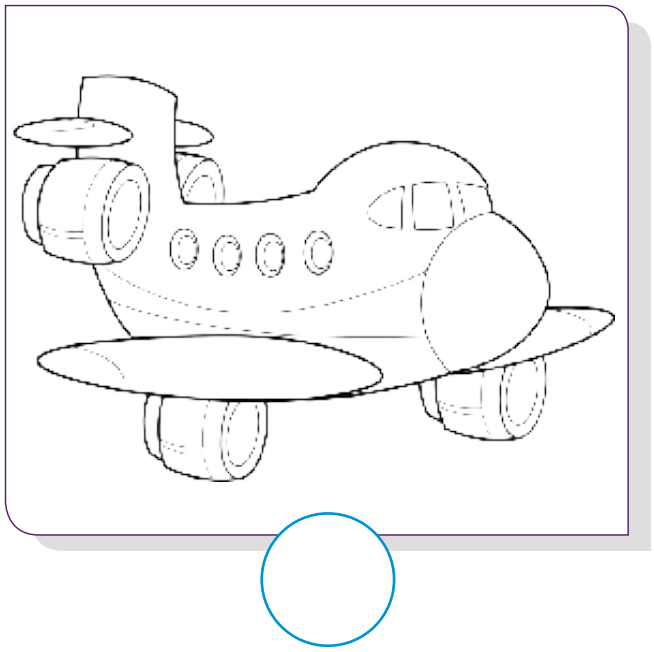

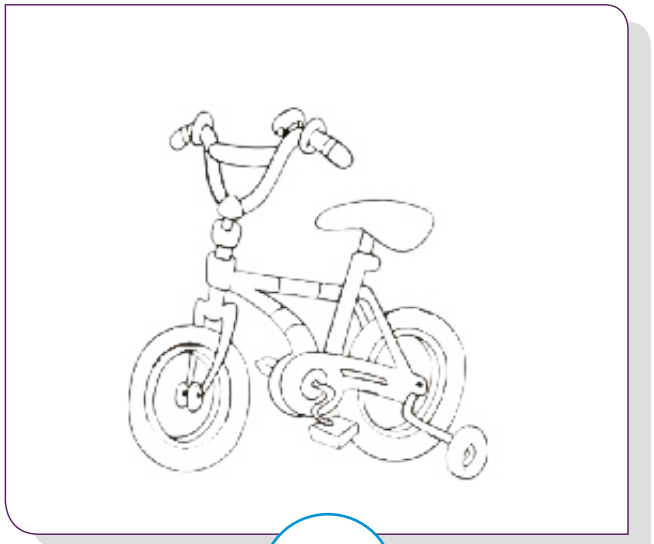

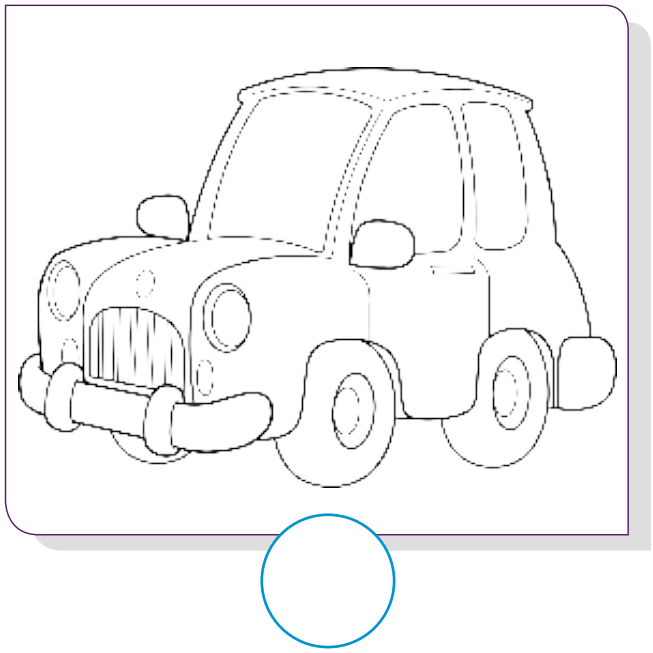

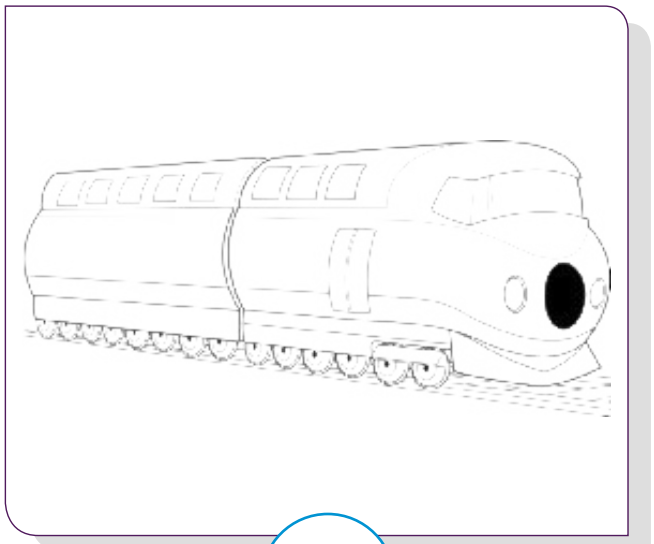



م.م.م/ يتعرف نموذج لآلة أو جهاز، ويصفه.

التاريخ: ...../...../.....

## رتِّب المراحل التالية والتي تعبر عن كيفية تشغيل الكمبيوتر

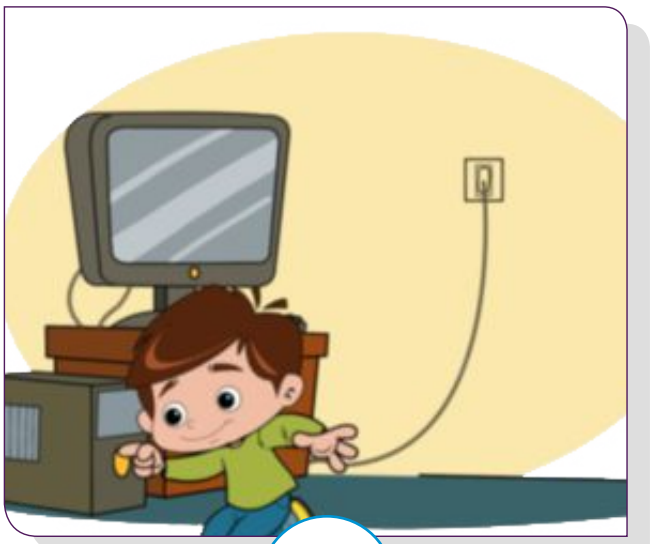

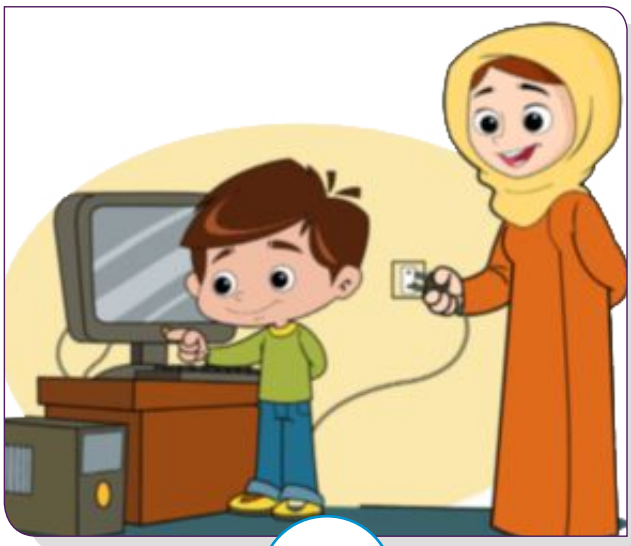

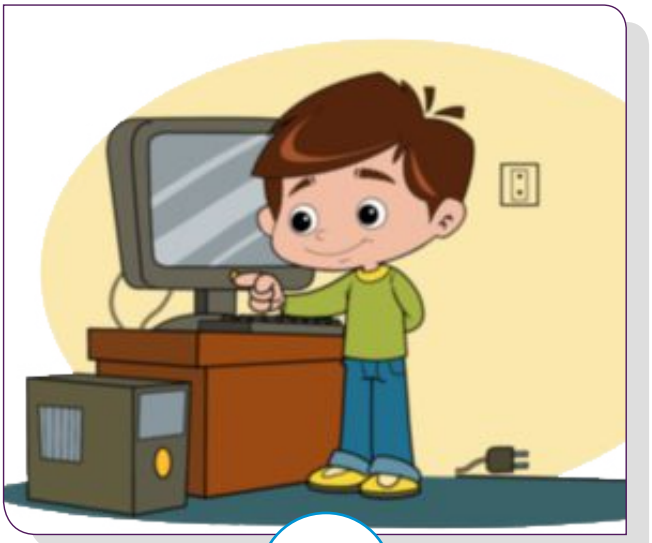



م.م.م/ يتعرف كيفية تشغيل الآلة.

التاريخ: ...../...../.....

## ضع دائرة حول الآلات التي تعمل بالتروس

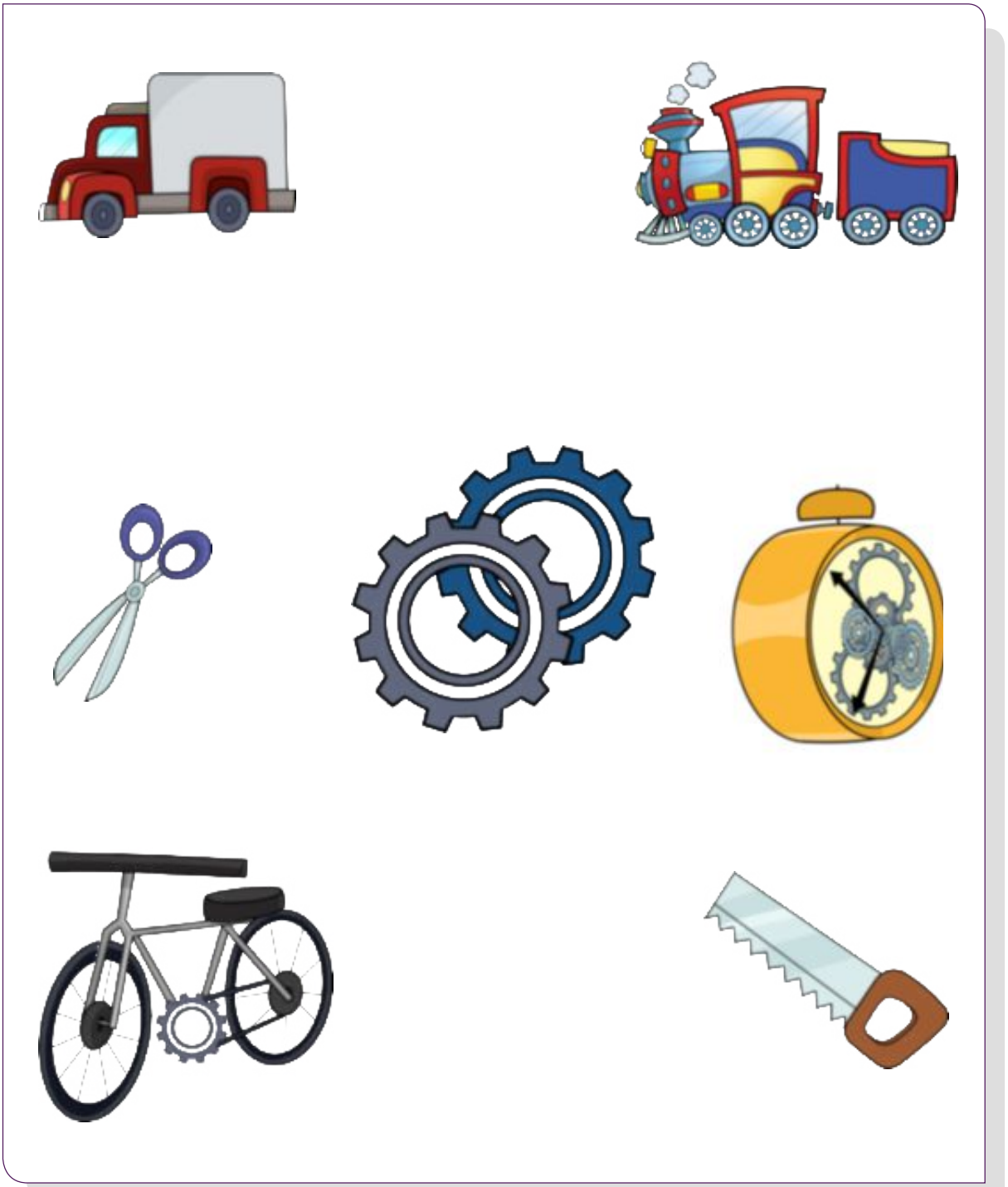



م.م.م/ يجرِّب نقل الحركة باستخدام البَكَرات والتروس.

التاريخ: ...../...../.....

## ارسم الجزء الناقص من الآلات الموضحة في الصورة

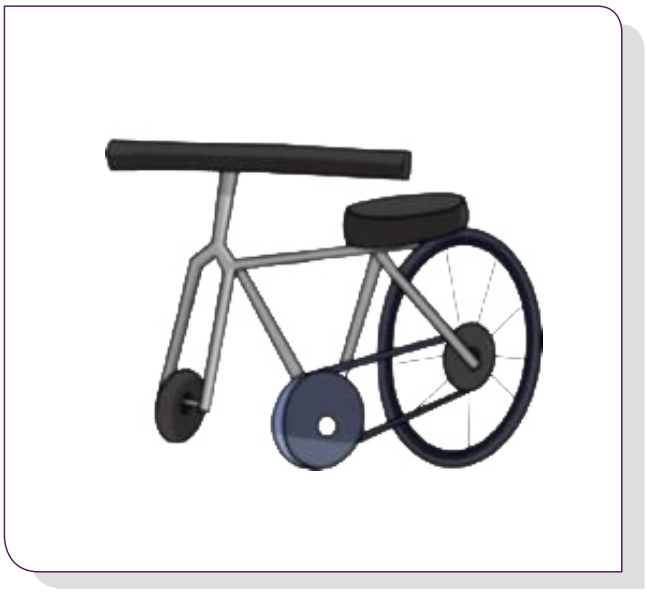

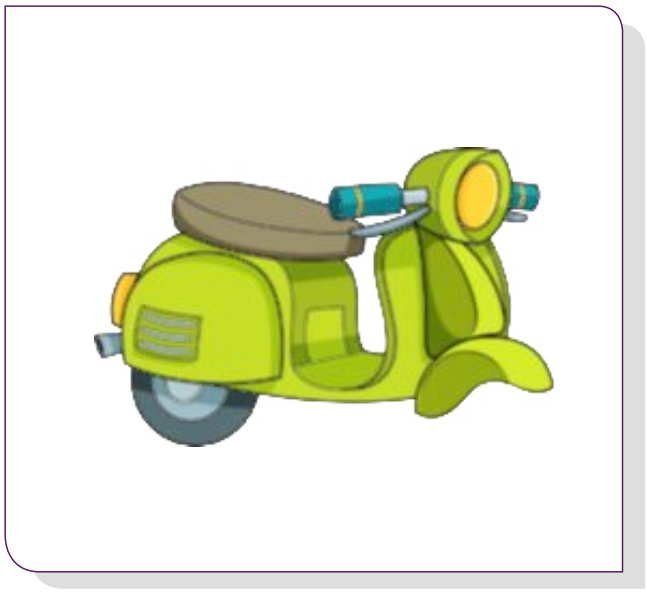

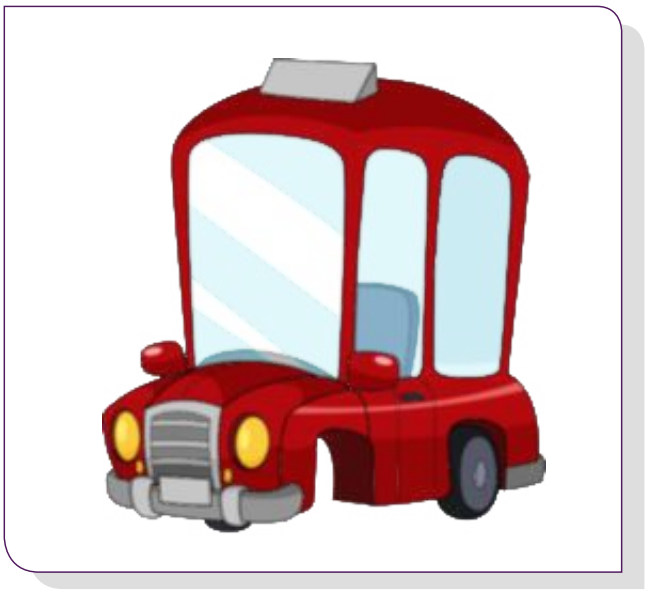



م.م.م/ يجرِّب نقل الحركة باستخدام البَكَرات والتروس.

التاريخ: ...../...../.....

## ضع علامة ( ✓ ) إلى جوار السلوك الصحيح

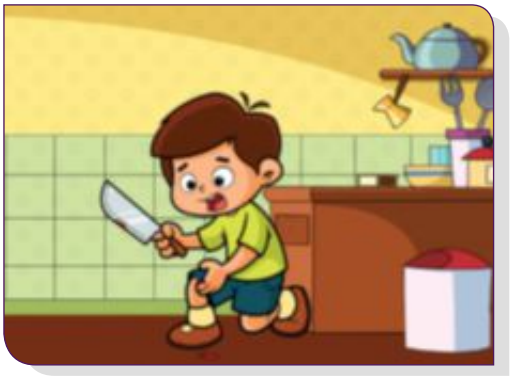

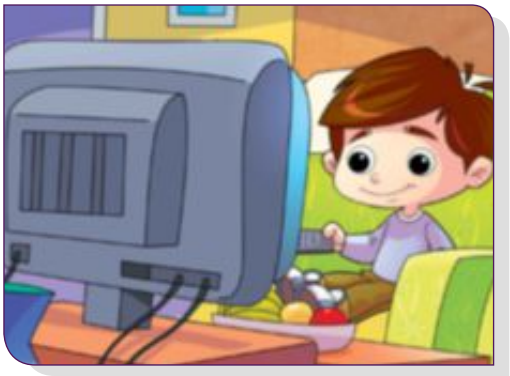

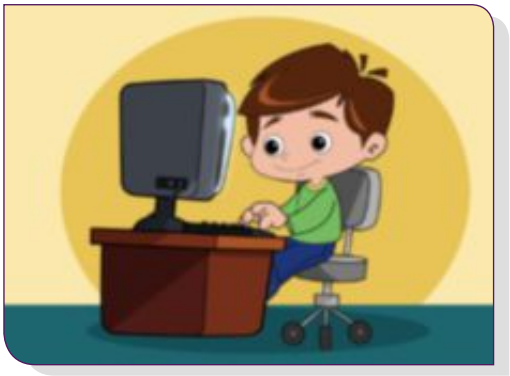

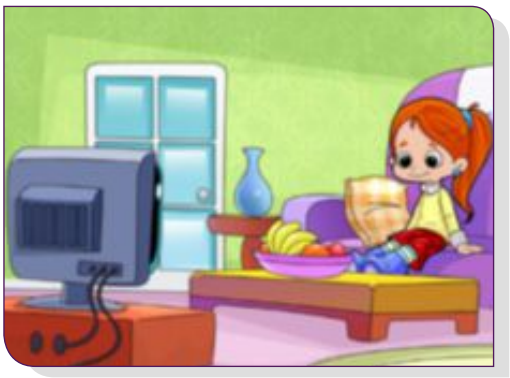

التاريخ: ...../...../.....

## ضع دائرة حول النموذج الذي يعبر عن جهاز الكمبيوتر

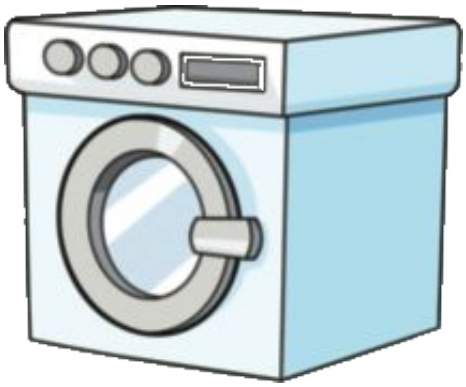

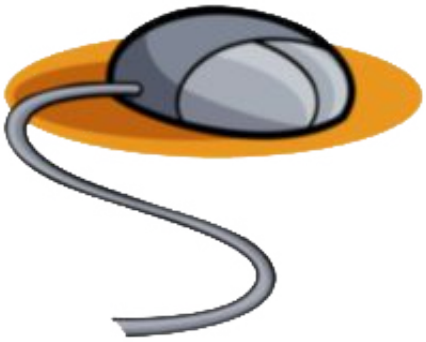

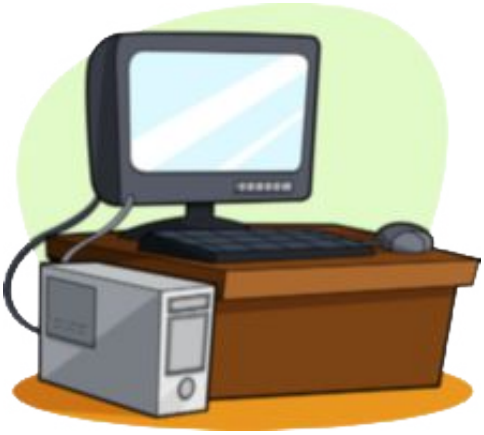

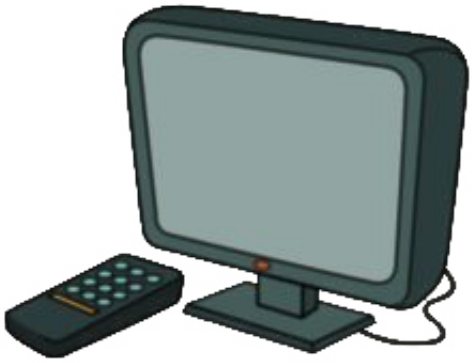



م.م.م/ يتعرف نموذج الآلة او جهاز مثل الكومبيوتر